Nombre y apellidos: .....

Curso: ..... **Fecha:** .....

Estructuración espacial

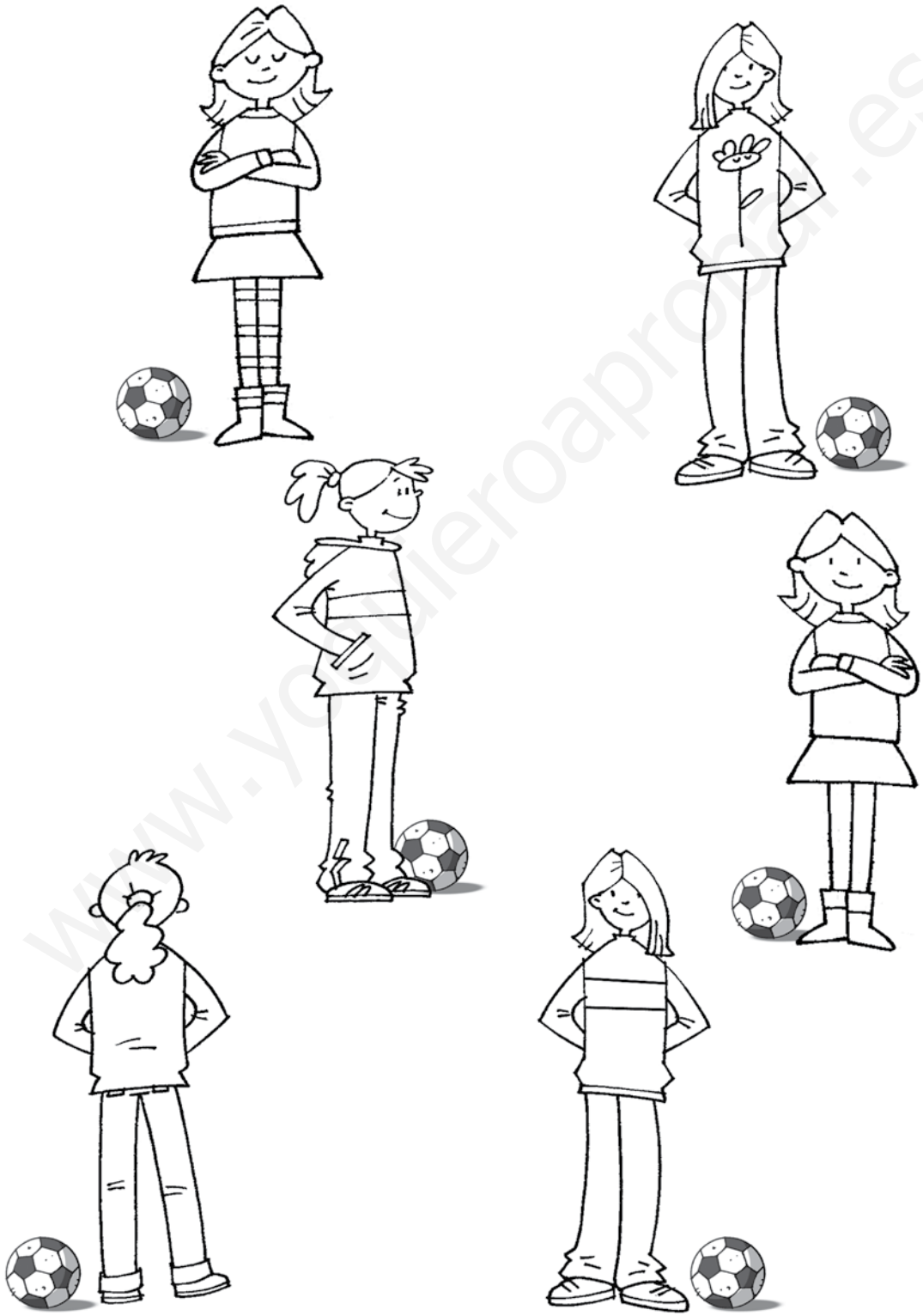

Colorea las niñas que tienen el balón a su derecha.

www.yoquieroaprobar.es

© GRUPO ANAYA, S.A., Matemáticas 3.º Educación Primaria. Material fotocopiable autorizado.

Nombre y apellidos: .....

Curso: ..... **Fecha:** .....

Observación - Atención

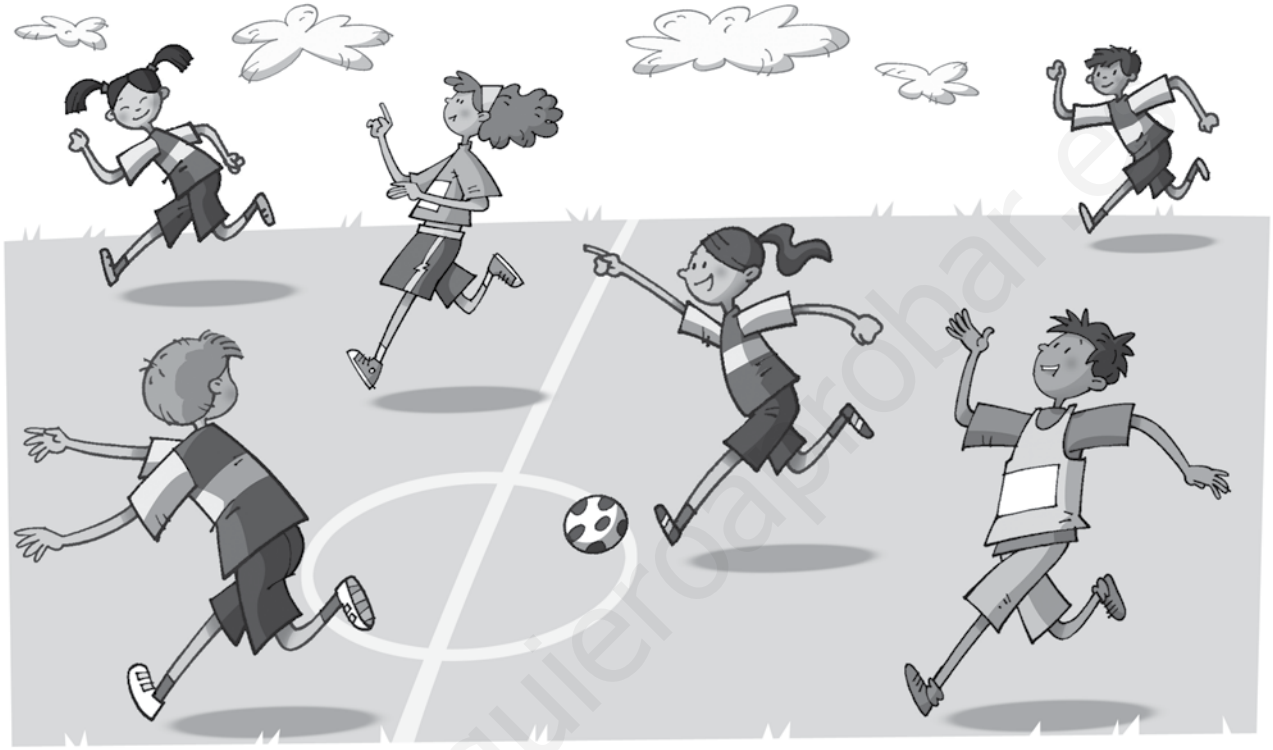

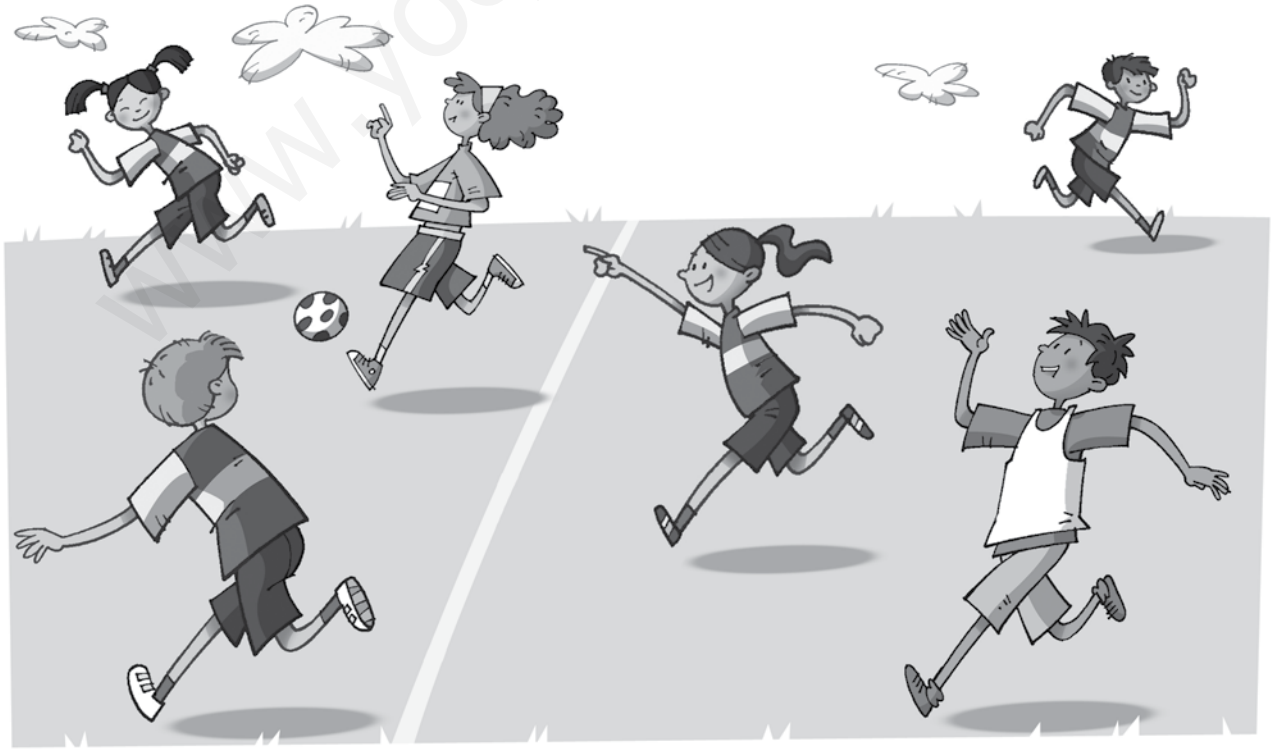

Marca las siete diferencias que hay entre estos dos dibujos:

www.yoquieroaprobar.es

© GRUPO ANAYA, S.A., Matemáticas 3.º Educación Primaria. Material fotocopiable autorizado.

Nombre y apellidos: .....

Curso: ..... **Fecha:** .....

Estructuración espacial

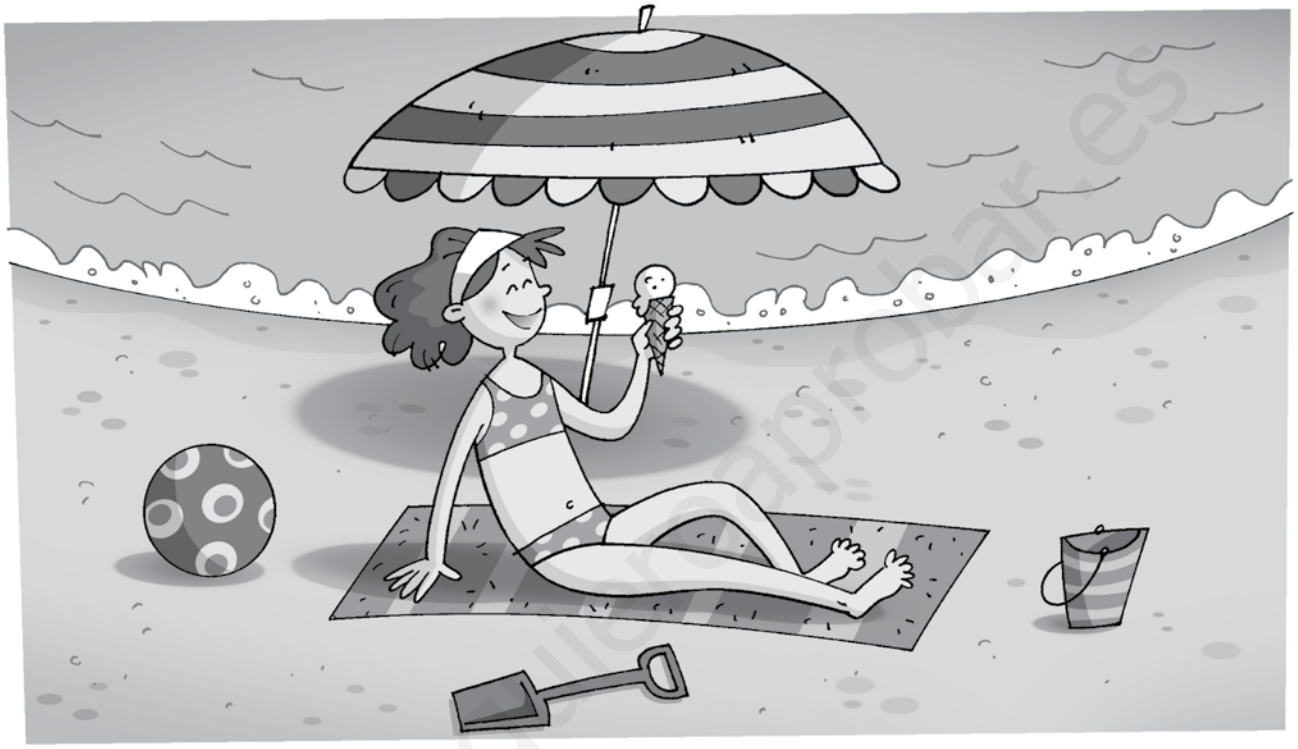

Dibuja el objeto que corresponda según la situación en la que se encuentra en relación con la niña.

A la derecha de la niña.

A la izquierda de la niña.

Delante de la niña.

Detrás de la niña.

www.yoquieroaprobar.es

© GRUPO ANAYA, S.A., Matemáticas 3.º Educación Primaria. Material fotocopiable autorizado.

Nombre y apellidos: .....

Curso: ..... **Fecha:** .....

Razonamiento lógico

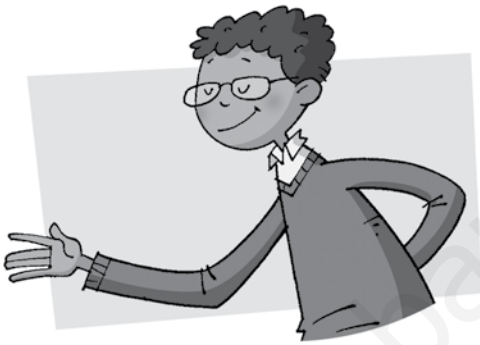

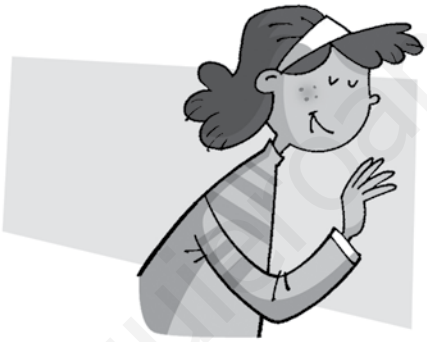

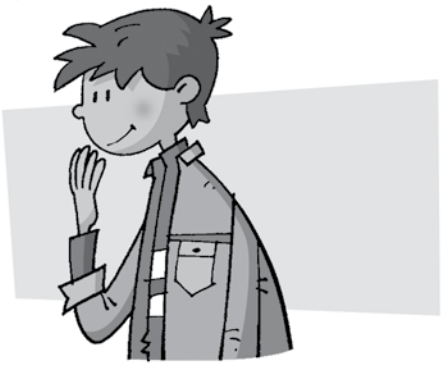

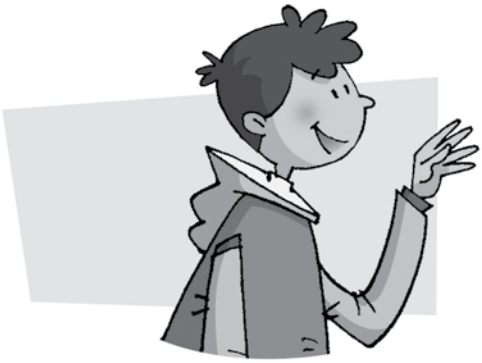

Completa los números que faltan en cada tira.

9	3	5	7	1
0	6	.....	.....	.....
9	9			

5	2	9	4	.....
5	8	.....	.....	3
10				

8	4	6	.....	2
5	9	.....	10	.....
		13		

10	6	11	.....	2
.....	.....	.....	7	.....
15				

www.yoquieroaprobar.es

© GRUPO ANAYA, S.A., Matemáticas 3.º Educación Primaria. Material fotocopiable autorizado.

Nombre y apellidos: .....

Curso: ..... **Fecha:** .....

Estructuración temporal - Secuenciación lógica

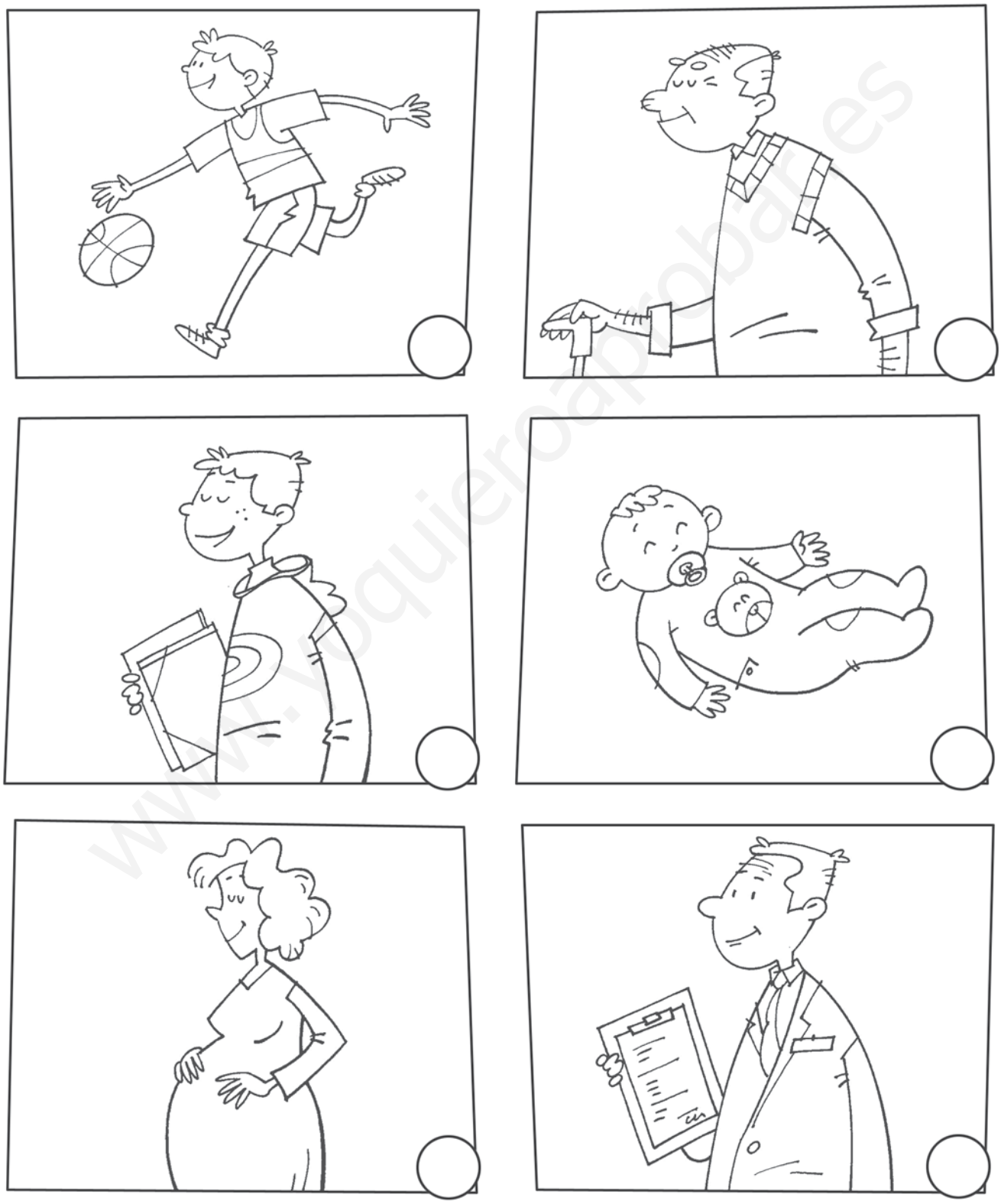

Colorea las viñetas y numéralas para ordenar la historia.

www.yoquieroaprobar.es

© GRUPO ANAYA, S.A., Matemáticas 3.º Educación Primaria. Material fotocopiable autorizado.

Nombre y apellidos: .....

Curso: ..... **Fecha:** .....

Pensamiento lógico

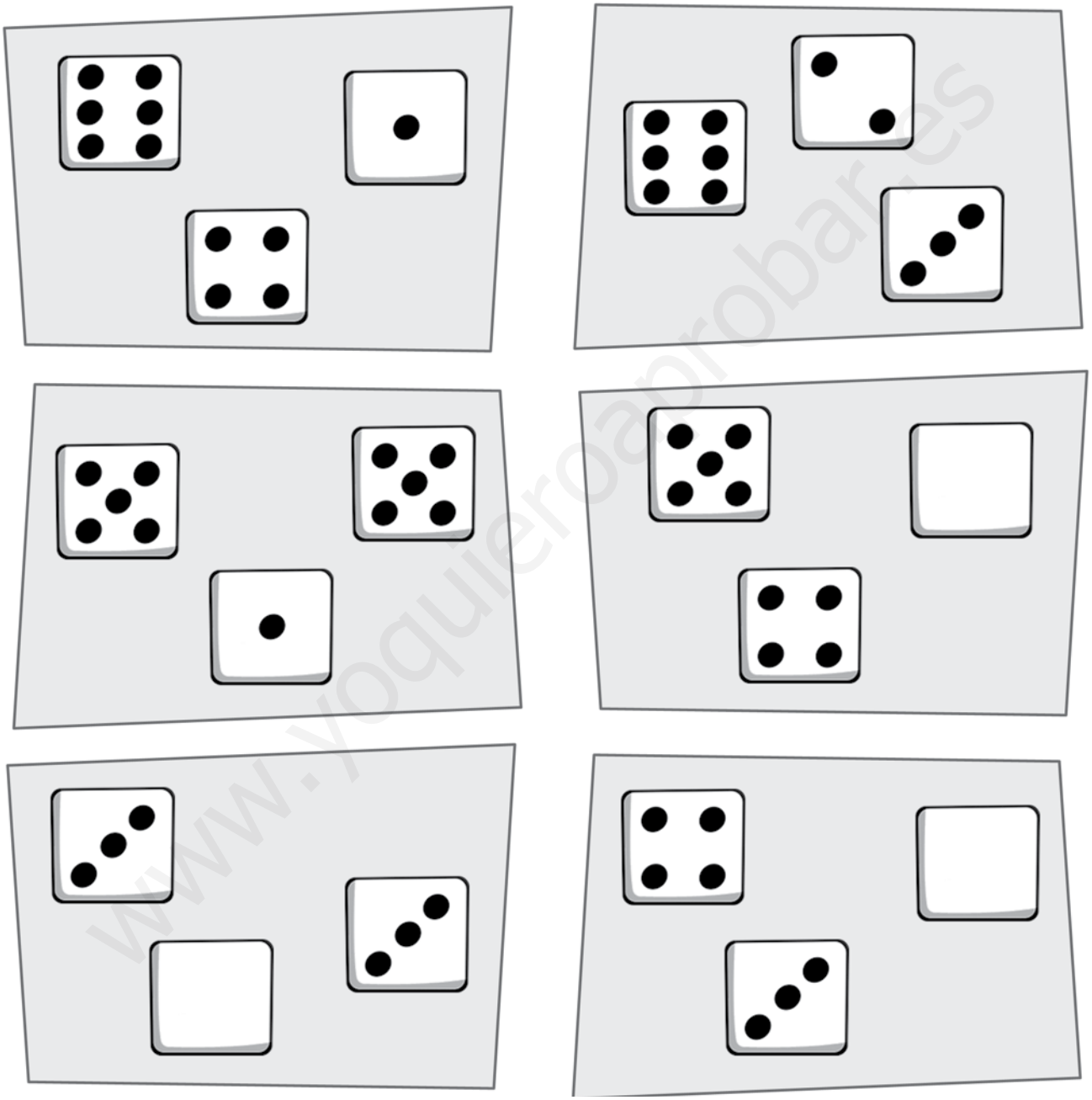

Dibuja las puntuaciones de los cuadrados que están vacíos.

Explica cómo lo has hecho.

.....

.....

© GRUPO ANAYA, S.A., Matemáticas 3.º Educación Primaria. Material fotocopiable autorizado.

www.yoquieroaprobar.es

Nombre y apellidos: .....

Curso: ..... **Fecha:** .....

Estructuración espacial

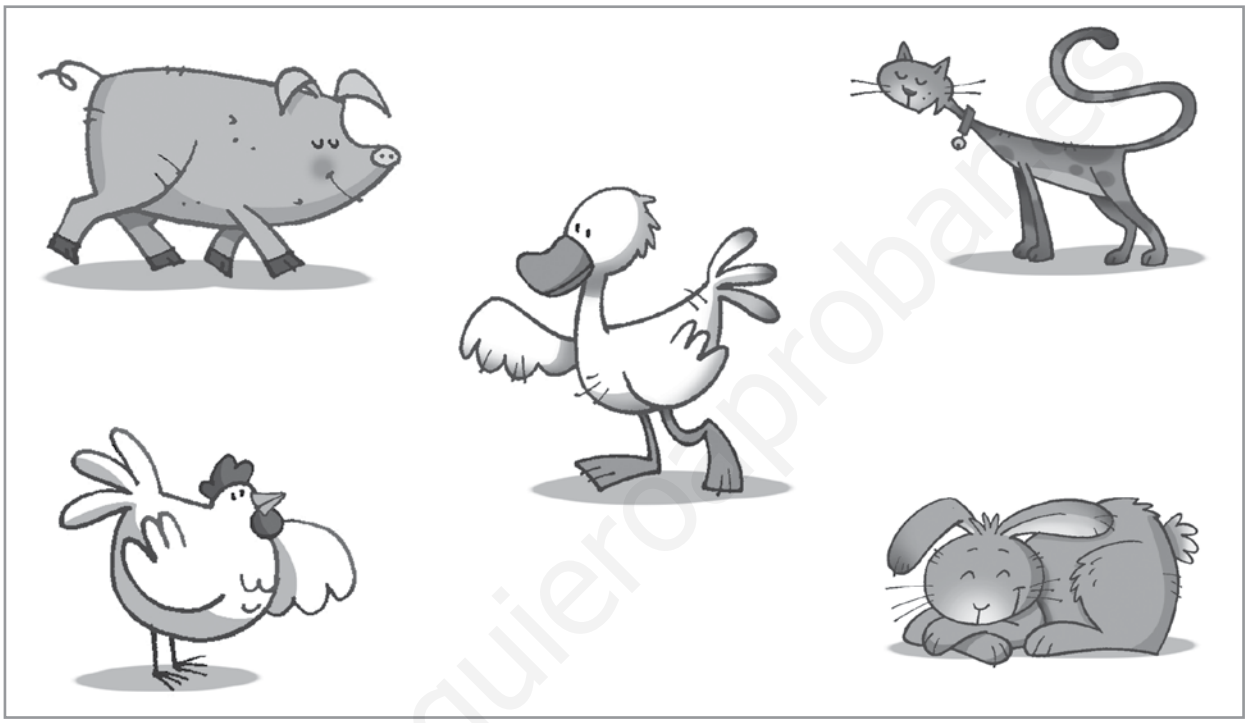

Dibuja en cada recuadro la figura que corresponda según su situación en relación con el pato.

Dibuja el animal que está detrás del pato, a su izquierda.

Dibuja el animal que está delante del pato, a su derecha.

www.yoquieroaprobar.es

© GRUPO ANAYA, S.A., Matemáticas 3.º Educación Primaria. Material fotocopiable autorizado.

Nombre y apellidos: .....

Curso: ..... **Fecha:** .....

Creatividad

Observa, inventa y completa.

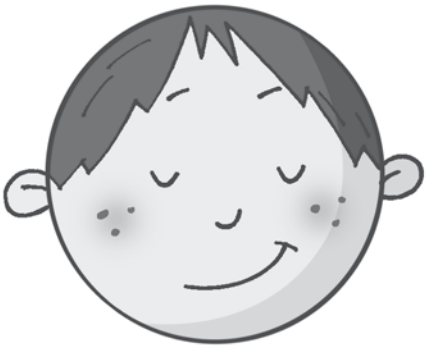

NIÑO

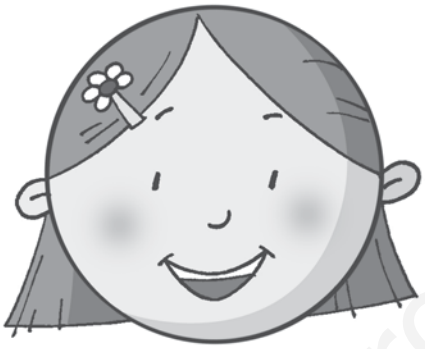

NIÑA

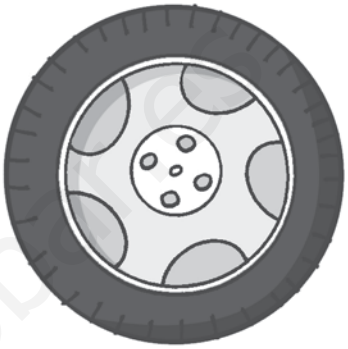

RUEDA

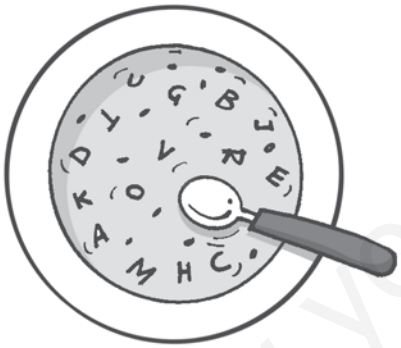

PLATO DE SOPA

BALÓN

RELOJ

© GRUPO ANAYA, S.A., Matemáticas 3.º Educación Primaria. Material fotocopiable autorizado.

www.yoquieroaprobar.es

Nombre y apellidos: .....

Curso: ..... **Fecha:** .....

Observación - Atención - Estructuración espacial

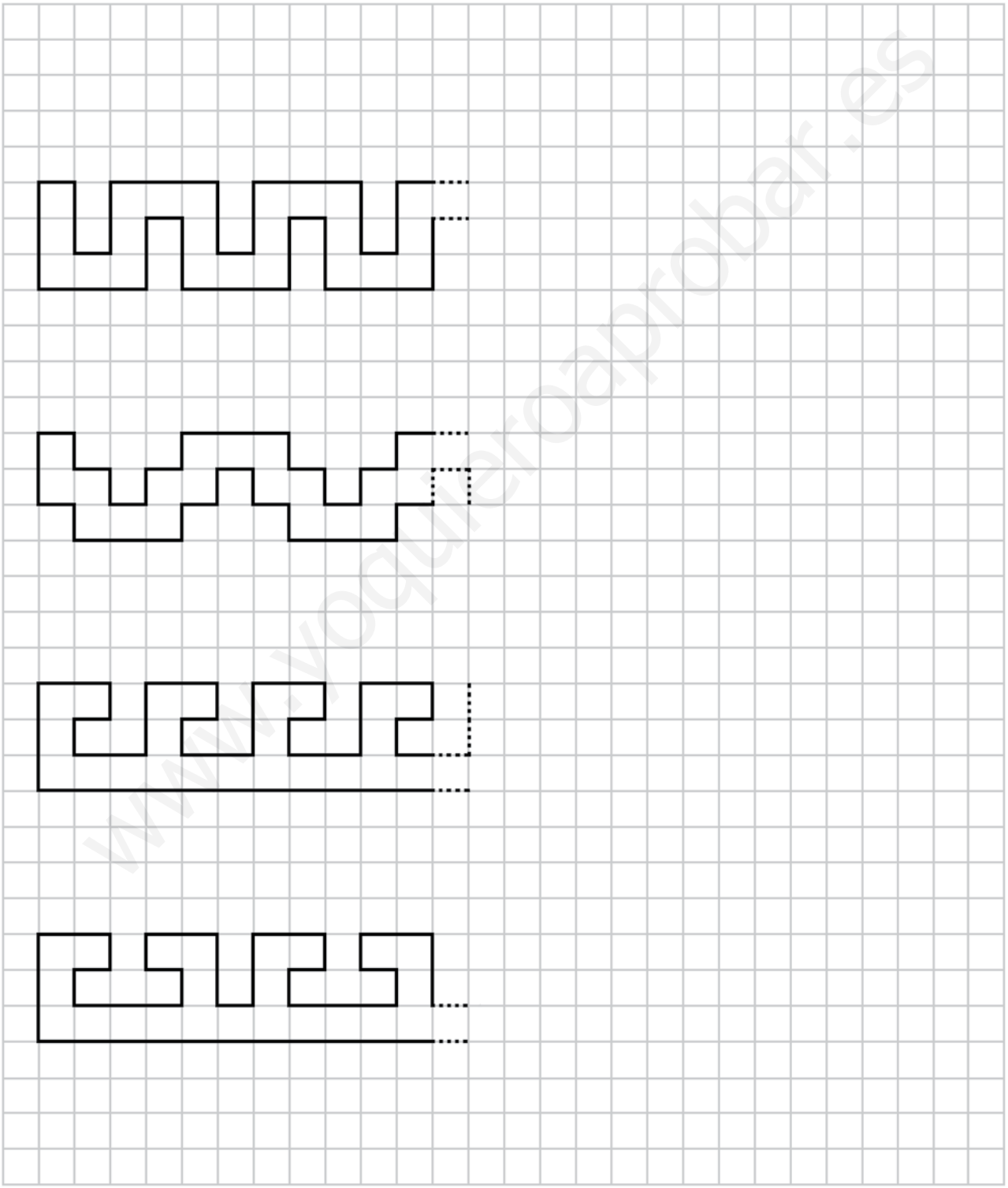

Continúa cada cenefa hasta el final y, después, coloréala.

www.yoquieroaprobar.es

© GRUPO ANAYA, S.A., Matemáticas 3.º Educación Primaria. Material fotocopiable autorizado.

Nombre y apellidos: .....

Curso: ..... **Fecha:** .....

Observación - Atención - Percepción

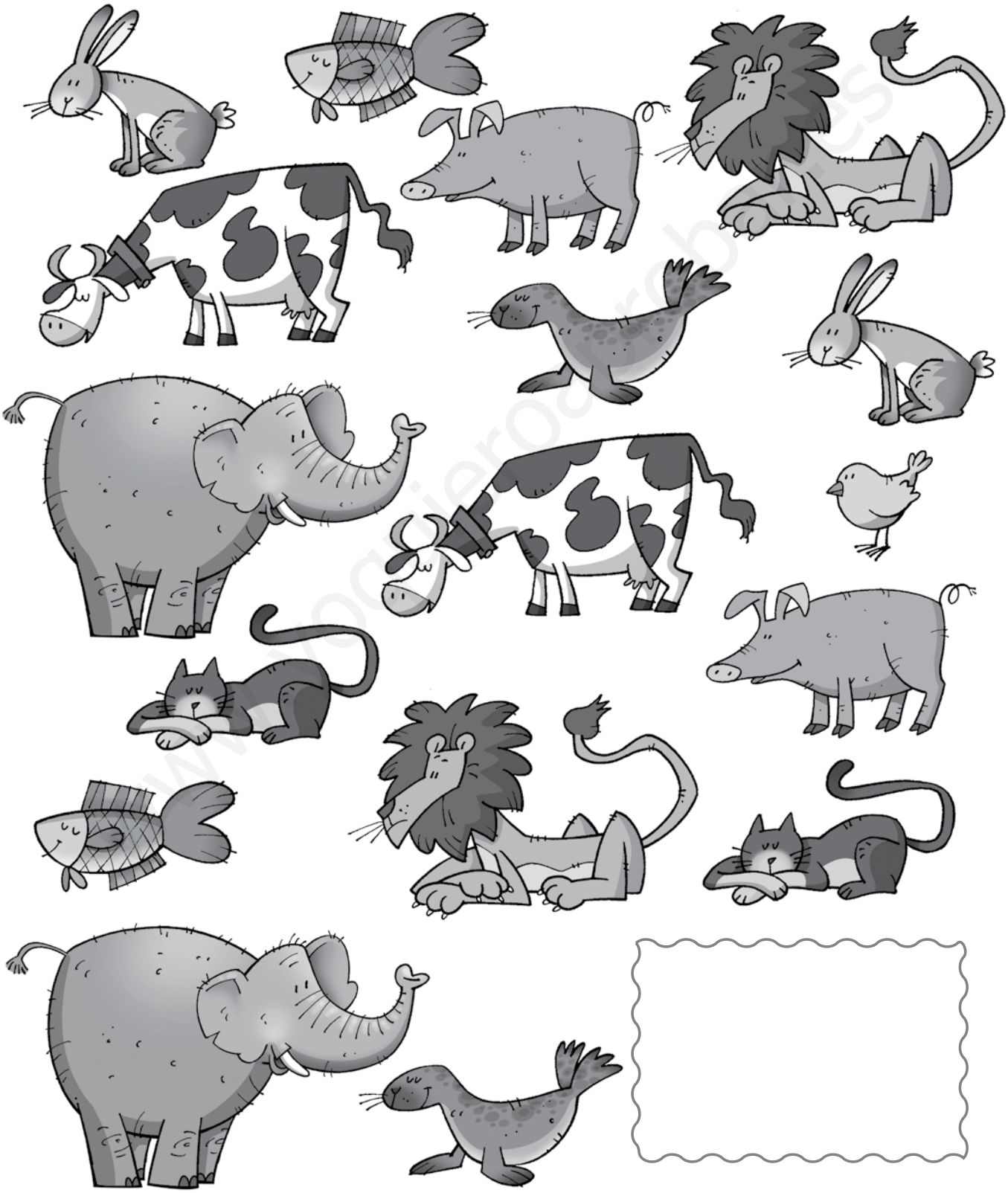

Busca el animal que no tiene pareja y dibújalo en el cuadro vacío.

© GRUPO ANAYA, S.A., Matemáticas 3.º Educación Primaria. Material fotocopiable autorizado.

Nombre y apellidos: .....

Curso: ..... **Fecha:** .....

Estructuración temporal

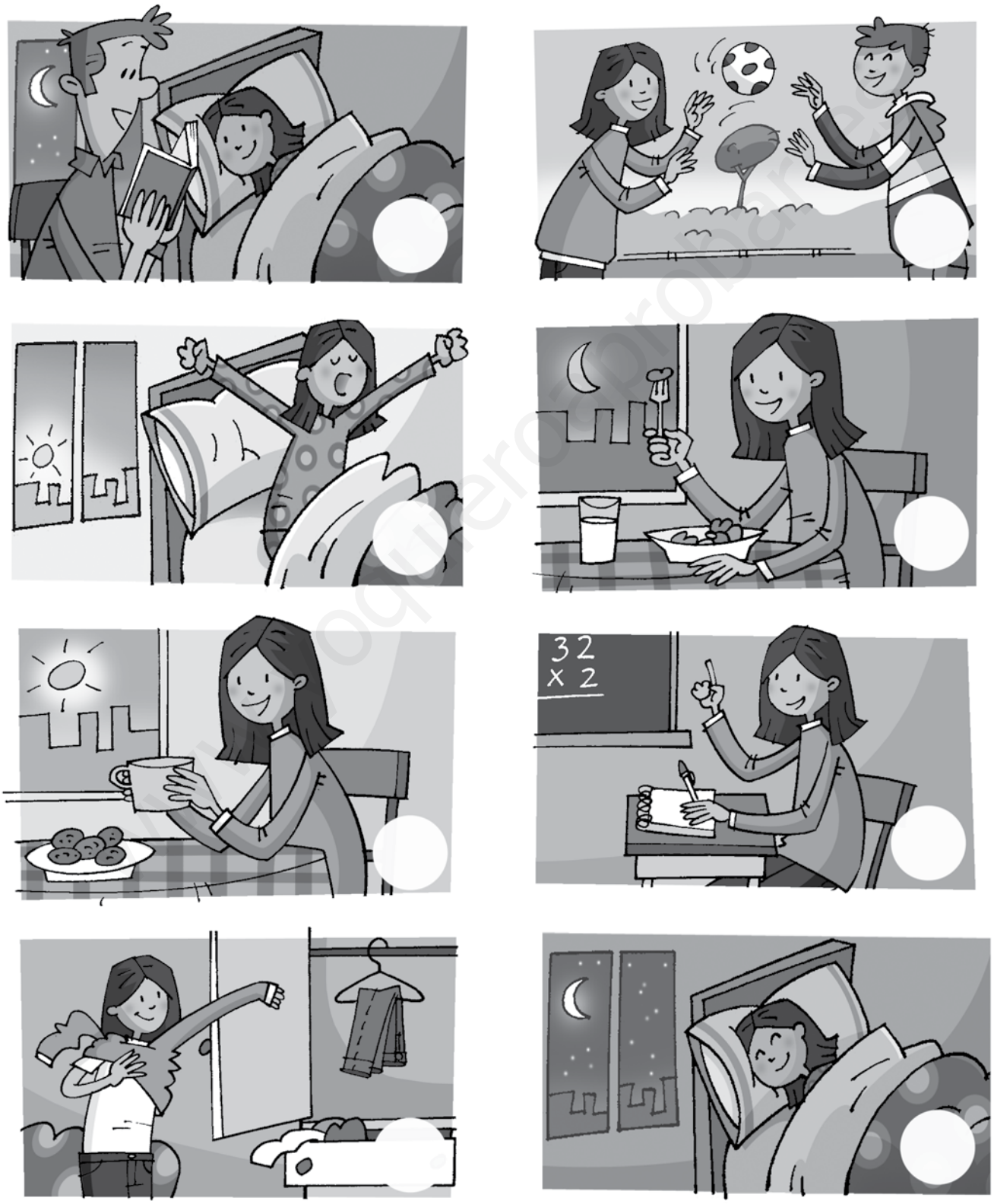

Numera las viñetas para ordenar la historia.

© GRUPO ANAYA, S.A., Matemáticas 3.º Educación Primaria. Material fotocopiable autorizado.

Nombre y apellidos: .....

Curso: ..... **Fecha:** .....

Razonamiento lógico

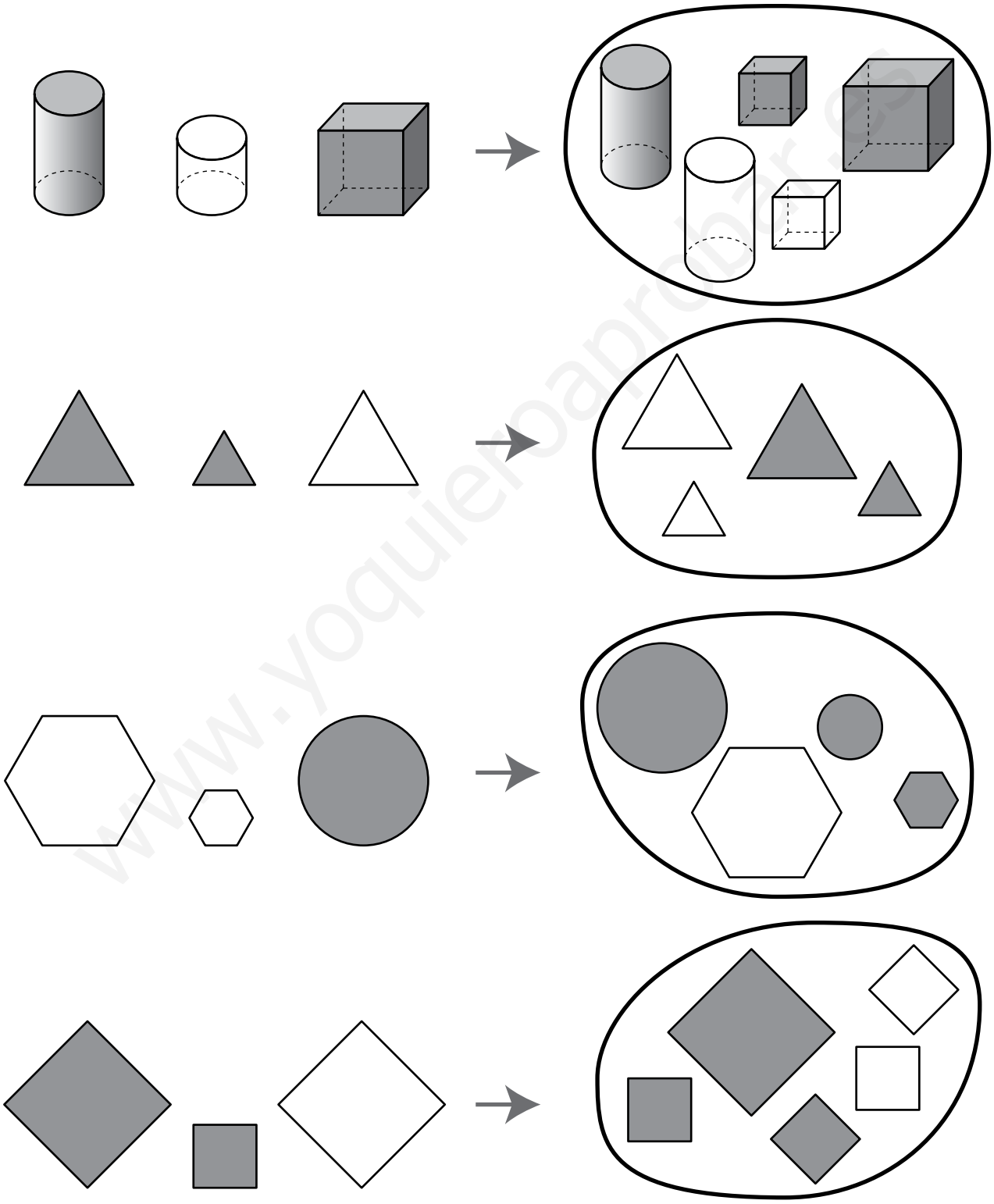

¿Qué figura de la derecha continúa la serie en cada caso?

www.yoquieroaprobar.es

© GRUPO ANAYA, S.A., Matemáticas 3.º Educación Primaria. Material fotocopiable autorizado.

Nombre y apellidos: .....

Curso: ..... **Fecha:** .....

Pensamiento lógico

Colorea todos los animales que pertenecen a la misma colección.

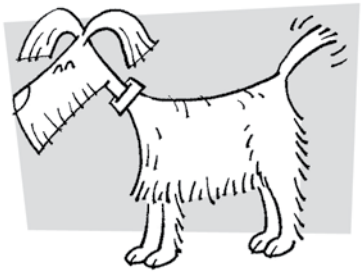

Yo sí pertenezco.

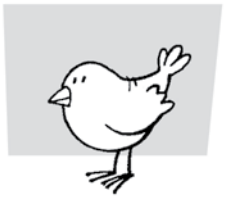

Yo no.

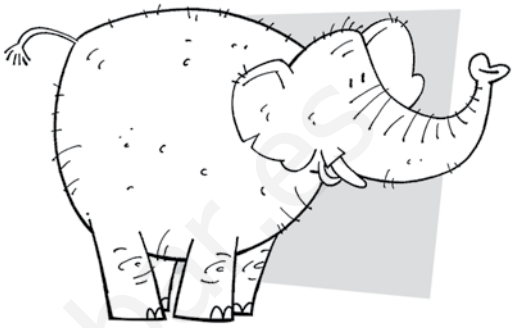

Yo sí.

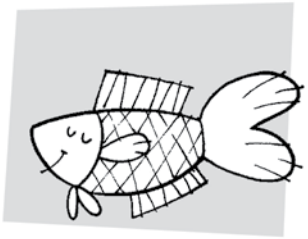

Yo no.

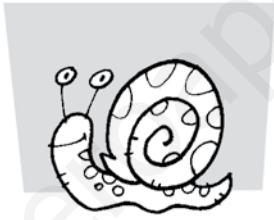

Yo no.

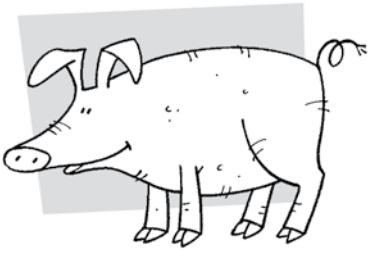

Yo sí.

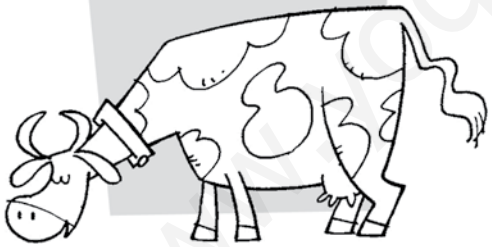

Yo sí.

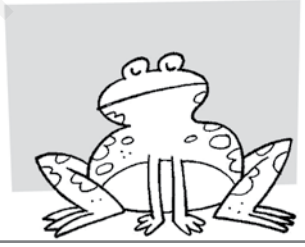

Yo sí.

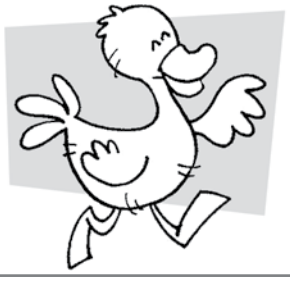

Yo no.

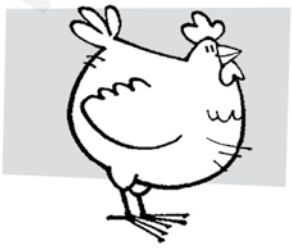

Yo no.

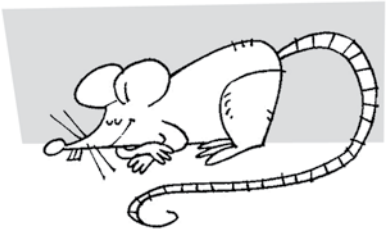

Yo sí.

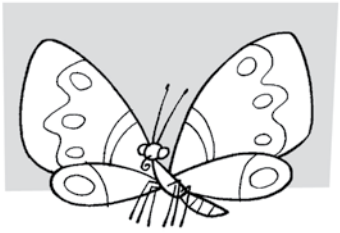

Yo no.

¿Qué característica tienen en común? .....

www.yoquieroaprobar.es

© GRUPO ANAYA, S.A., Matemáticas 3.º Educación Primaria. Material fotocopiable autorizado.

Nombre y apellidos: .....

Curso: ..... **Fecha:** .....

Estructuración espacial

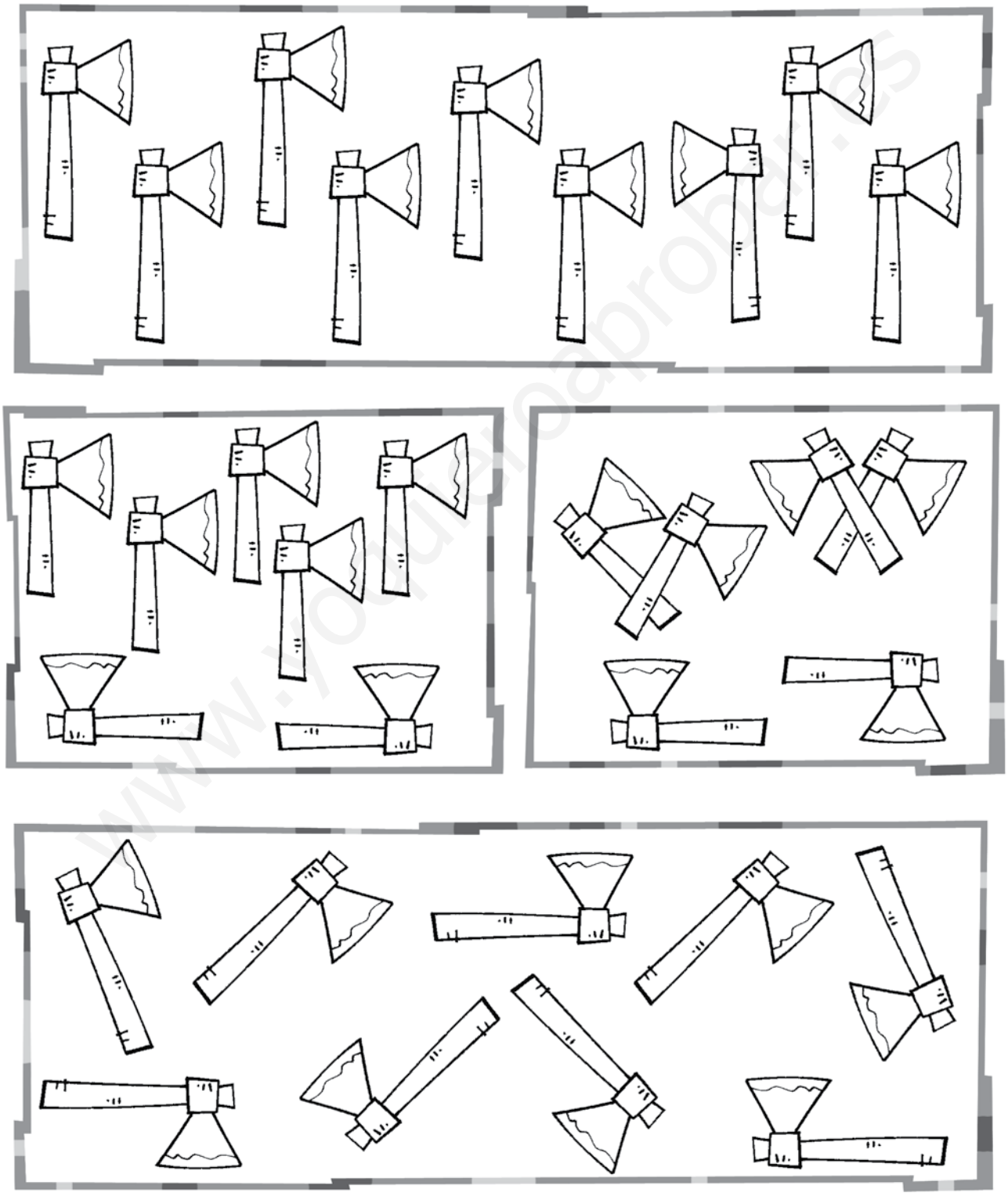

En cada montón hay un hacha al revés. Colorea de azul las que están al derecho, y de rojo las que están al revés.

© GRUPO ANAYA, S.A., Matemáticas 3.º Educación Primaria. Material fotocopiable autorizado.

www.yoquieroaprobar.es

Nombre y apellidos: .....

Curso: ..... **Fecha:** .....

Estructuración temporal

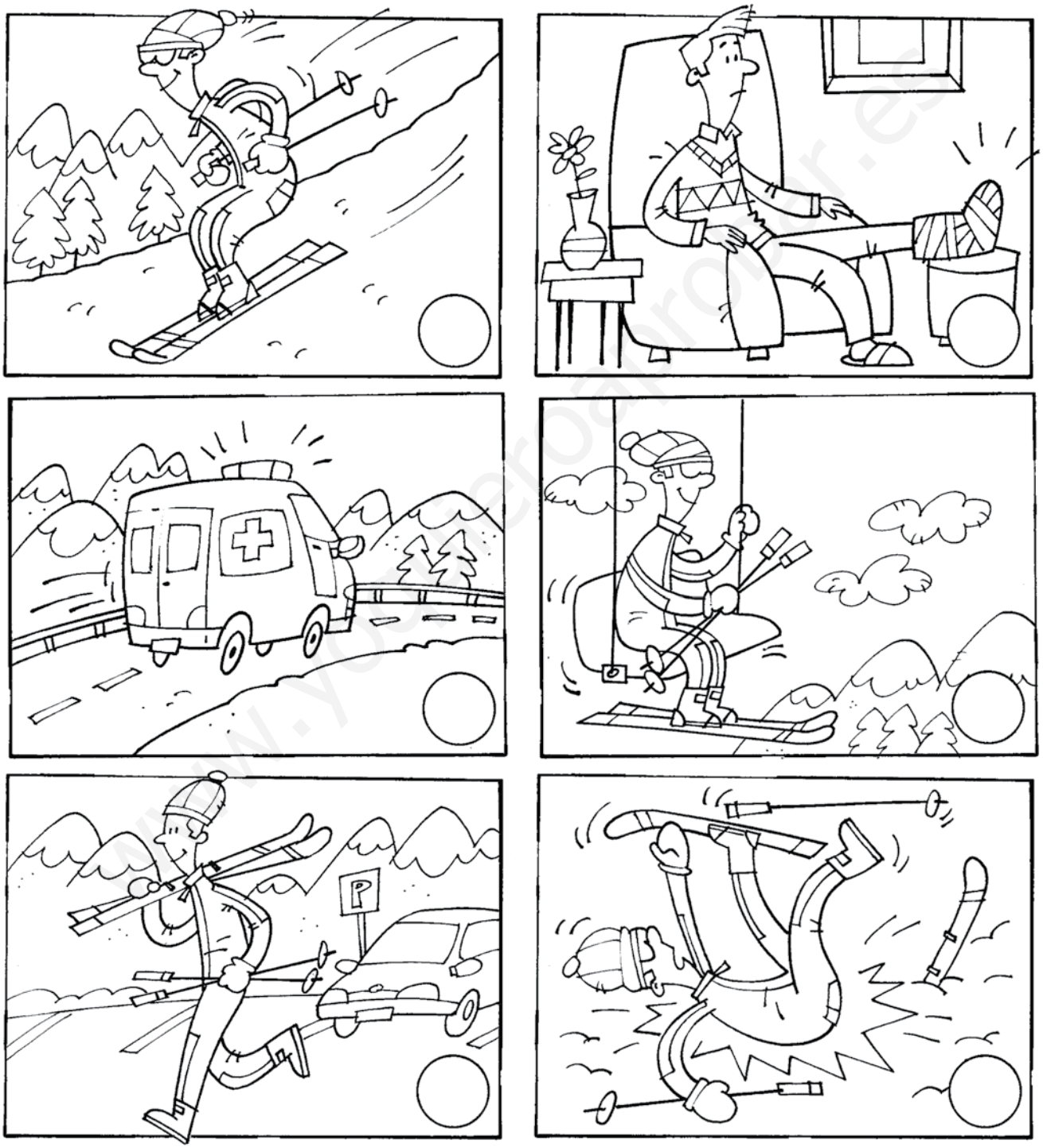

Colorea las viñetas y numéralas para ordenar la historia.

SUGERENCIA: También puedes recortar las viñetas y pegarlas, ordenadas, en una hoja.

© GRUPO ANAYA, S.A., Matemáticas 3.º Educación Primaria. Material fotocopiable autorizado.

Nombre y apellidos: .....

Curso: ..... **Fecha:** .....

Razonamiento

Todos los objetos rodeados son de la misma familia. Coloréalos para distinguirlos mejor.

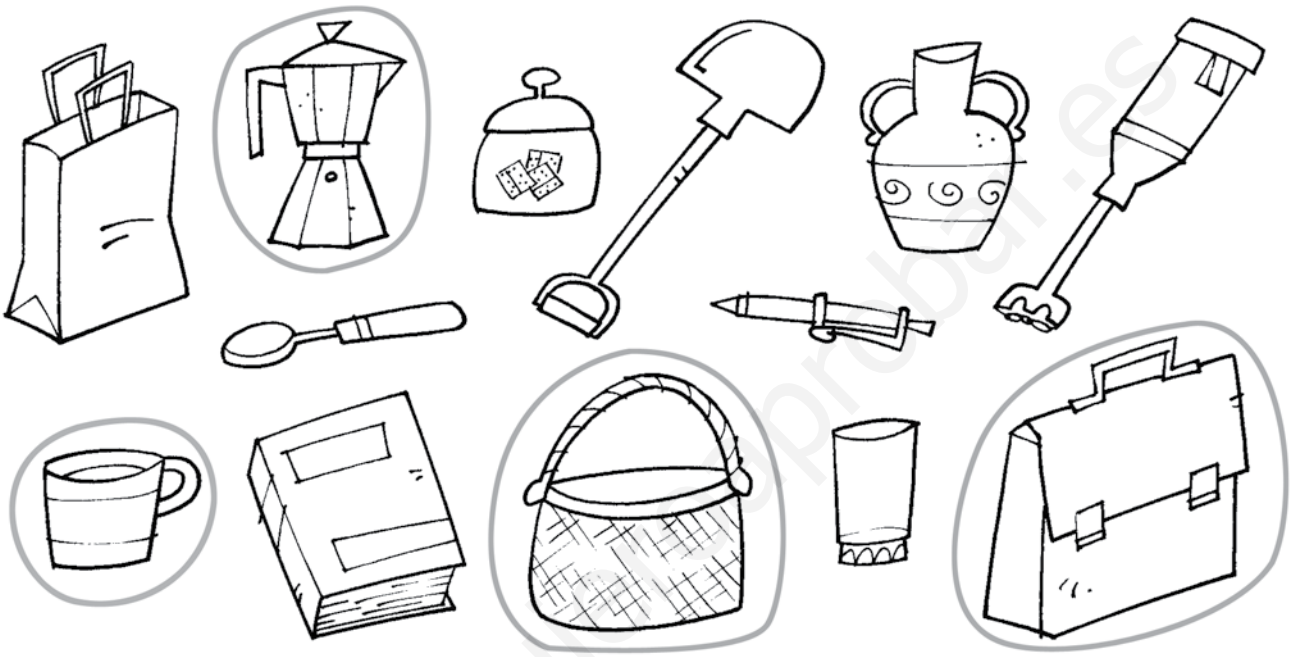

Rodea los cinco objetos que también son de la familia anterior, y coloréalos.

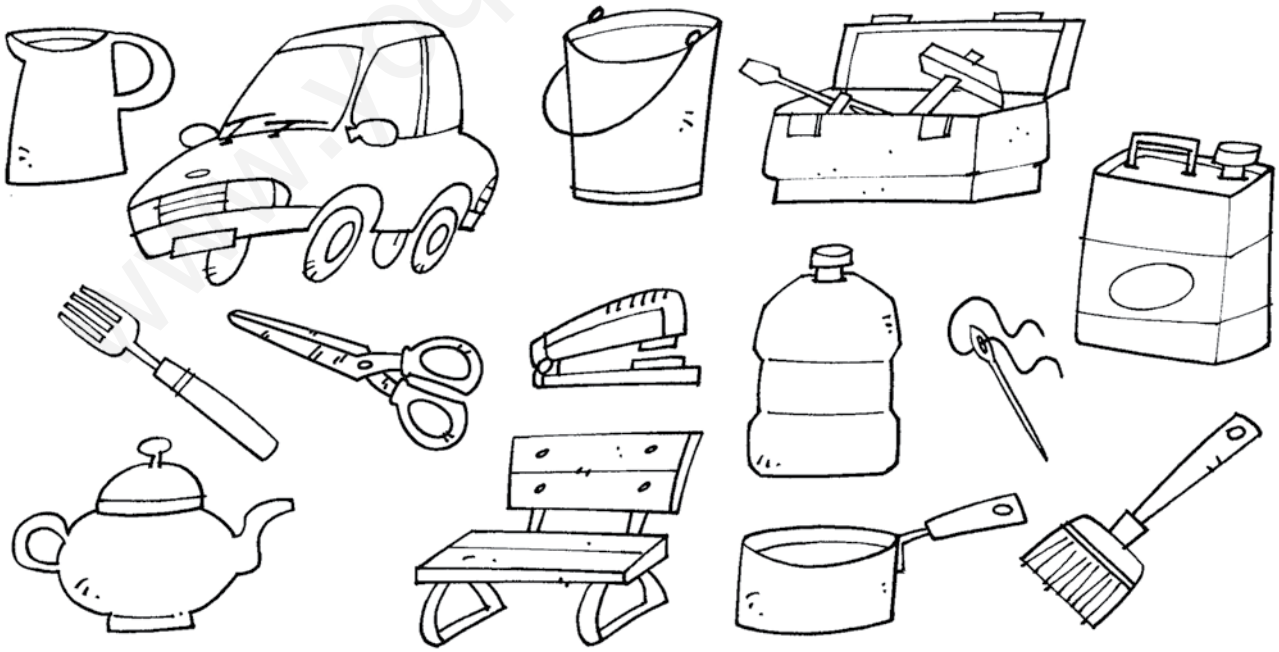

Completa.

Los objetos de la familia son los que .....

© GRUPO ANAYA, S.A., Matemáticas 3.º Educación Primaria. Material fotocopiable autorizado.

Nombre y apellidos: .....

Curso: ..... **Fecha:** .....

Estructuración espacial

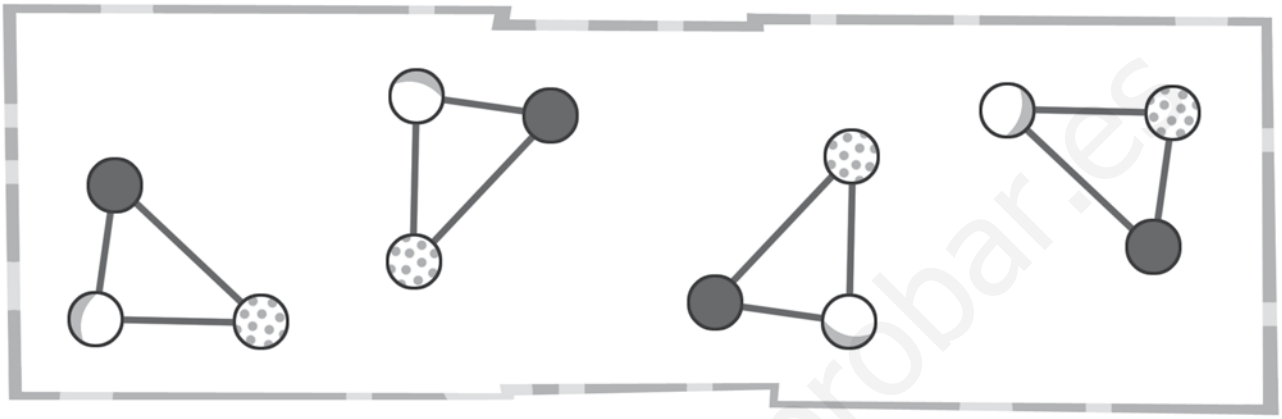

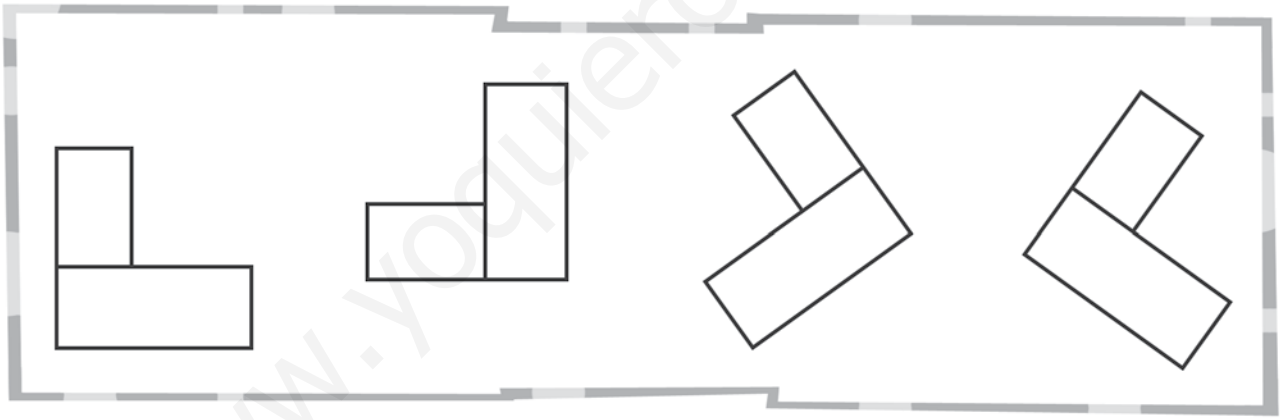

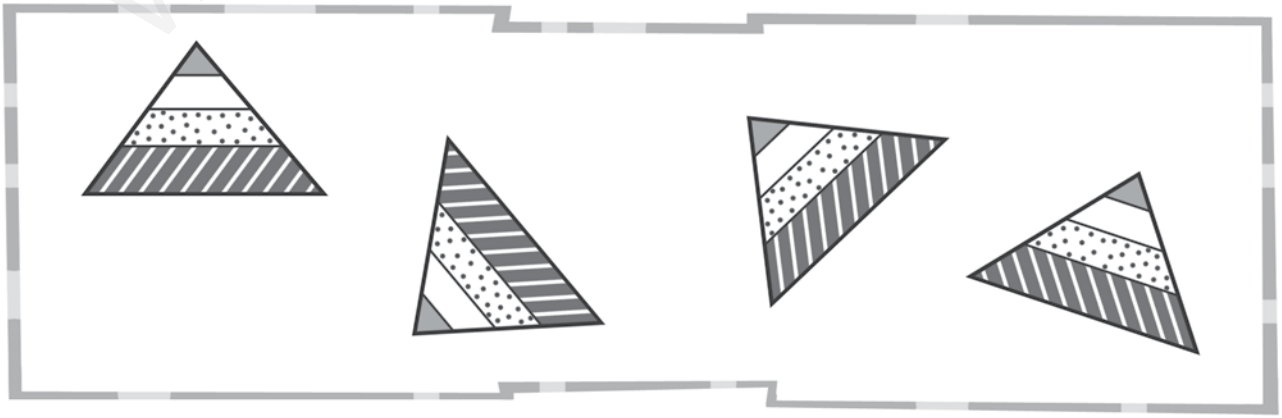

Rodea la figura que es diferente de las otras en cada serie.

www.yoquieroaprobar.es

© GRUPO ANAYA, S.A., Matemáticas 3.º Educación Primaria. Material fotocopiable autorizado.

Nombre y apellidos: .....

Curso: ..... **Fecha:** .....

Razonamiento lógico

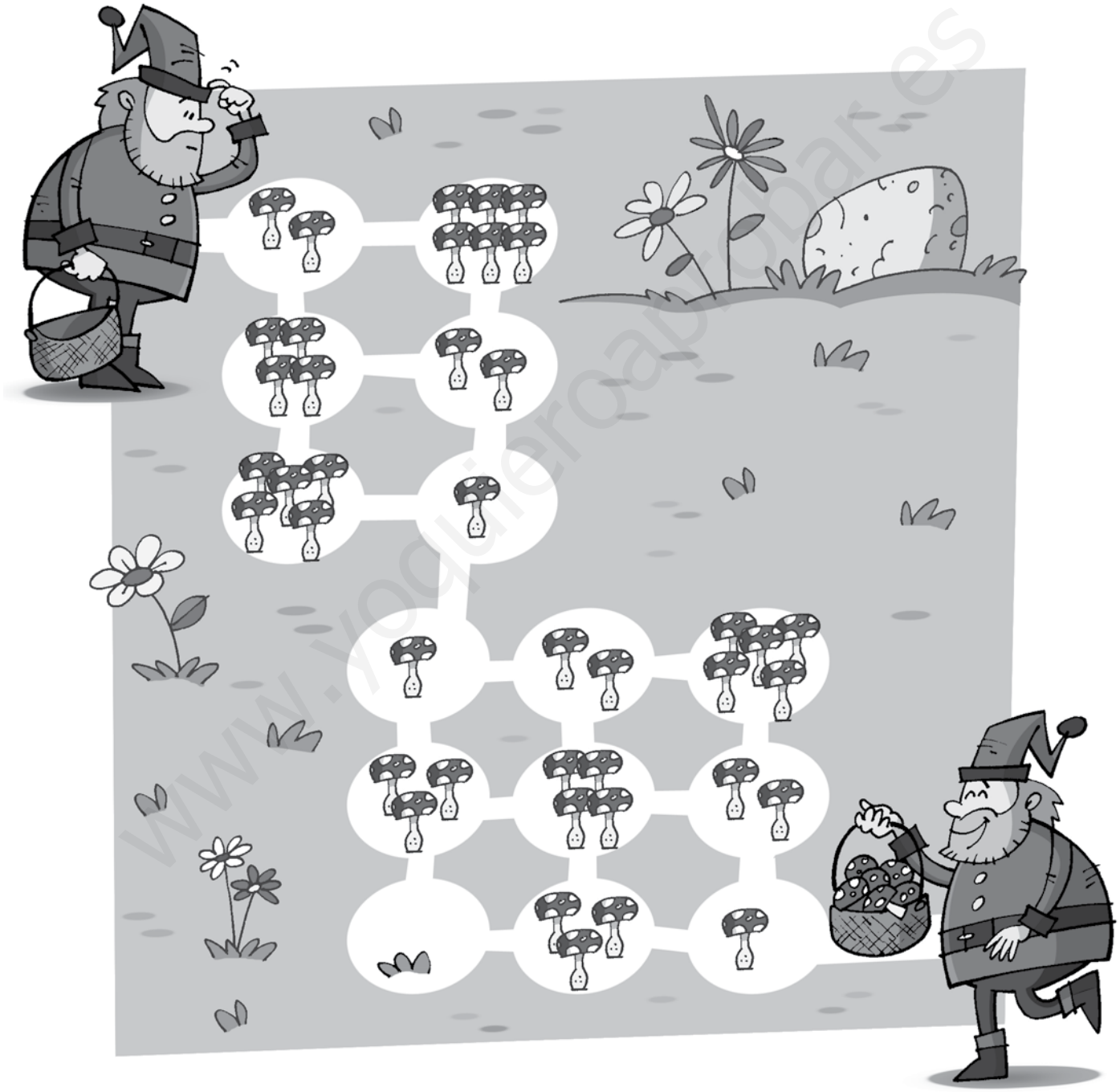

Momo solamente avanza hacia la derecha y hacia abajo. Señala en rojo el camino que seguirá para recoger el mayor número de setas.

¿Cuántas setas ha recogido? .....

© GRUPO ANAYA, S.A., Matemáticas 3.º Educación Primaria. Material fotocopiable autorizado.

www.yoquieroaprobar.es

Nombre y apellidos: .....

Curso: ..... **Fecha:** .....

Estructuración espacial

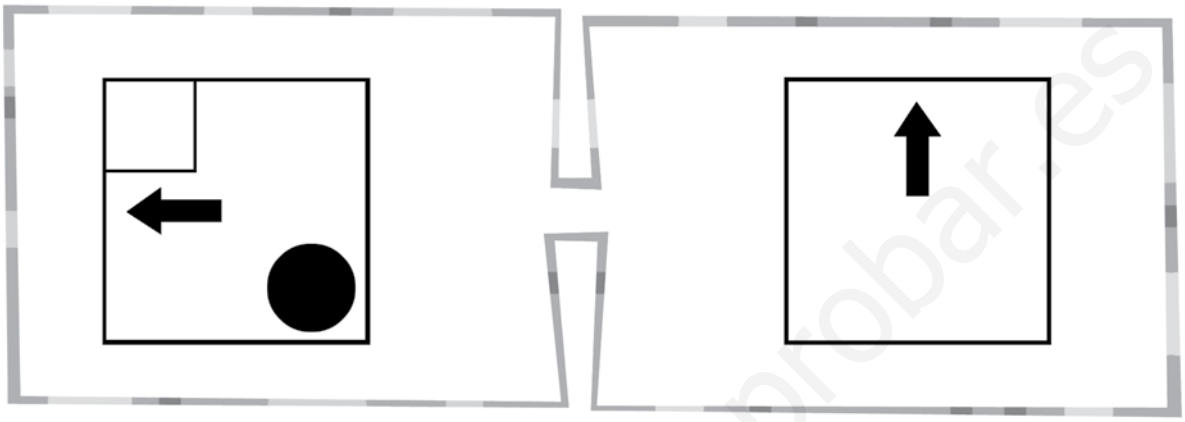

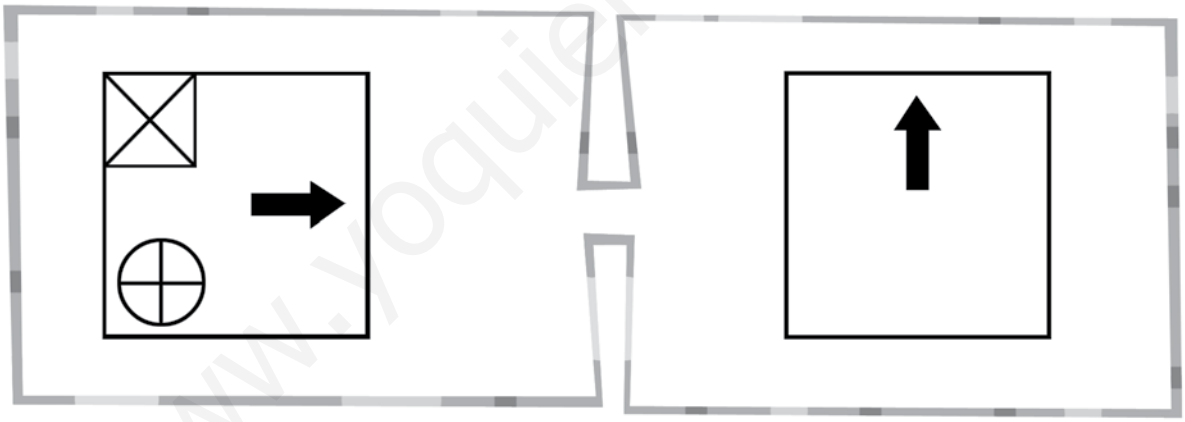

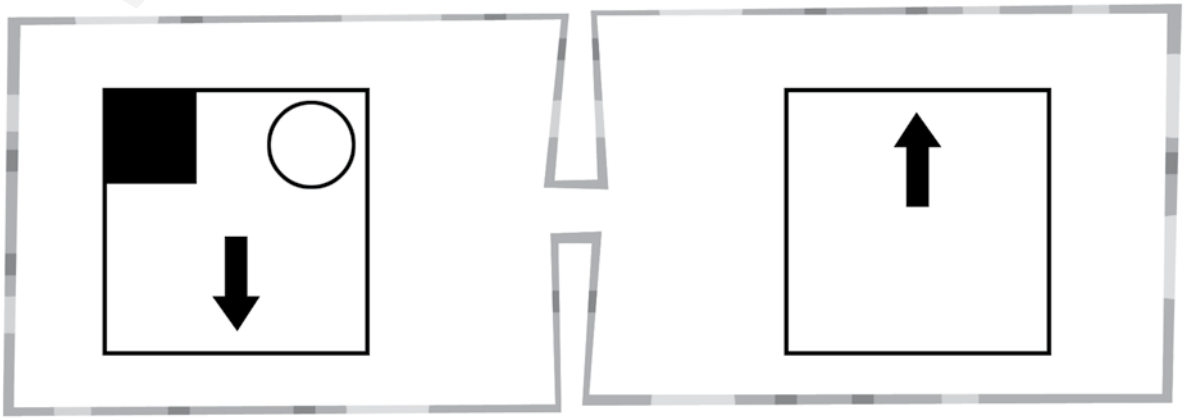

Dibuja unos cuadrados exactamente iguales pero girados, de forma que la flecha quede hacia arriba.

www.yoquieroaprobar.es

© GRUPO ANAYA, S.A., Matemáticas 3.º Educación Primaria. Material fotocopiable autorizado.

Nombre y apellidos: .....

Curso: ..... **Fecha:** .....

Razonamiento lógico

Piensa, calcula y escribe, en su casilla, el valor de cada fruta.

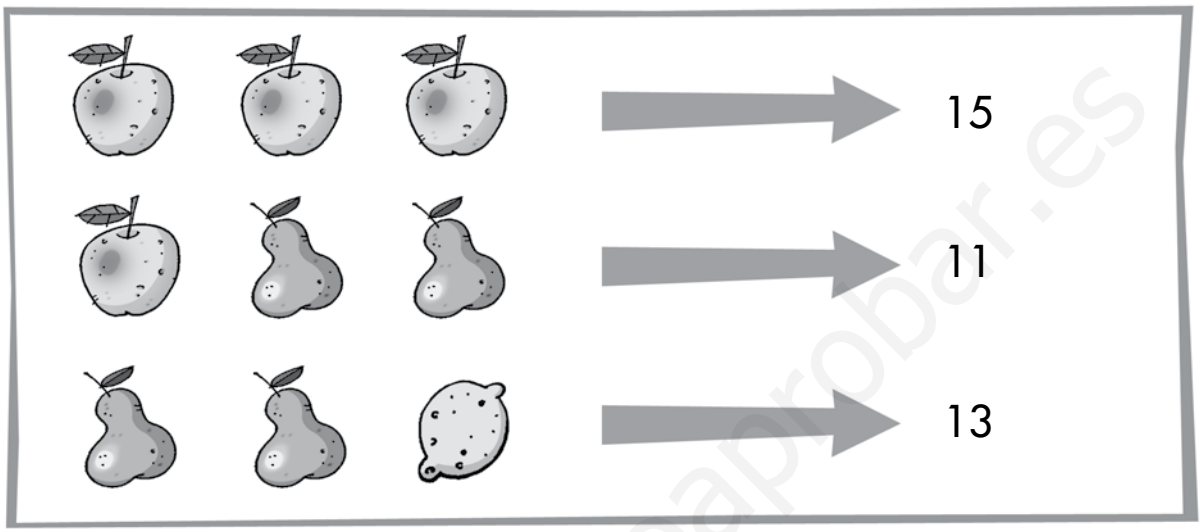

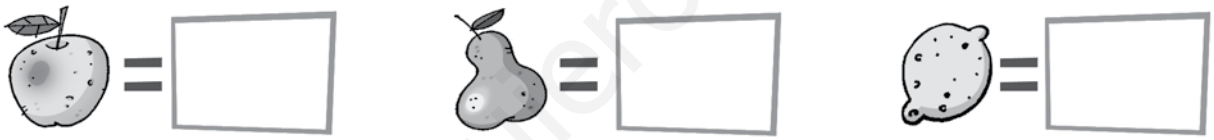

Completa los números que faltan en las dos casillas de abajo.

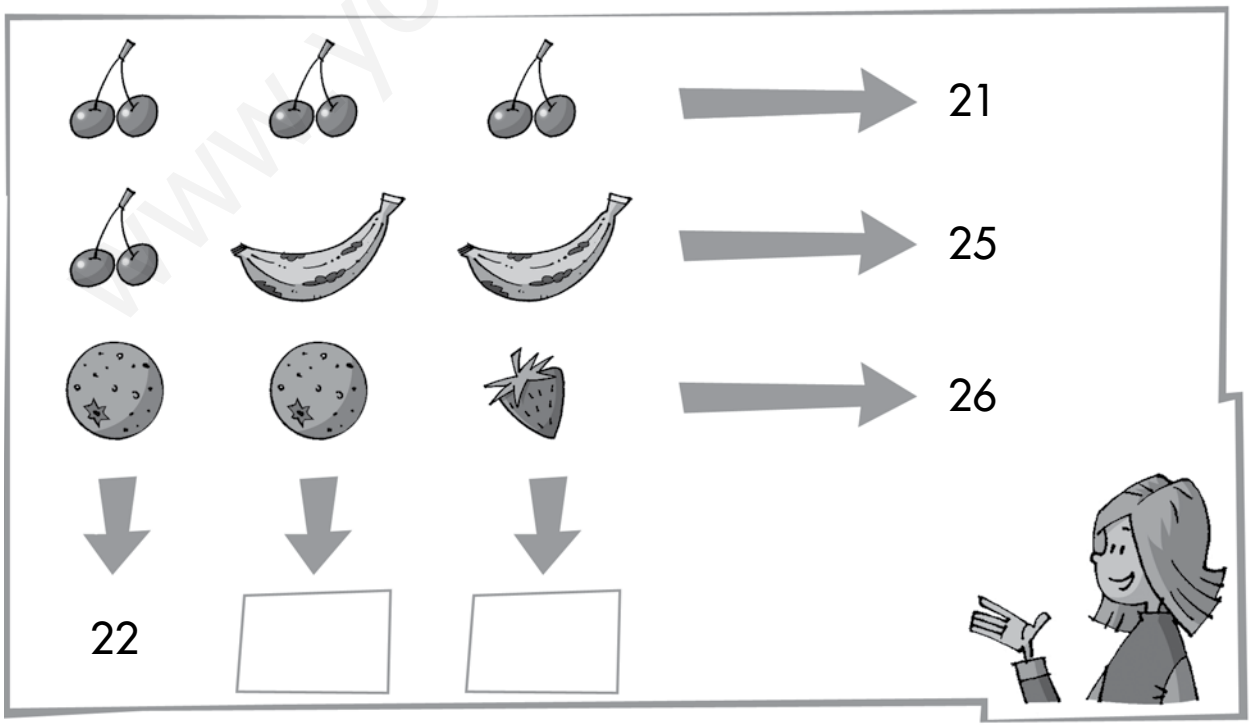

www.yoquieroaprobar.es

© GRUPO ANAYA, S.A., Matemáticas 3.º Educación Primaria. Material fotocopiable autorizado.

Nombre y apellidos: .....

Curso: ..... **Fecha:** .....

Creatividad - Interpretación de códigos

Completa los carteles y los dibujos que faltan.

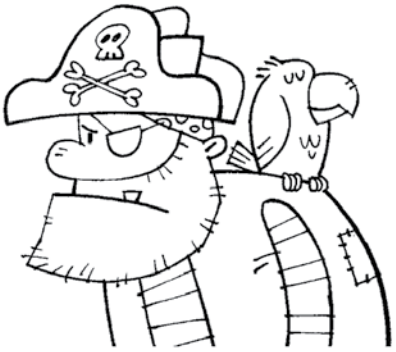

PIRATA

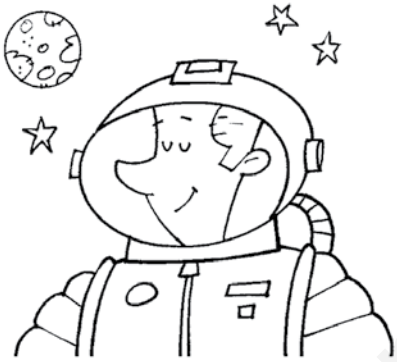

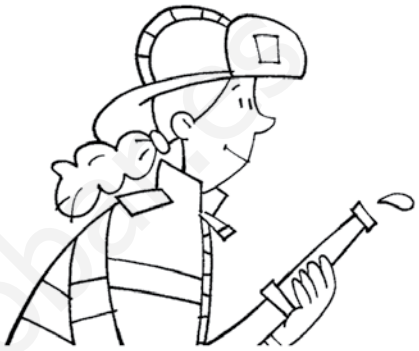

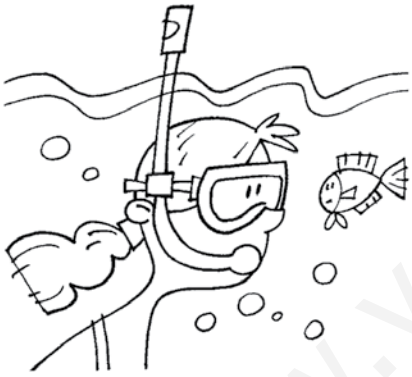

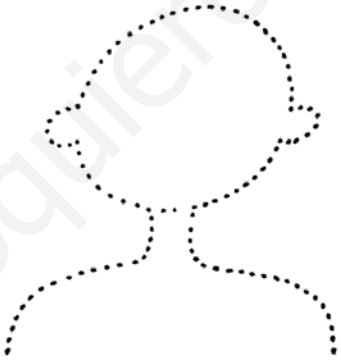

SOLDADO

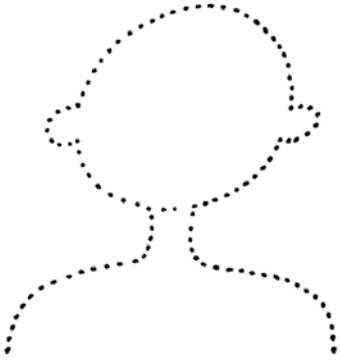

MÉDICA

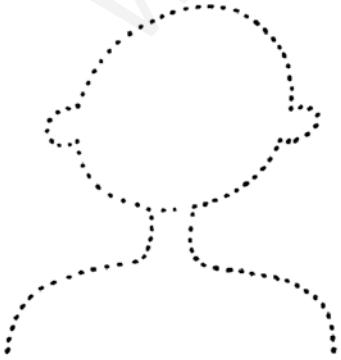

PAYASO

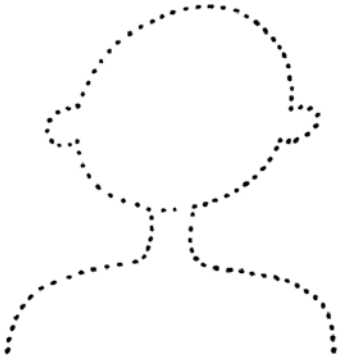

POLICÍA

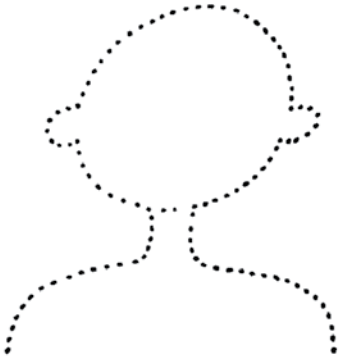

MONTAÑERA

www.yoquieroaprobar.es

© GRUPO ANAYA, S.A., Matemáticas 3.º Educación Primaria. Material fotocopiable autorizado.

Nombre y apellidos: .....

Curso: ..... **Fecha:** .....

Razonamiento lógico

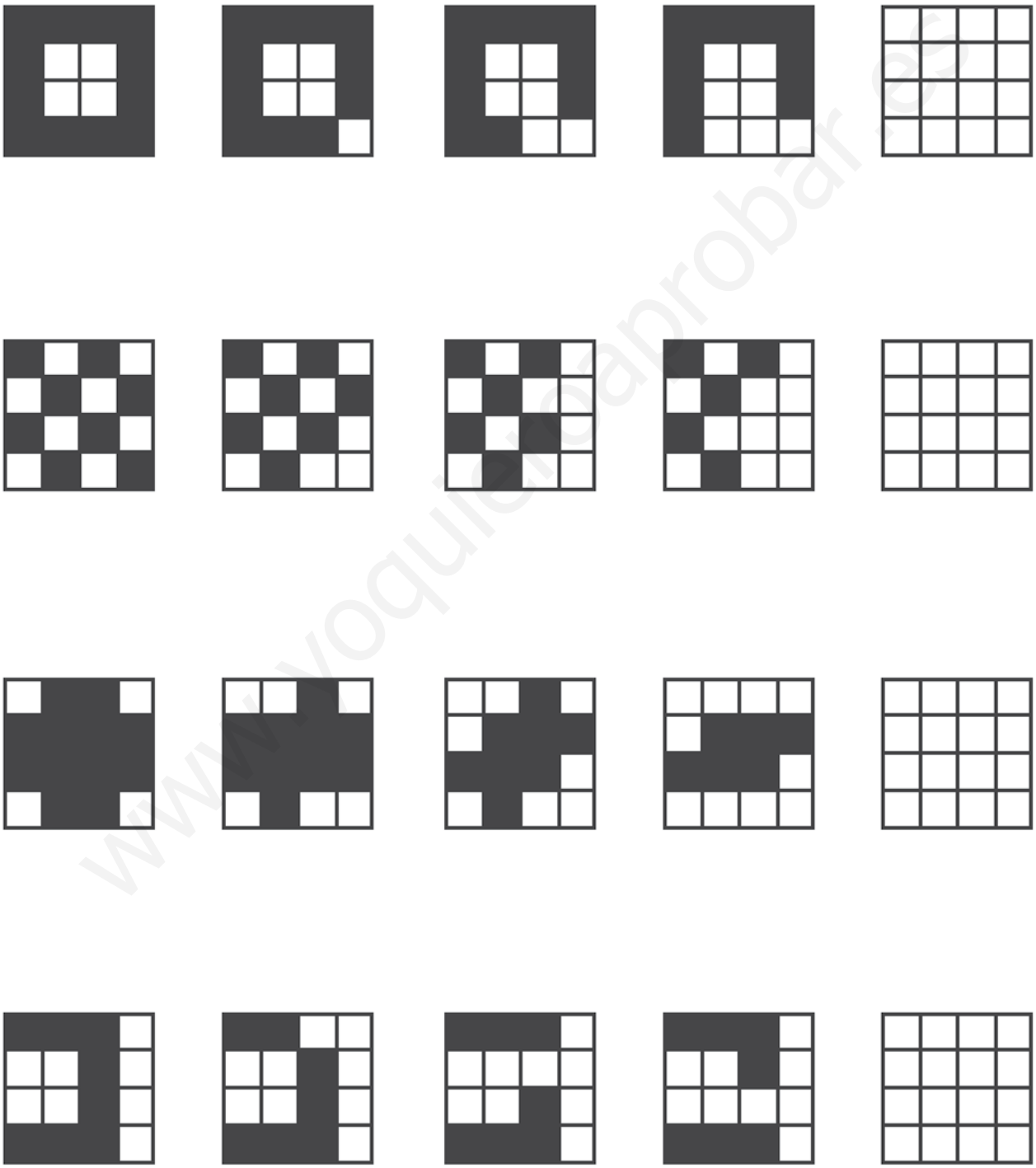

Fíjate en las figuras de cada fila y dibuja la siguiente.

© GRUPO ANAYA, S.A., Matemáticas 3.º Educación Primaria. Material fotocopiable autorizado.

www.yoquieroaprobar.es

Nombre y apellidos: .....

Curso: ..... **Fecha:** .....

Observación - Atención - Estructuración temporal

Colorea la viñeta que corresponde a la foto que está haciendo María.

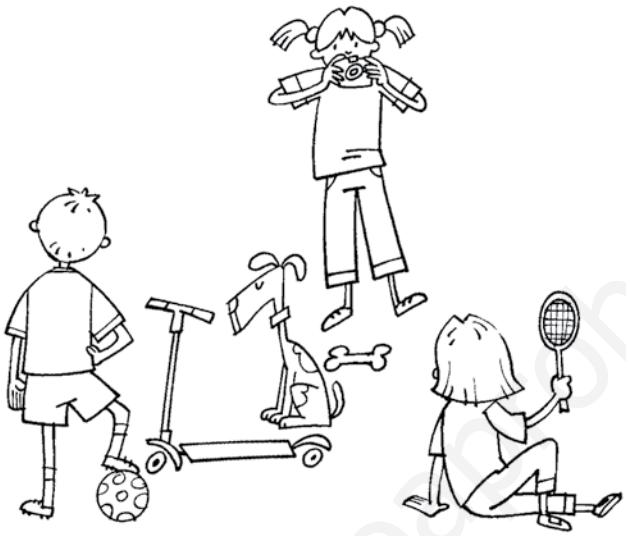

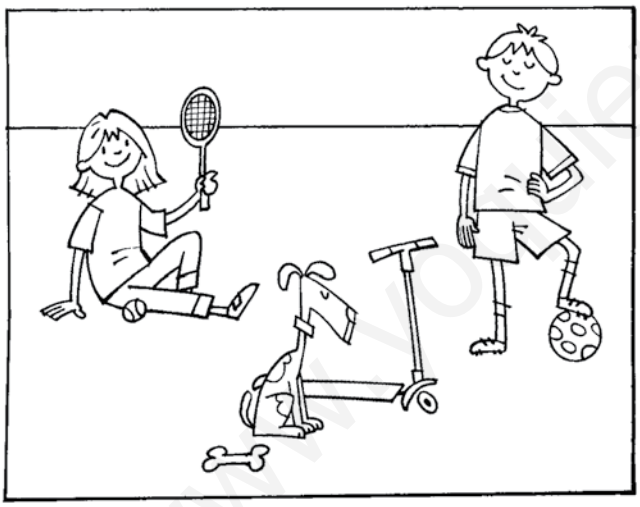

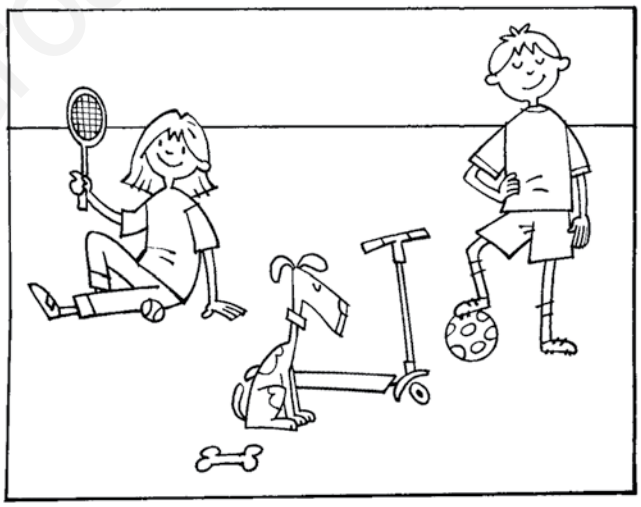

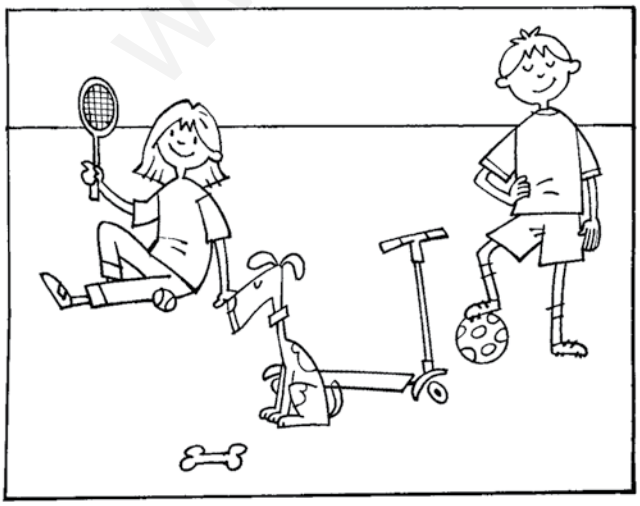

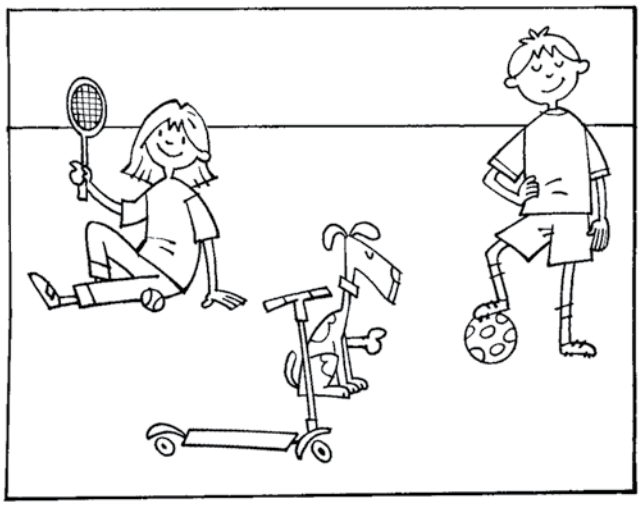

www.yoquieroaprobar.es

© GRUPO ANAYA, S.A., Matemáticas 3.º Educación Primaria. Material fotocopiable autorizado.

Nombre y apellidos: .....

Curso: ..... **Fecha:** .....

Razonamiento

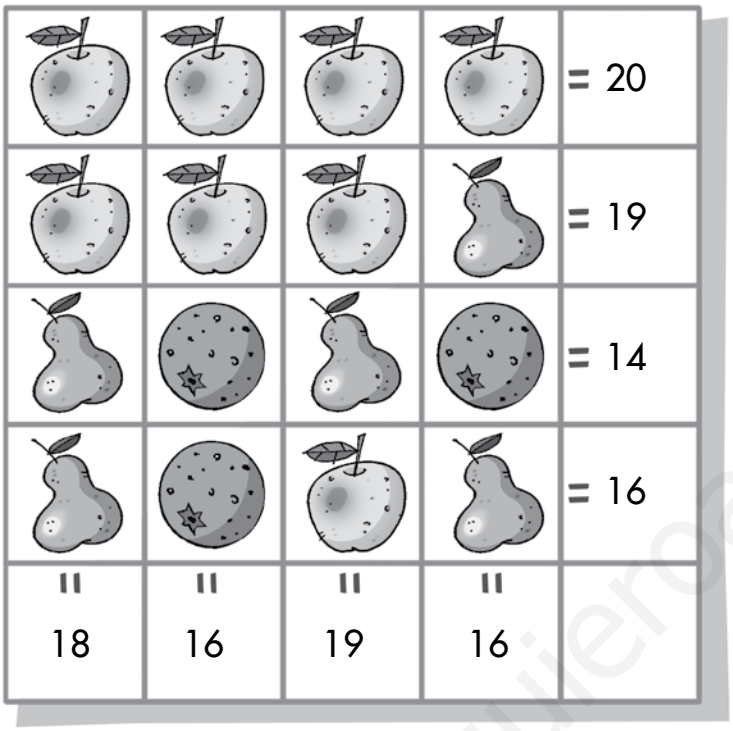

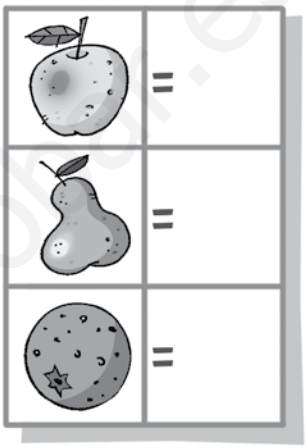

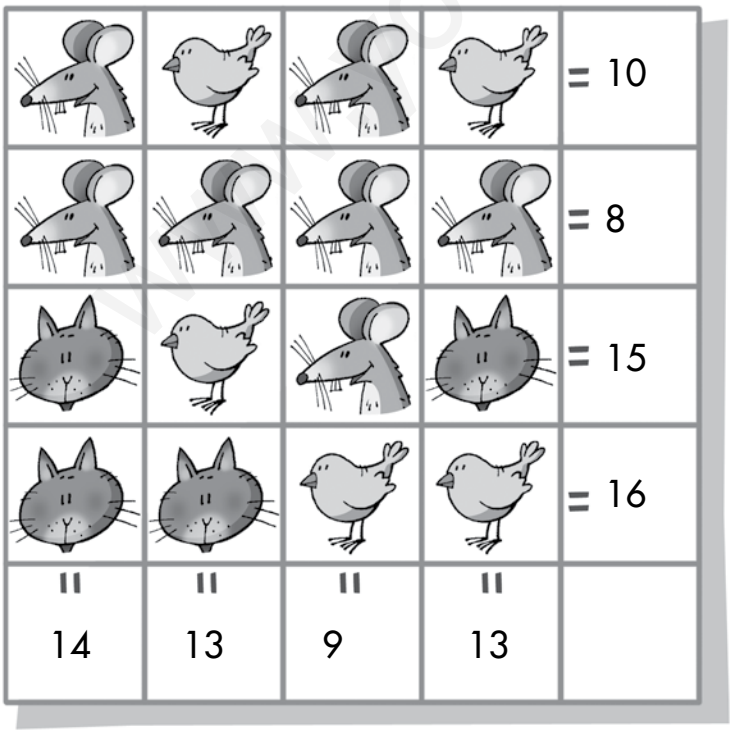

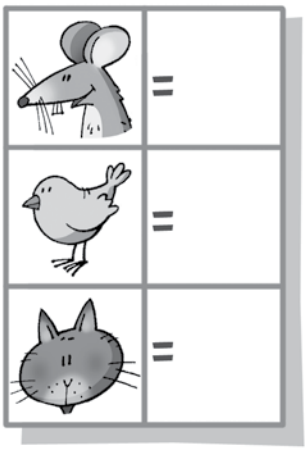

¿Qué valor tiene cada figura?

© GRUPO ANAYA, S.A., Matemáticas 3.º Educación Primaria. Material fotocopiable autorizado.

www.yoquieroaprobar.es