PROBLEMAS DE VECTORES

1. Representa en el plano los vectores: v= (2,3), u= (-1,2), w= 3451.

2.)Cuales son las componentes del vector de módulo 4 y argumento 301?. Sol: $(2\sqrt{3},2)$

3.

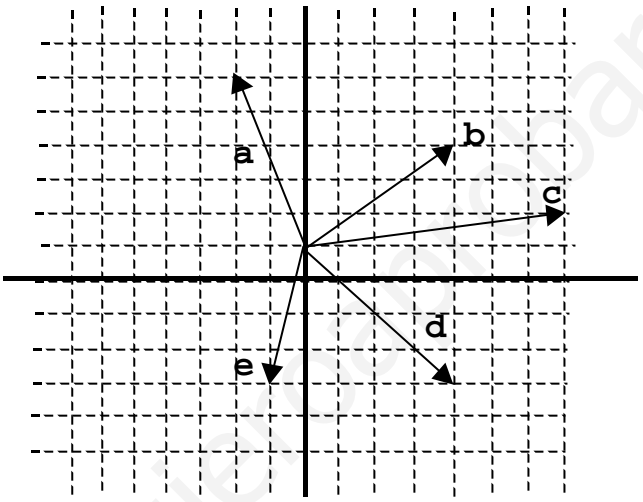

Escribe las componentes de los vectores de la figura:
Sol: a (-2,4); b (4,3); c (7,1); d (4,-4); e (-1,-4)

4.

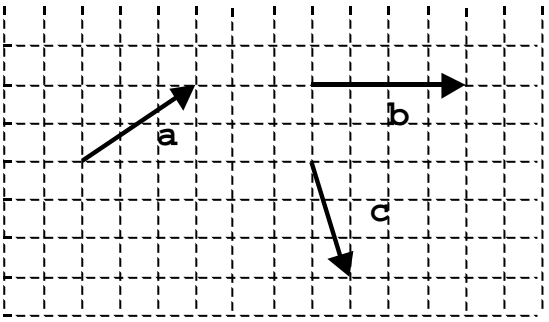

Dados los vectores a y b de la figura. Calcula: a) a+ b; b) a-b+ c; c) 2a; d) 2a-b.
Sol: a) (7,2); b) (0,-1); c) (6,4); d) (2,4)

5.)Cuál es el módulo y el argumento del vector $(1, \sqrt{3})$?. Sol: 2601

6. Calcula x para que el vector u= (1/3,x) sea unitario. Sol: x= "$2\sqrt{2}/3$

www.yoquieroaprobar.es

7. ¿Qué ángulo forman los vectores u= (-3,1) y v= (4,-3)?. Sol: 152,31

8.

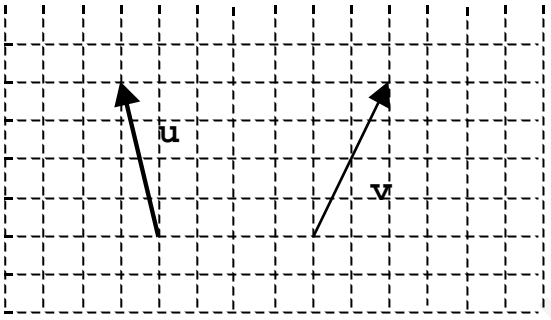

Halla el producto escalar de los vectores u y v de la figura. Determina el ángulo que forman: Sol: 14; 40,61

9. Hall a.b sabiendo que a= (1,-2) y |b|= 4 y que el ángulo que forman es de 60. Sol: $2\sqrt{5}$

10. ¿Como es el ángulo que forman los vectores (2,1) y (6,10)? ¿Agudo u obtuso?. Sol: Agudo

11. Dados los puntos A (2,1); B (6,3); C (7,1) y D (3,-1). Demostrar que el polígono ABCD es rectángulo y calcula su perímetro y su área. Sol: P= $6\sqrt{5}$; A= 10

12. Calcular los cosenos directores del vector (-6,8). Sol: -3/5, 4/5

13. ¿Cuál es la proyección del vector (3,2) sobre el vector (5,-1)?. Sol: $\sqrt{26}/2$

14. Dados los vectores u= (2,1) y v= (0,2). Calcula el módulo del vector v+ u. Sol: $\sqrt{13}$

15. Encuentra un vector ortogonal al vector (3,4) y que sea unitario. Sol: " (-4/5,3/5)

16. Calcula x para que los vectores (3,-x) y (-4,2) sean ortogonales. Sol: x= -6

17. Si v= (3,-1) y u= (-2,2). Calcula: a) v+ u; b) |v+ 2u|; c) v∧u; d) cos (v,u). Sol: a) (1,1); b) $\sqrt{10}$; c) -8; d) $-2/\sqrt{5}$

18. Los puntos A (-1,-2); B (1,1) y C (4,0) son los vértices de un paralelogramo, calcula las coordenadas del otro vértice. Sol: (2,-3)

19. Un perro intenta cruzar a nado un río perpendicularmente a él. Si es capaz de nadar con una velocidad de 6 m/seg y la corriente del río lleva una velocidad de 6 m/seg. ¿Cuál es el la resultante de la composición de esos dos movimientos? ¿Cuál es su dirección?. Sol: (3,6); 63,41

www.yoquieroaprobar.es

20. Di cuales de los siguientes vectores son unitarios: a) (0,-1); b) ($\sqrt{2}$/2,- $\sqrt{2}$/2); c) (1/2,1/2). Sol: a) Sí; b) Sí; c) No

21. Completa los siguientes vectores de modo que sean unitarios: a) (0'6,..); b) (..,1/2). Sol: a) (0'6,0'8); b) ($\sqrt{3}$/2,1/2)

22. Halla un vector unitario asociado al (5,-12). Sol: (5/13,-12/13), (-5/13,12/13)

23. Escribe un vector unitario de la misma dirección y sentido que (4,2). Sol: ($2/\sqrt{5}$,$1/\sqrt{5}$)

24. Halla un vector unitario de misma dirección y distinto sentido que (4,-3). Sol: (-4/5,3/5)

25. Escribe vectores ortogonales al vector (-3,1) tales que: a) Su primera componente sea 2; b) Que su segunda componente sea 4; c) Que sea unitario. Sol: a) (2,6); b) (4/3,4); c) ($1/\sqrt{10}$,$3/\sqrt{10}$)

26. Dados los vectores v= (3,-4) y u= (6,k), Calcula k para que: a) sean paralelos; b) sean perpendiculares. Sol: a) k= -8; b) k= 9/2

27.

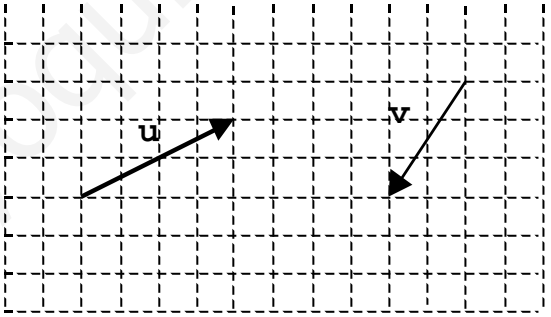

Dados los vectores u y v de la figura adjunta. Halla: a) Producto escalar de u por v; b) ángulo que forma u con v; c) |3u-v|. Sol: a) -16; b) 172,871; c) 17

28. Halla las componentes del vector u que sea perpendicular a v = (-3,6) y que: a) Su primera componente sea 2; b) Su módulo sea 1. Sol: a) (2,1); b) ($2/\sqrt{5}$,$1/\sqrt{5}$)

29. Calcula el vértice D de un paralelogramo ABCD, sabiendo que A= (0,2); B= (1,3) y C= (4,2). Sol: D(3,1)

30. Representa los vectores: a= 4_{30_1}; b= (3,-2); c= 2_{90_1}; d= (-2,4).

31. Calcula la resultante de las fuerzas F_1= (1,2) y F_2= (3,-6). Represéntala gráficamente. Sol: (4,-4)

32. Escribe el vector c= (5,-1) como combinación lineal de a= (2,1) y b= (-1,3). Represéntalo gráficamente. Sol: (2,-1)

www.yoquieroaprobar.es

33. a))Son los vectores a= (-3,2) y b= (1,1) linealmente dependientes?. b))Y a= (-3,6) y b= (2,-4)?. Sol: a) No; b) Sí

34. Calcula y representa gráficamente el vector c definido por c= 2a-3b. en el que a= (2,1) y b= (1,-2). Sol: (1,8)

35.)Qué coordenadas debe tener un punto P para que PQ-2PR= 0, siendo Q(1,2) y R(-2,3)?. Sol: (-5,4)

36. Los vectores u= (0,1) y v= (1,-2),)forman un plano?. Expresa los vectores a= (3,2) y b= (-2,1) como combinación lineal de u y v. Sol: (8,3), (-3,-2)

37.)Cuáles son las componentes del vector u que cumple la igualdad: a-2b-u= 0, siendo a= (-2,1) y b(3,-1)?. Sol: (-8,3).

38. Calcula el producto escalar de dos vectores u y v sabiendo que |u|= 4, |v|= 3 y que forman un ángulo de 601. Dibújalos. Sol: 6

39. Halla la proyección del vector (4,2) sobre el vector (1,2). Sol: $8/\sqrt{5}$

40. Dado un vector a= (-3,4), busca otro vector de módulo uno (unitario) y de la misma dirección que a. Sol: " (-3/5,4/5).

41. Determina un vector paralelo a a= (-4,3) y de módulo 10. Sol: " (-8,6).

42.)Qué ángulo forman las fuerzas F_1(3,9) y F_2(-3,1)?. Sol: 901

43. Calcula x para que el vector a= (-1,2) sea ortogonal a b= (3,x). Sol: x= 3/2

44. Se sabe que el producto escalar de dos vectores a y b, no nulos, es cero.)Qué se puede afirmar de la dirección de los vectores a y b?.
Sol: que son perpendiculares.

45. Busca un vector ortogonal a a= (1,-2) y de módulo $\sqrt{20}$. Sol: (4,2) ó (-4,-2).

46. Si el ángulo que forman dos vectores es obtuso,)Qué signo tiene el producto escalar?. Sol: negativo.

47. Calcula el ángulo que forma cada una de las siguientes parejas de vectores: a) (3,1) y (-6,-2); b) (3,2) y (4,-6); c) (2,1) y (3,-2); d) (1,0) y (1,1). Sol: a) 1801; b) 901; c) 60115'; d) 451

48. Determina el valor de x para que el producto escalar de a= (x,2) y b= (1,-3) sea igual a 2. Sol: x= 8

49. Calcula x para que el ángulo que formen a= $(3\sqrt{3},3)$ y b= (x,2) sea de 601. Sol: x= 0

50. Halla las coordenadas de cierto vector x, sabiendo que forma un ángulo de 451 con a= (-2,-2) y un ángulo de 901 con b= (3,0). Sol: (0,y)

51. Calcula x para que a= (3,2) sea ortogonal a b= (x,-5). Sol: x= 10/3

www.yoquieroaprobar.es