Nombre y apellidos: .....

Curso: ..... **Fecha:** .....

Observación - Atención - Estructuración espacial

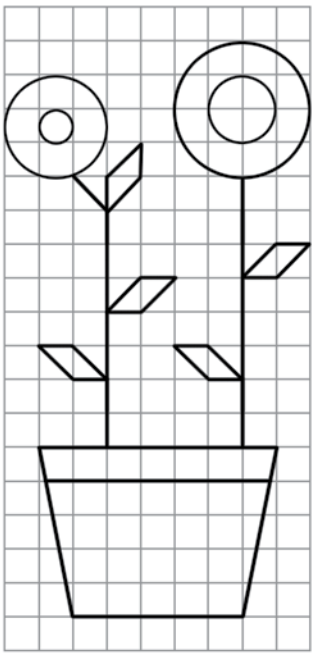

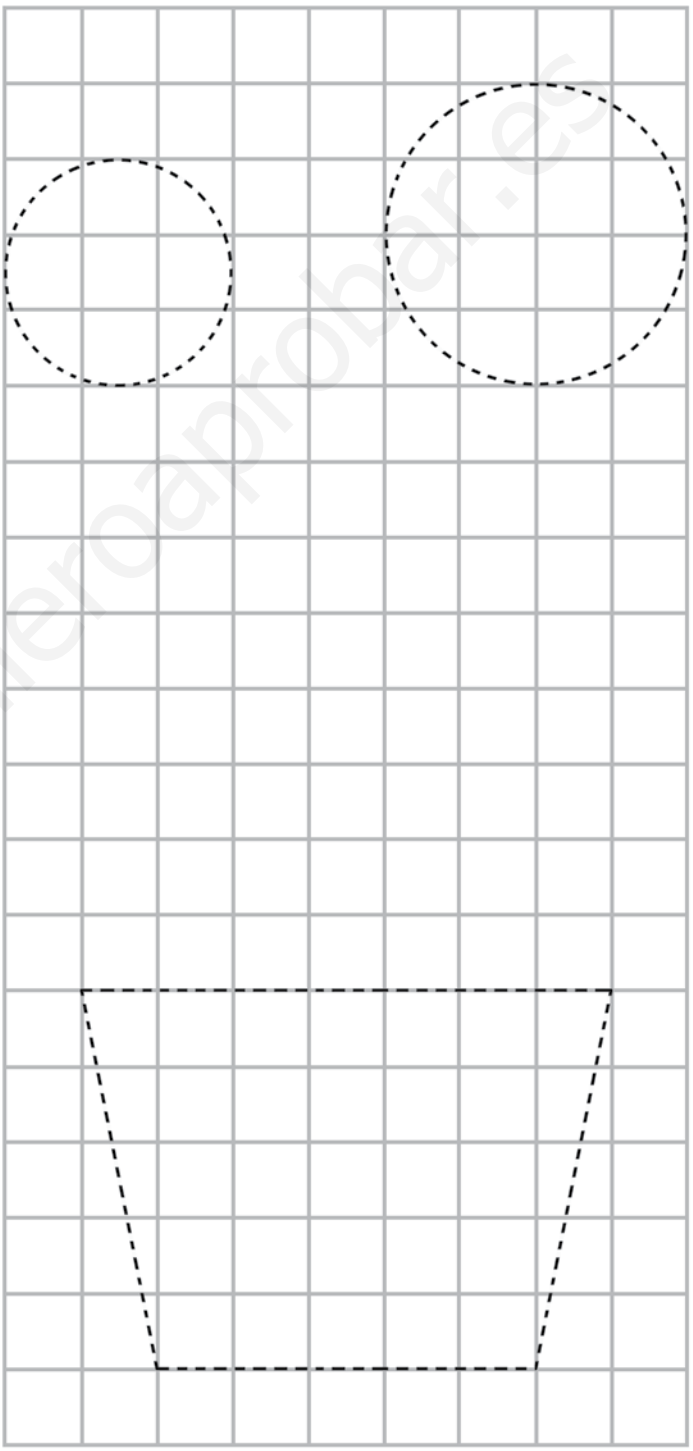

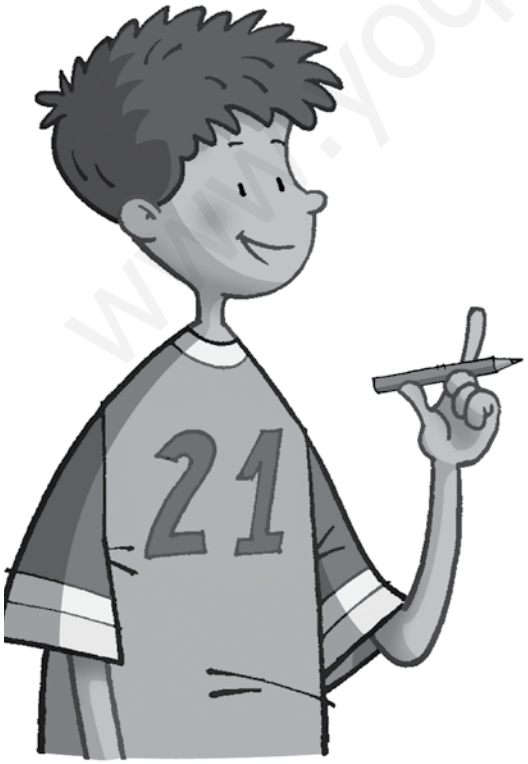

Amplía el dibujo de la maceta, con sus flores, en la cuadrícula grande.

www.yoquieroaprobar.es

© GRUPO ANAYA, S.A., Matemáticas 4.º Educación Primaria. Material fotocopiable autorizado.

Nombre y apellidos: .....

Curso: ..... **Fecha:** .....

Razonamiento lógico

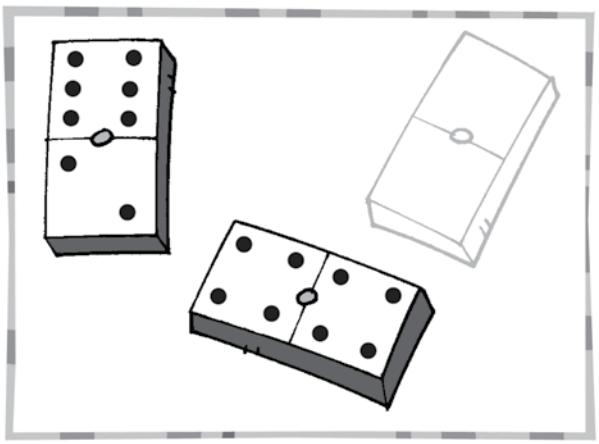

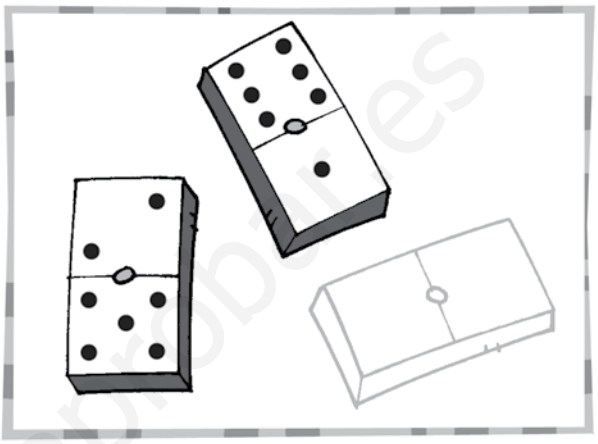

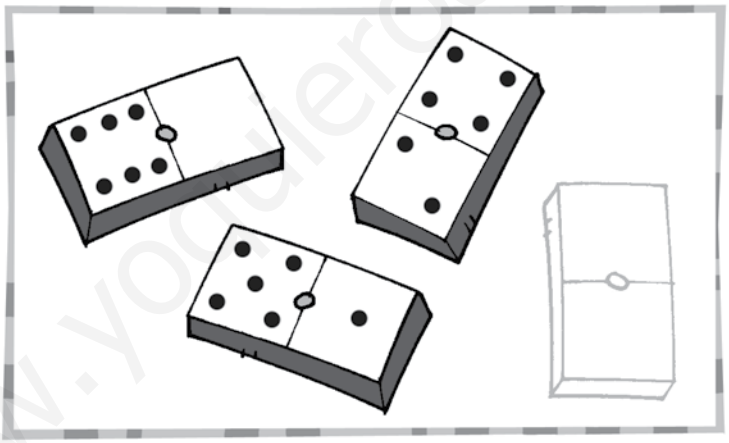

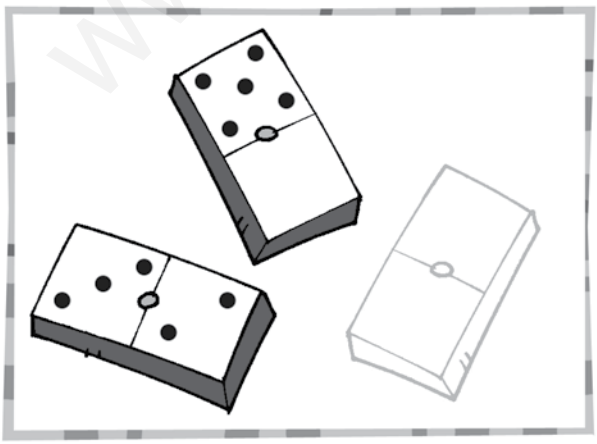

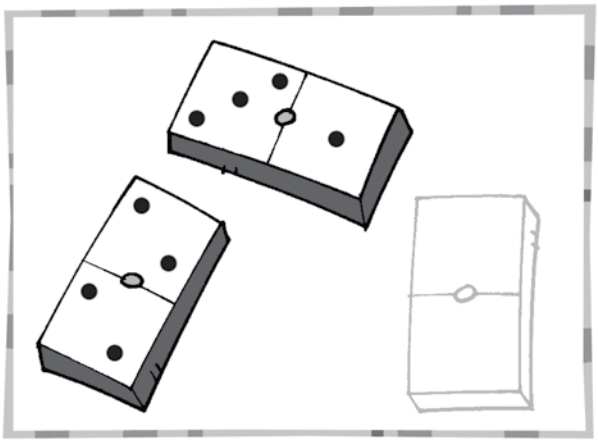

Completa la ficha que falta en cada grupo.

www.yoquieroaprobar.es

© GRUPO ANAYA, S.A., Matemáticas 4.º Educación Primaria. Material fotocopiable autorizado.

Nombre y apellidos: .....

Curso: ..... **Fecha:** .....

Estructuración temporal

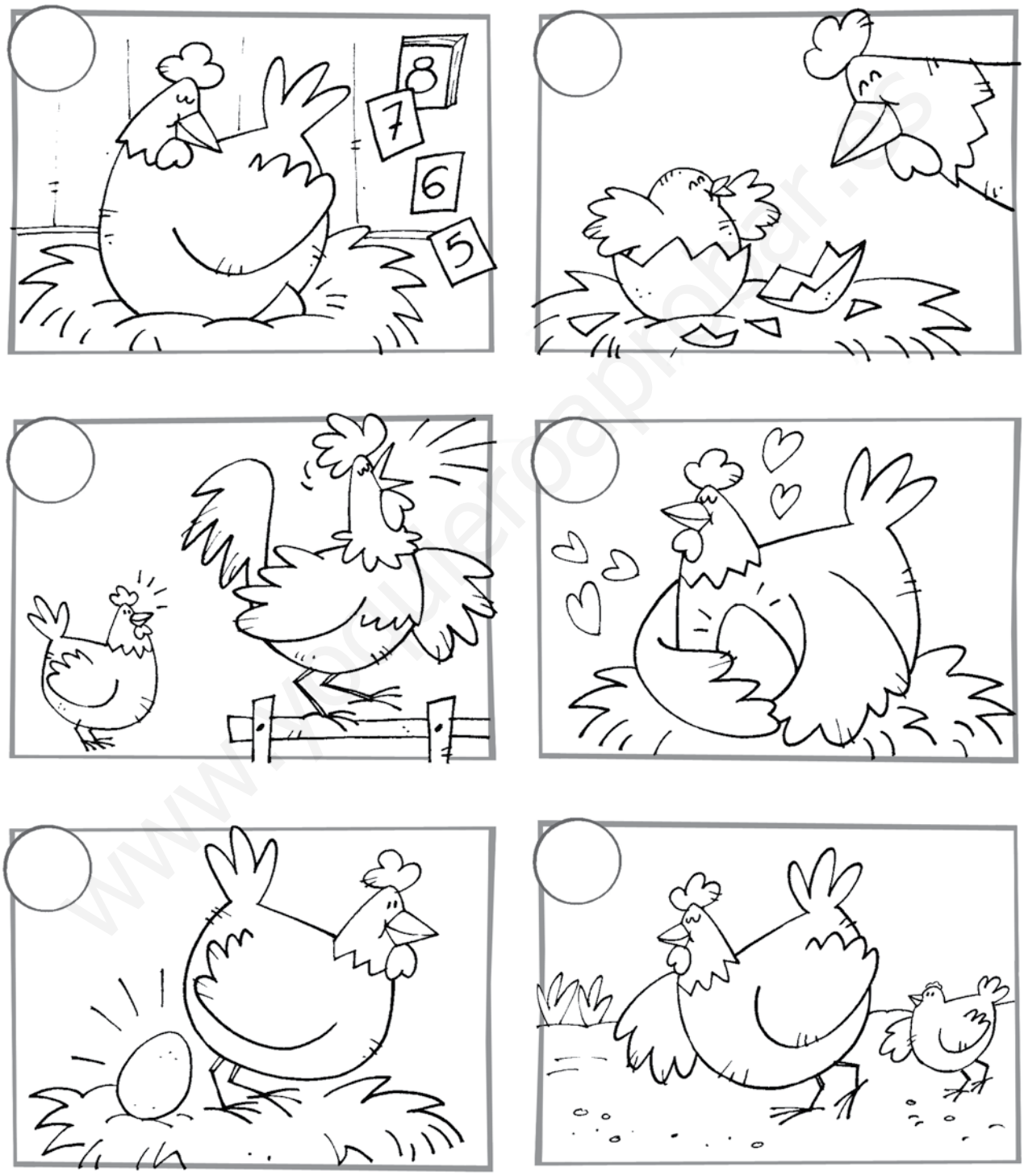

Colorea las viñetas y numéralas para ordenar la historia.

SUGERENCIA: También puedes recortar las viñetas y pegarlas, ordenadas, en una hoja.

© GRUPO ANAYA, S.A., Matemáticas 4.º Educación Primaria. Material fotocopiable autorizado.

Nombre y apellidos: .....

Curso: ..... **Fecha:** .....

Estructuración espacial

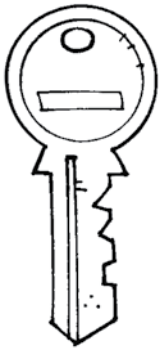

Colorea de rojo esta llave:

POSICIÓN A

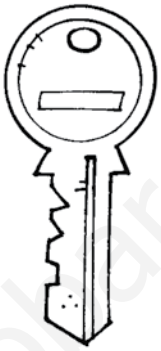

Colorea de azul esta otra:

POSICIÓN B

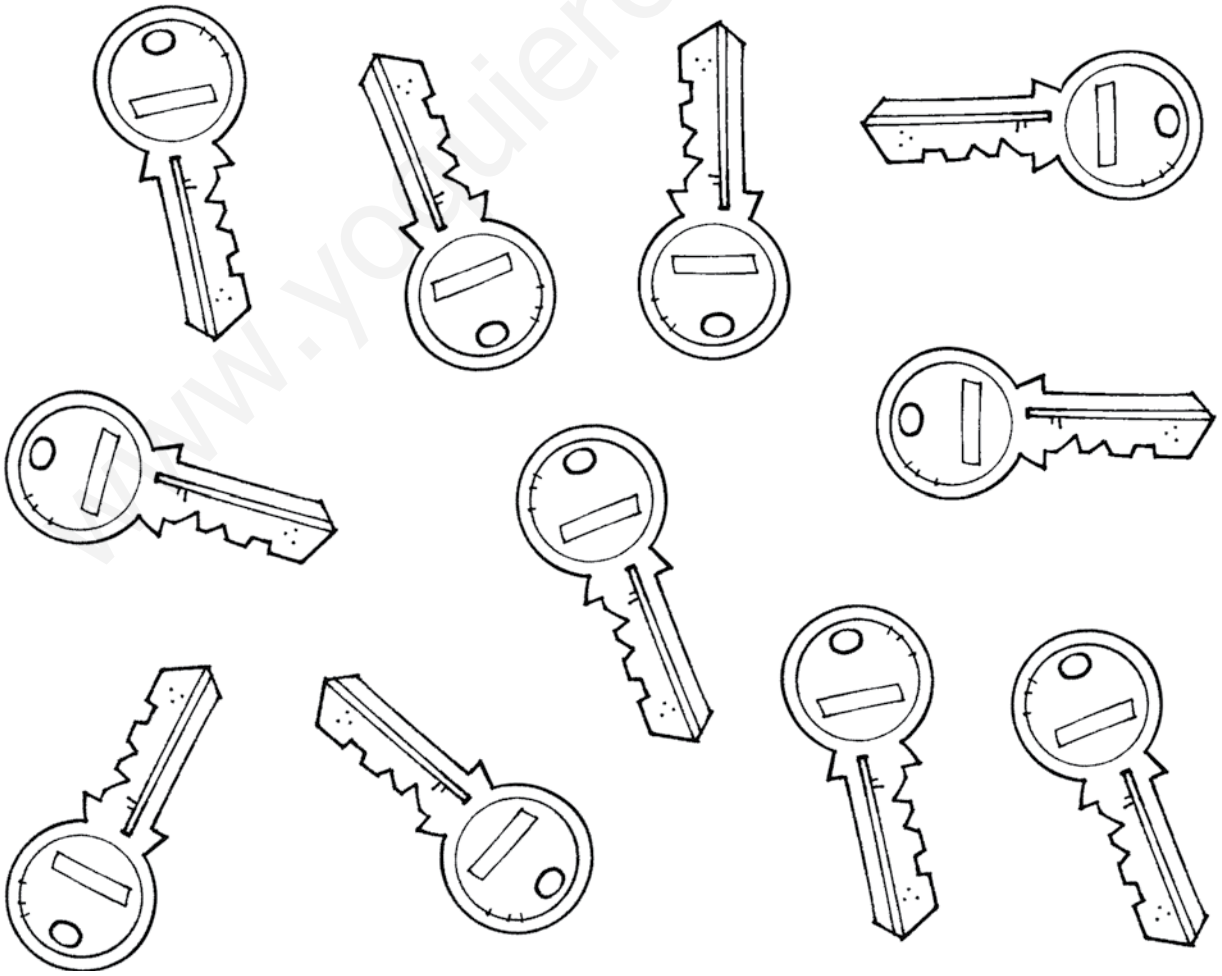

Observa que se trata de la misma llave con una cara de cada color. Ahora, colorea de rojo o de azul las llaves de abajo, según correspondan a la posición A o a la B.

www.yoquieroaprobar.es

© GRUPO ANAYA, S.A., Matemáticas 4.º Educación Primaria. Material fotocopiable autorizado.

Nombre y apellidos: .....

Curso: ..... **Fecha:** .....

Pensamiento lógico - Aritmogramas

Completa los números que faltan.

6	+		=	13
+		+		+
	+		=	
‖		‖		‖
	+	16	=	27

4	+		=	8
+		+		+
	+		=	8
‖		‖		‖
7	+		=	16

	+	21	=	45
+		+		+
	+		=	54
‖		‖		‖
50	+		=	99

8	+		=	20
+		+		+
	+		=	
‖		‖		‖
19	+		=	38

	+	35	=	68
+		+		+
	+		=	76
‖		‖		‖
70	+		=	144

11	+		=	39
+		+		+
	+		=	
‖		‖		‖
41	+		=	86

www.yoquieroaprobar.es

© GRUPO ANAYA, S.A., Matemáticas 4.º Educación Primaria. Material fotocopiable autorizado.

Nombre y apellidos: .....

Curso: ..... **Fecha:** .....

Pensamiento lógico

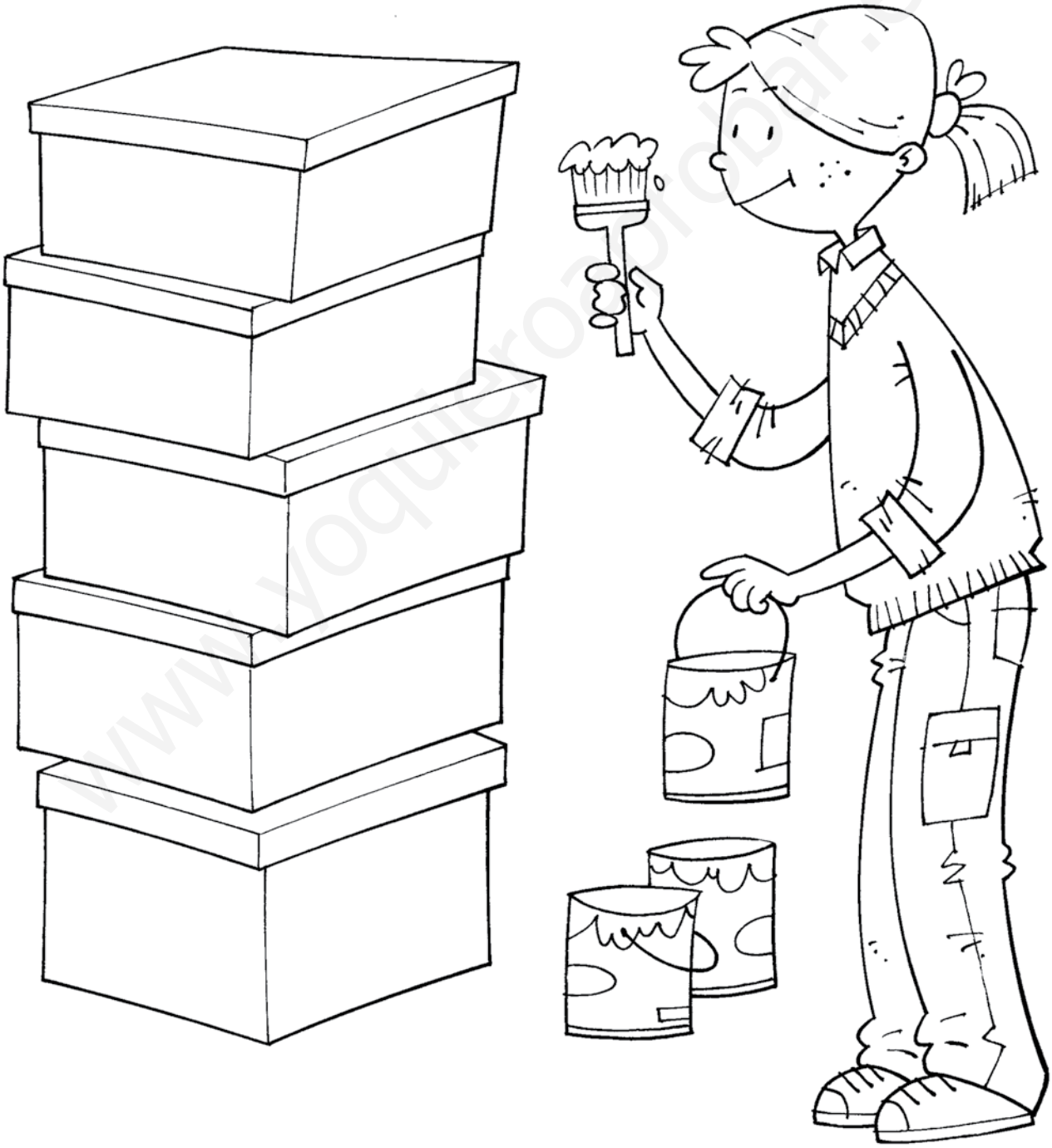

Colorea cada caja siguiendo estas orientaciones:

- La caja roja está entre la caja marrón y la caja azul.
- La caja verde es la segunda empezando por arriba.
- La caja amarilla y la caja marrón están en los extremos.

www.yoquieroaprobar.es

© GRUPO ANAYA, S.A., Matemáticas 4.º Educación Primaria. Material fotocopiable autorizado.

Nombre y apellidos: .....

Curso: ..... **Fecha:** .....

Observación - Atención - Estructuración espacial

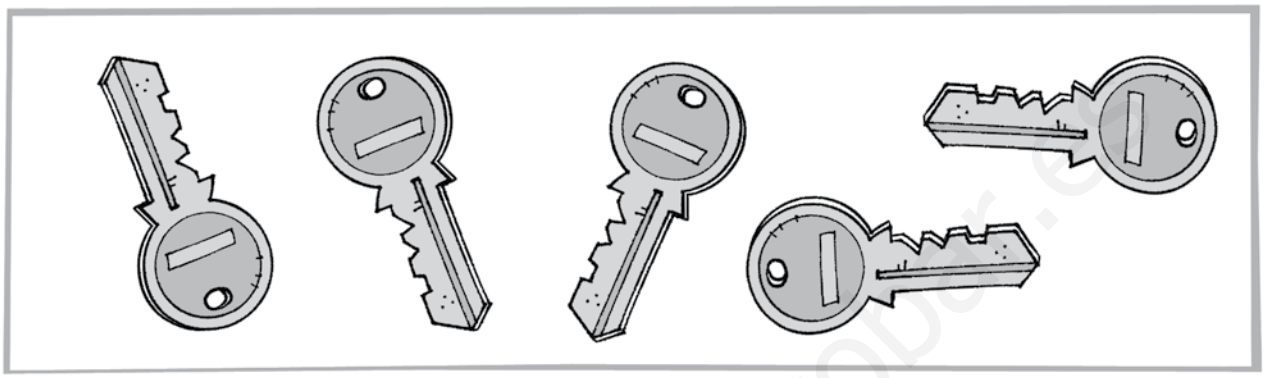

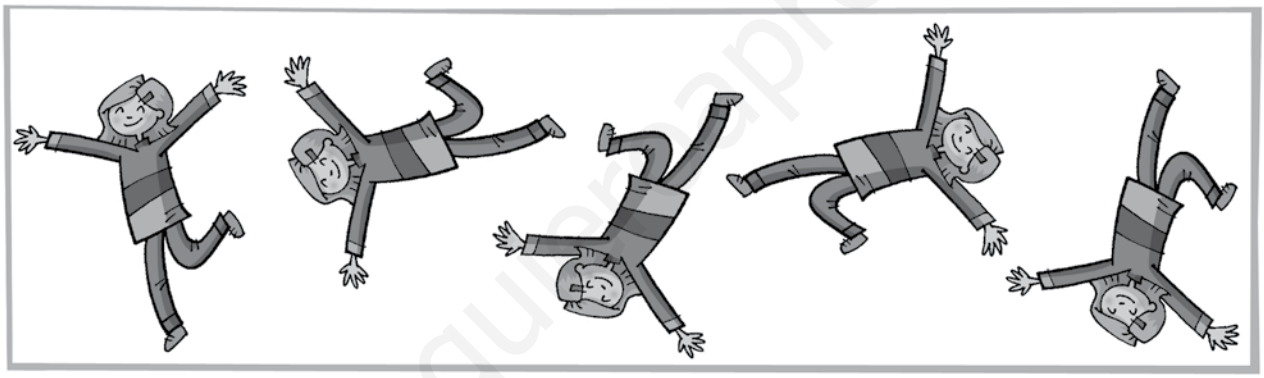

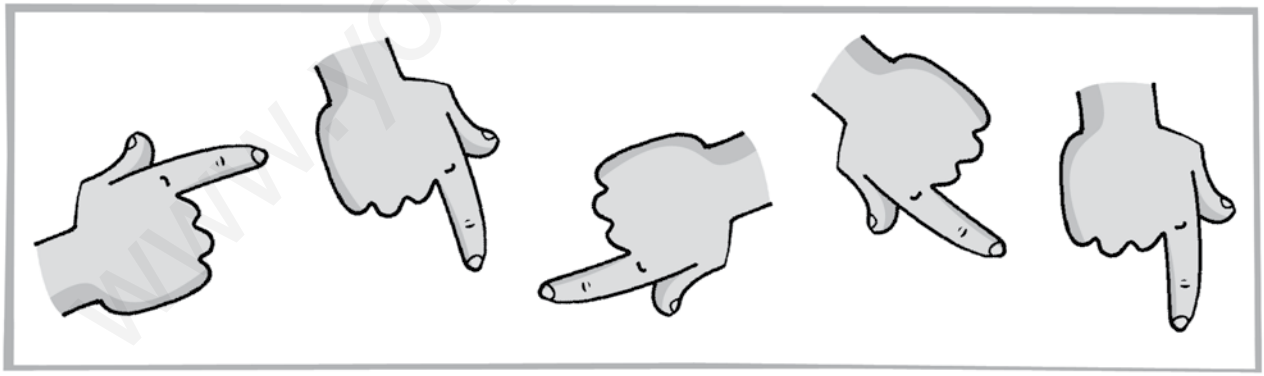

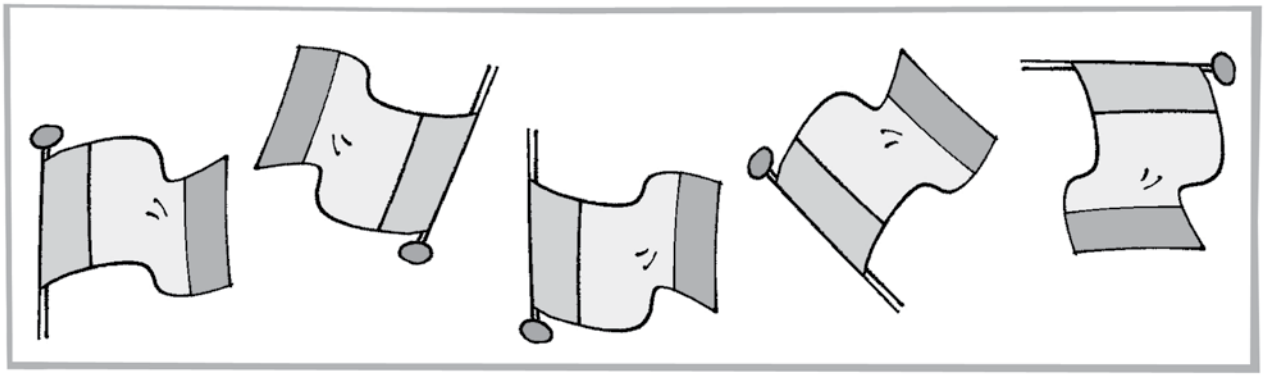

Rodea la figura que no es igual en cada fila.

www.yoquieroaprobar.es

© GRUPO ANAYA, S.A., Matemáticas 4.º Educación Primaria. Material fotocopiable autorizado.

Nombre y apellidos: .....

Curso: ..... **Fecha:** .....

Observación - Relación - Creación e identificación de códigos

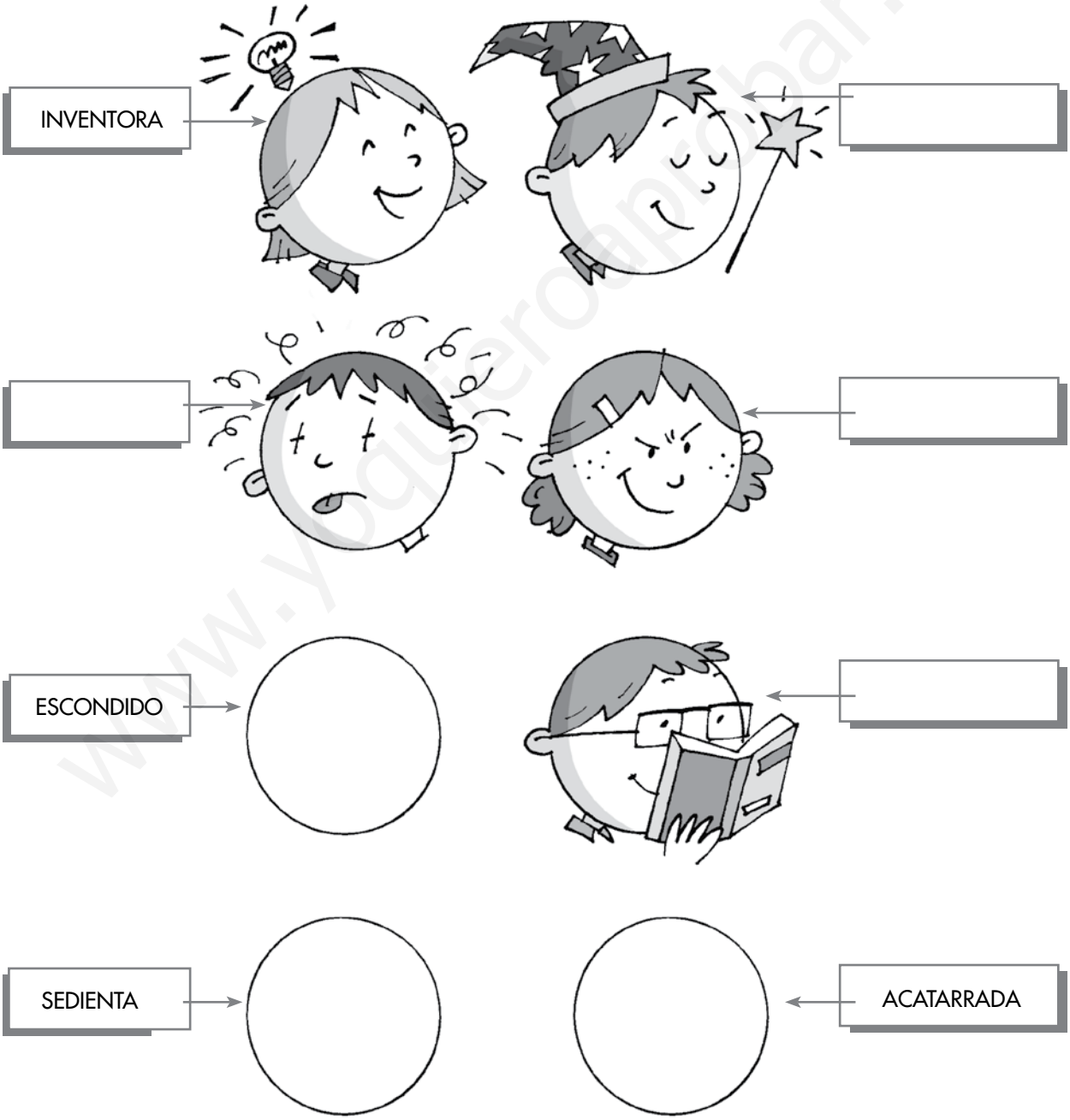

Coloca cada palabra en su lugar y completa los dibujos que faltan.

REVOLTOSA | ADIVINO | MAREADO | ESTUDIOSO

www.yoquieroaprobar.es

© GRUPO ANAYA, S.A., Matemáticas 4.º Educación Primaria. Material fotocopiable autorizado.

Nombre y apellidos: .....

Curso: ..... **Fecha:** .....

Observación - Atención - Lógica

Todos los objetos, menos uno, tienen una característica común. Observa y completa.

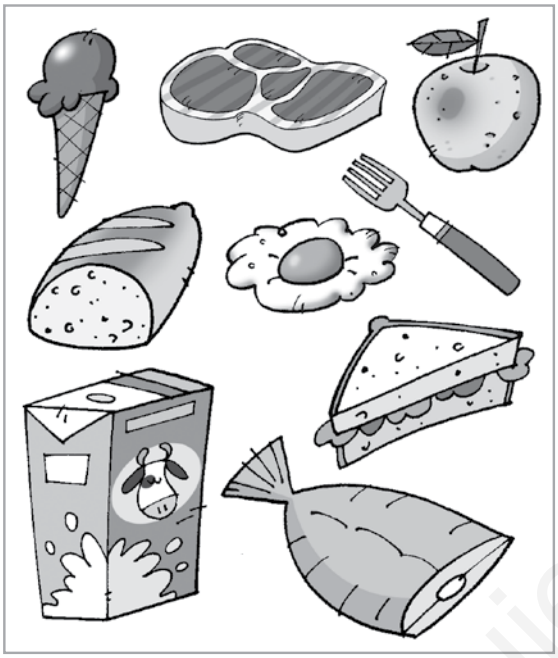

Característica común:

.....

Excepción:

Nombre: .....

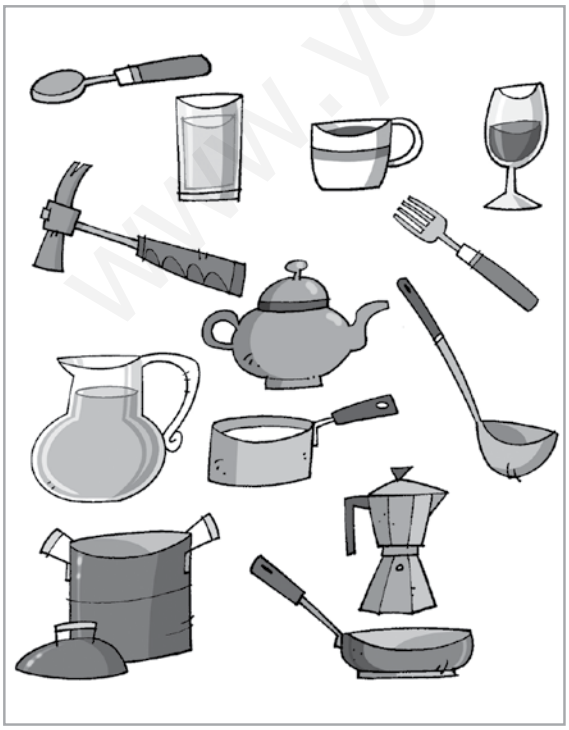

Característica común:

.....

.....

Excepción:

Nombre: .....

www.yoquieroaprobar.es

© GRUPO ANAYA, S.A., Matemáticas 4.º Educación Primaria. Material fotocopiable autorizado.

Nombre y apellidos: .....

Curso: ..... **Fecha:** .....

Pensamiento lógico

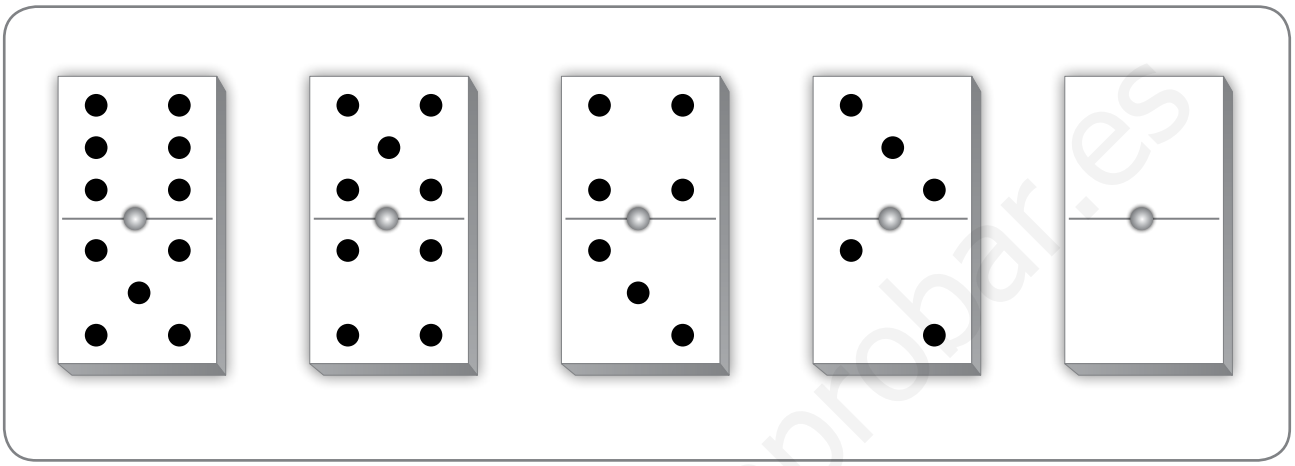

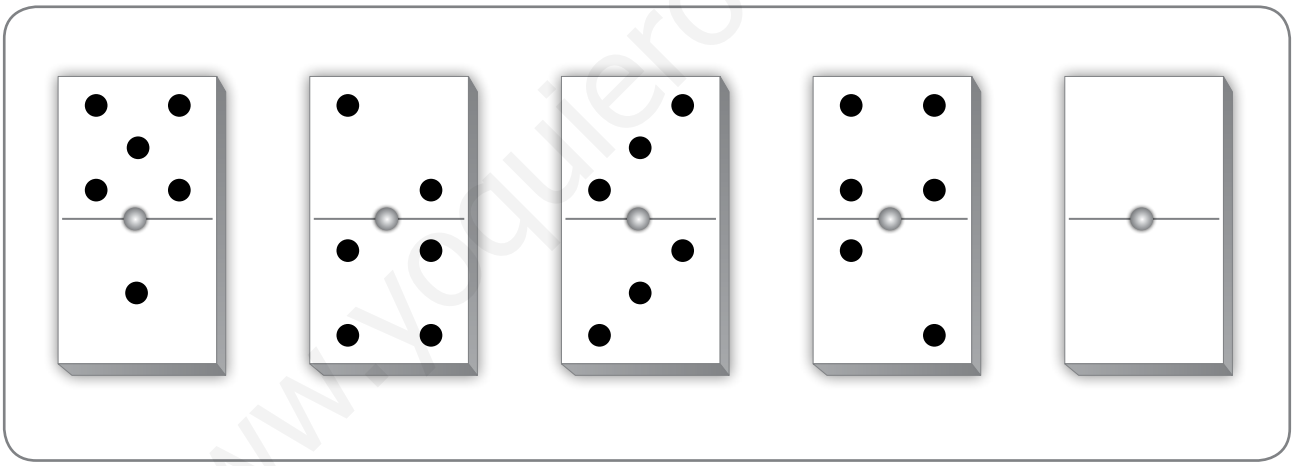

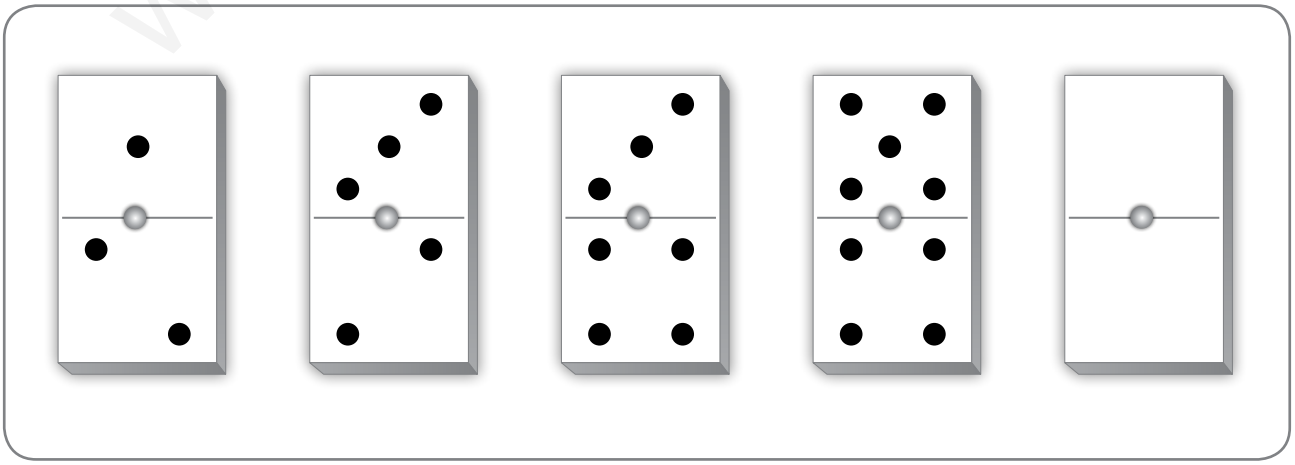

Dibuja los puntos de la última ficha de cada fila.

www.yoquieroaprobar.es

© GRUPO ANAYA, S.A., Matemáticas 4.º Educación Primaria. Material fotocopiable autorizado.

Nombre y apellidos: .....

Curso: ..... **Fecha:** .....

Estructuración temporal - Secuencia lógica

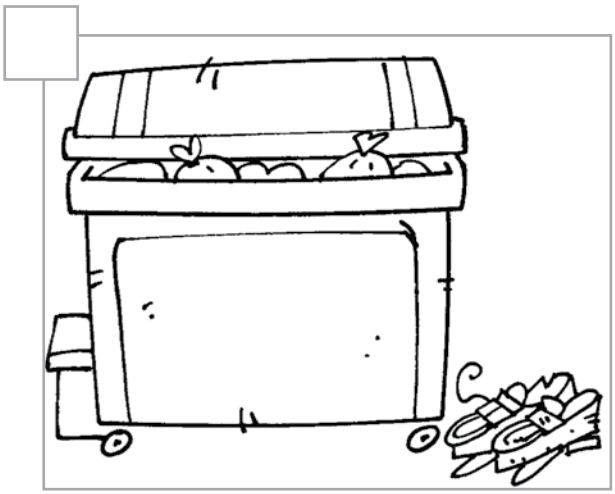

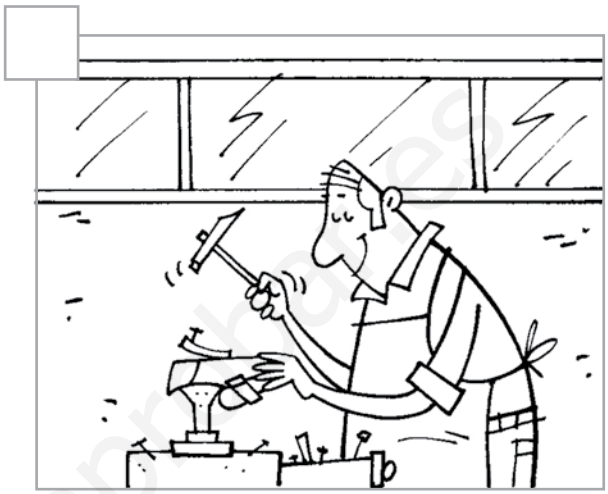

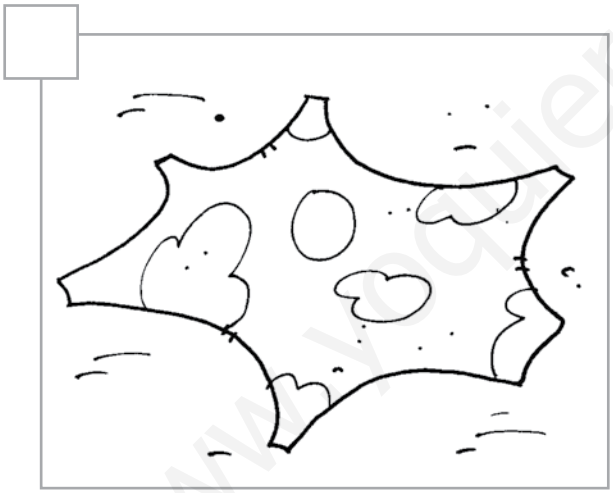

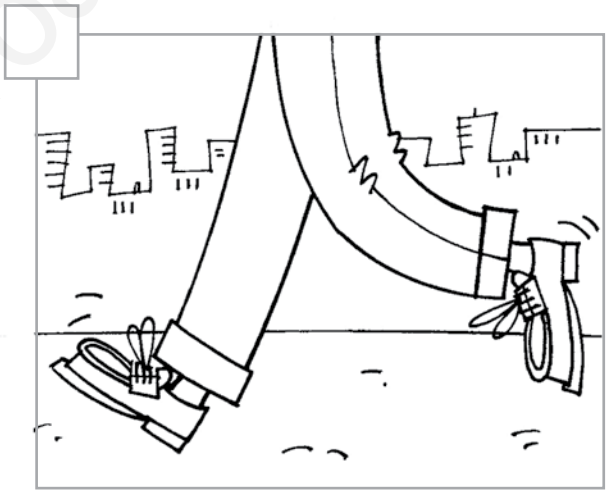

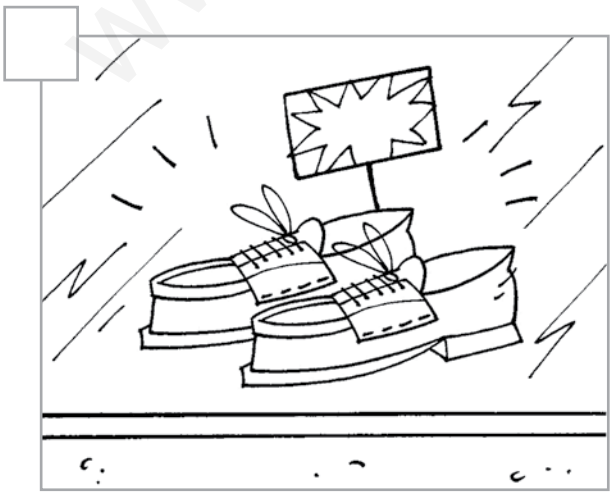

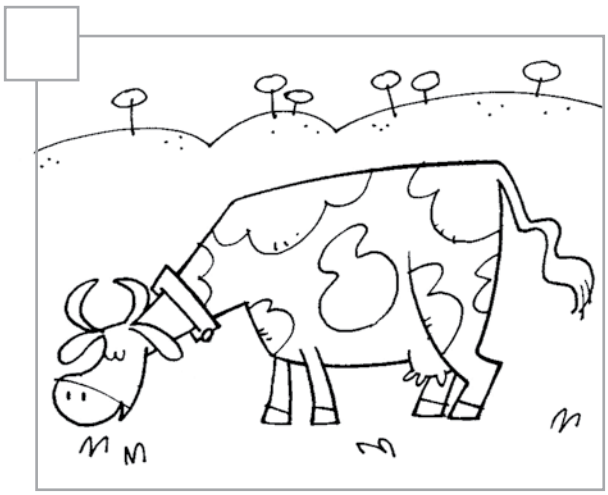

Colorea las viñetas y numéralas para ordenar la historia.

www.yoquieroaprobar.es

© GRUPO ANAYA, S.A., Matemáticas 4.º Educación Primaria. Material fotocopiable autorizado.

Nombre y apellidos: .....

Curso: ..... **Fecha:** .....

Observación - Atención - Estructuración espacial

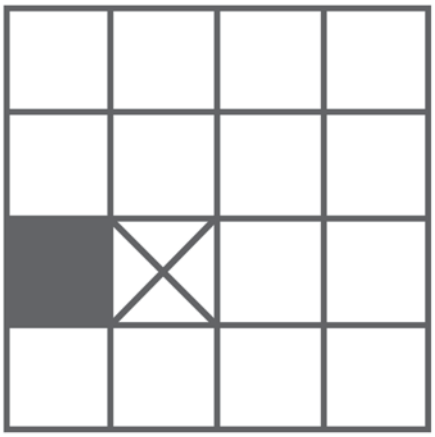

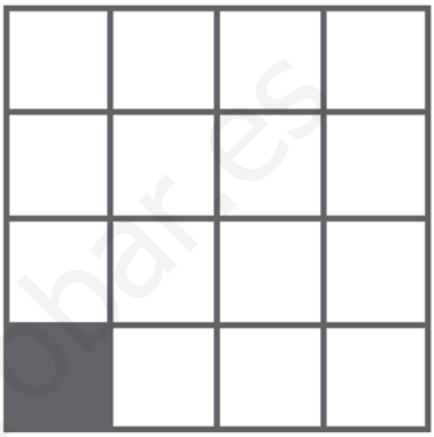

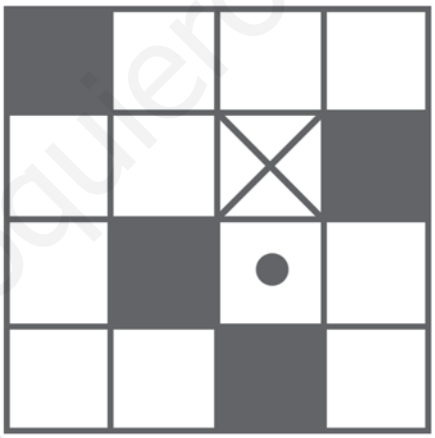

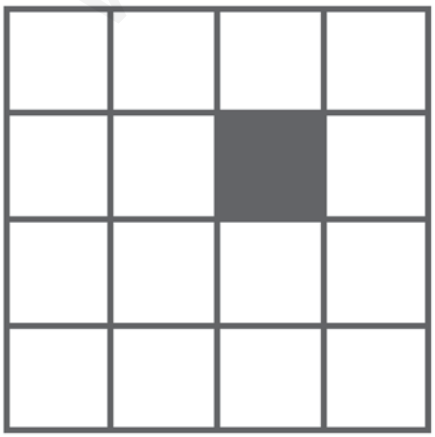

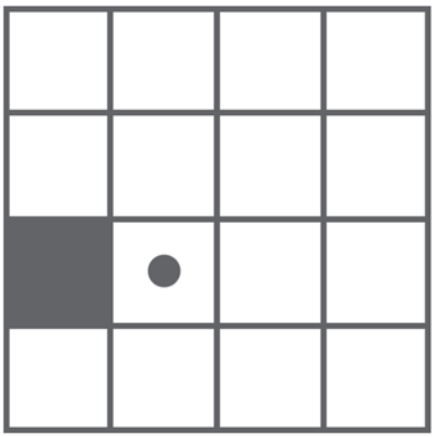

Completa estas cuadrículas para que sean iguales al modelo:

www.yoquieroaprobar.es

© GRUPO ANAYA, S.A., Matemáticas 4.º Educación Primaria. Material fotocopiable autorizado.

Nombre y apellidos: .....

Curso: ..... **Fecha:** .....

Pensamiento lógico - Percepción

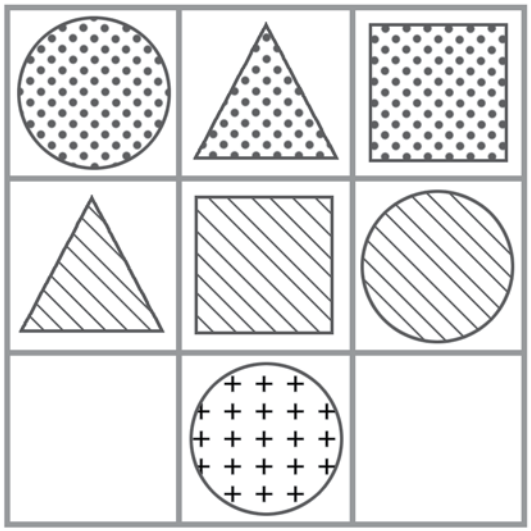

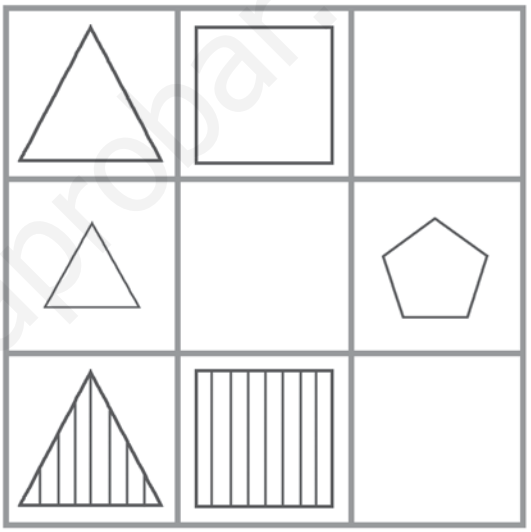

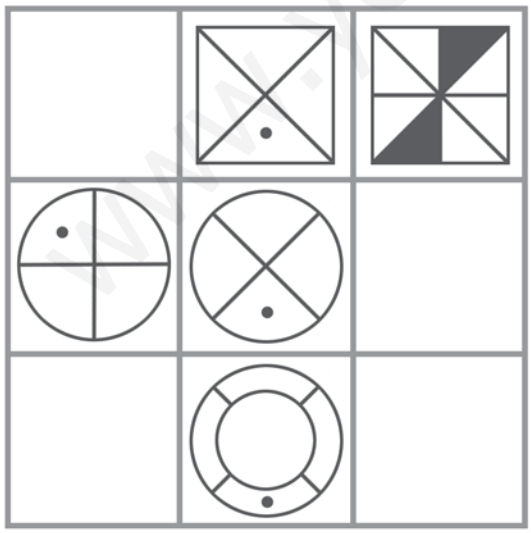

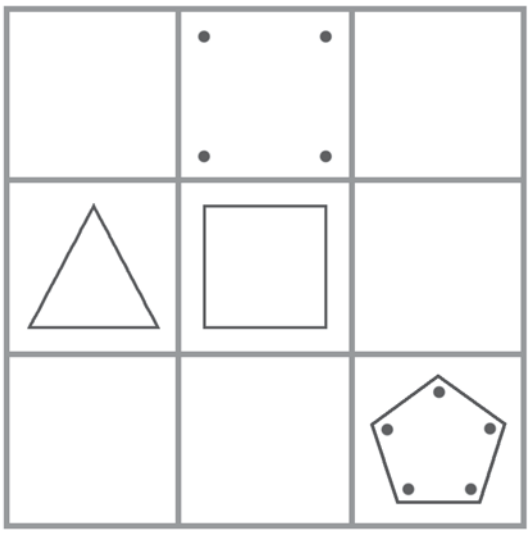

Dibuja las figuras que faltan.

www.yoquieroaprobar.es

© GRUPO ANAYA, S.A., Matemáticas 4.º Educación Primaria. Material fotocopiable autorizado.

Nombre y apellidos: .....

Curso: ..... **Fecha:** .....

Observación - Creatividad

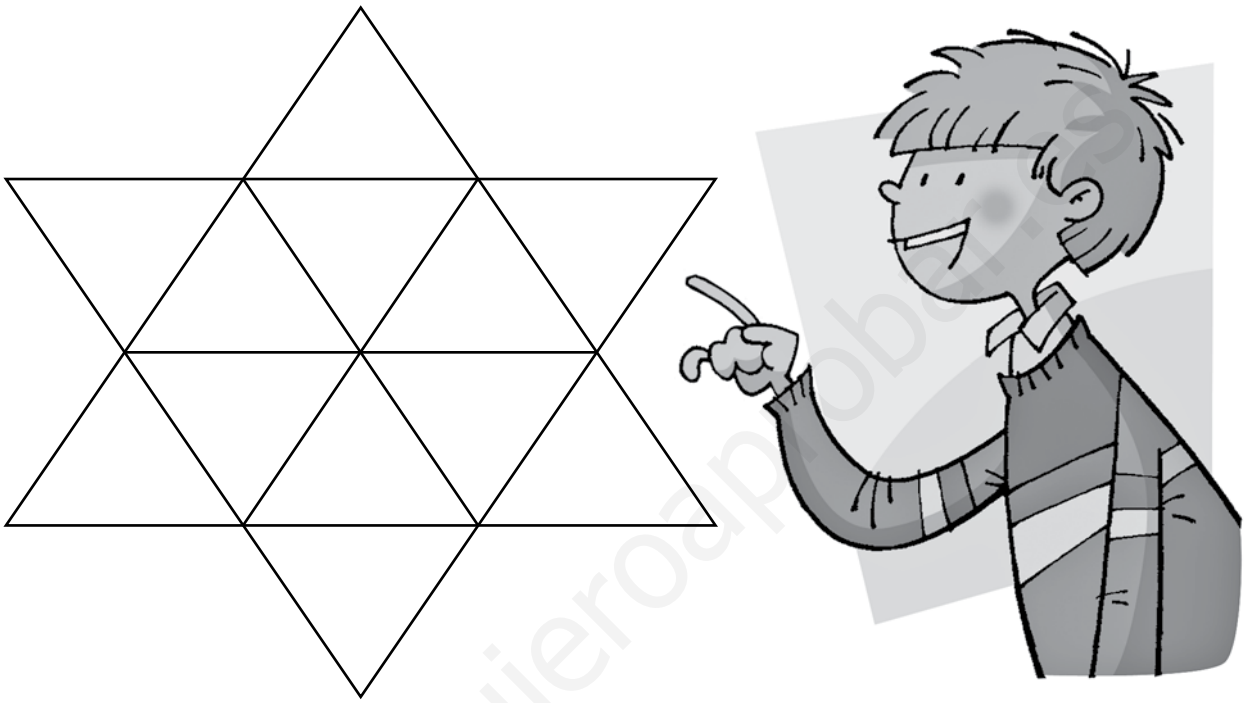

¿Cuántos triángulos hay en esta figura?:

.....

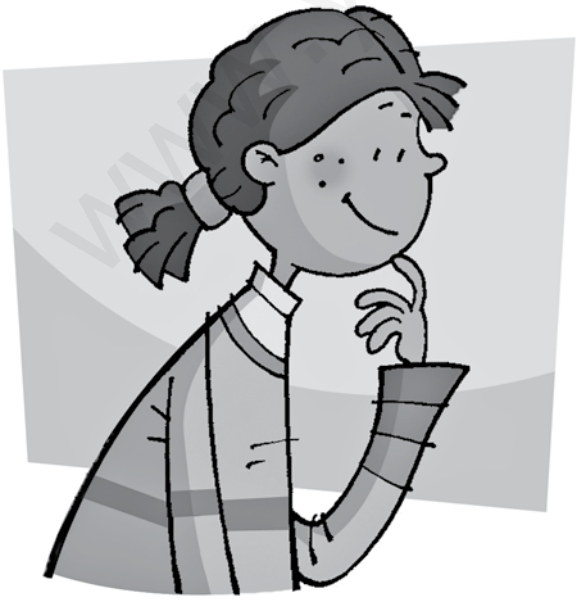

¿Cuántos cuadrados hay en esta figura?:

.....

© GRUPO ANAYA, S.A., Matemáticas 4.º Educación Primaria. Material fotocopiable autorizado.

Nombre y apellidos: .....

Curso: ..... **Fecha:** .....

Estructuración espacial

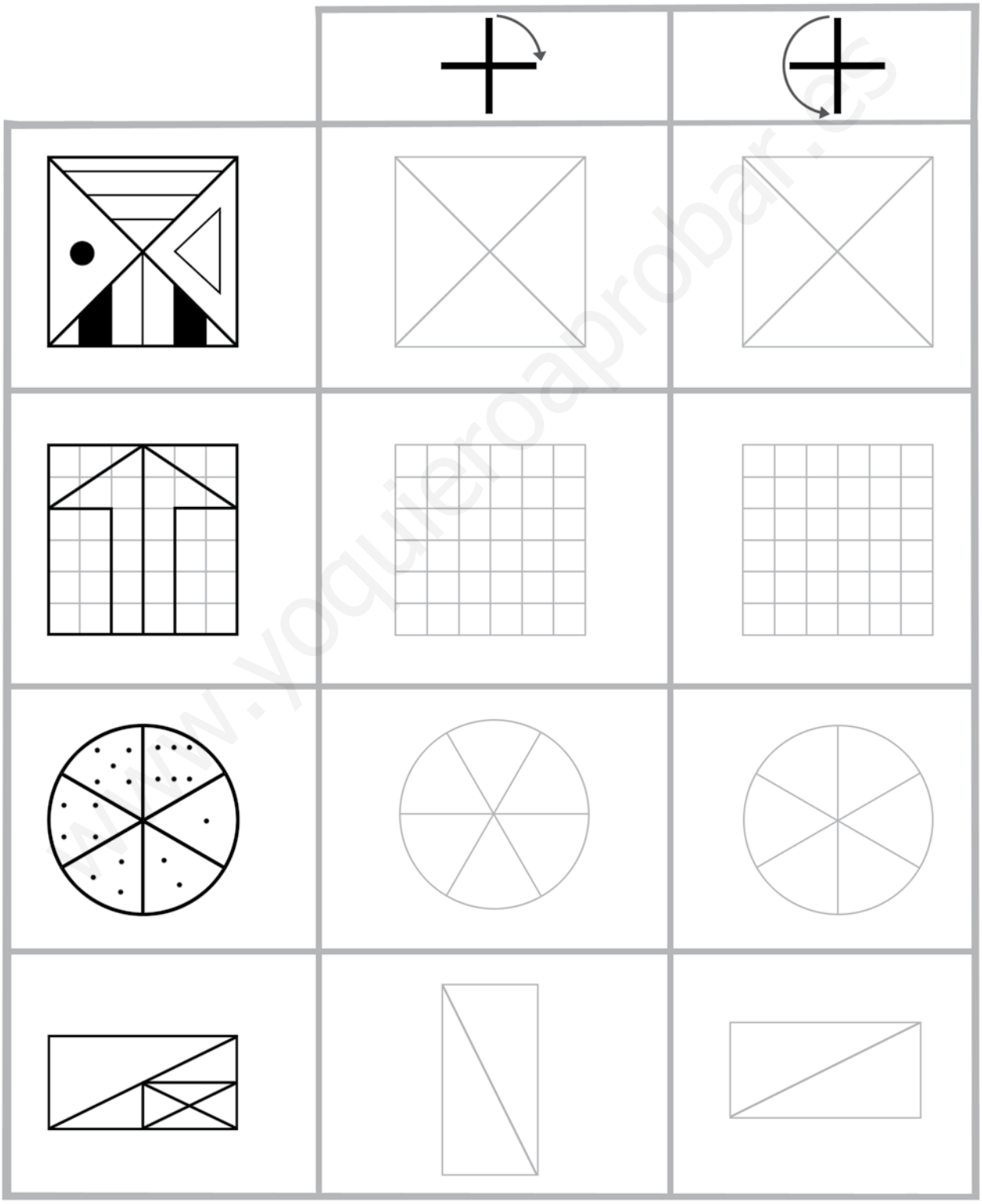

Dibuja las figuras después de girar, primero, un cuarto de vuelta y, luego, media vuelta en el sentido de la flecha.

www.yoquieroaprobar.es

© GRUPO ANAYA, S.A., Matemáticas 4.º Educación Primaria. Material fotocopiable autorizado.

Nombre y apellidos: .....

Curso: ..... **Fecha:** .....

Pensamiento creativo

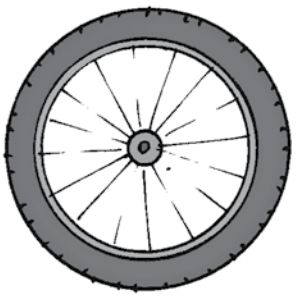

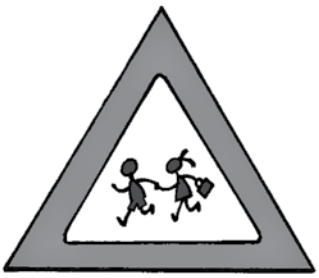

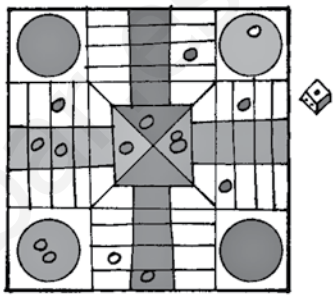

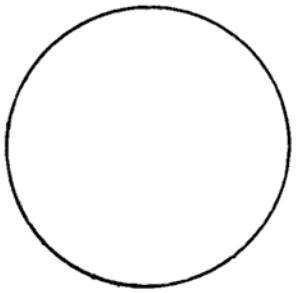

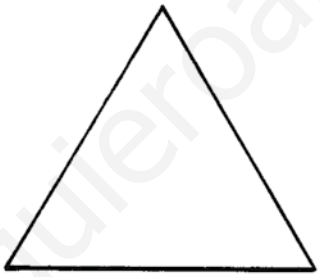

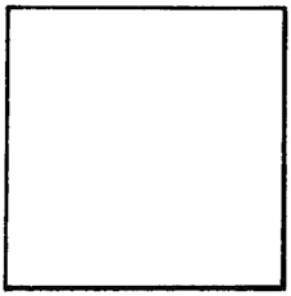

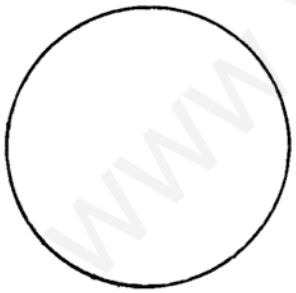

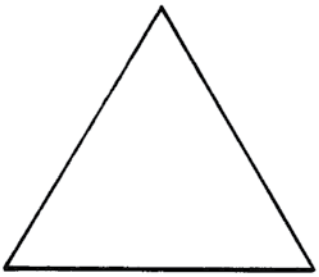

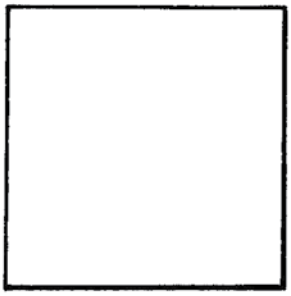

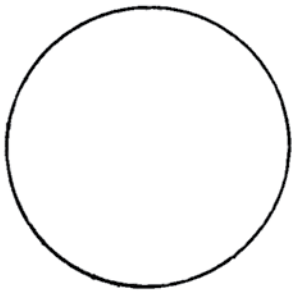

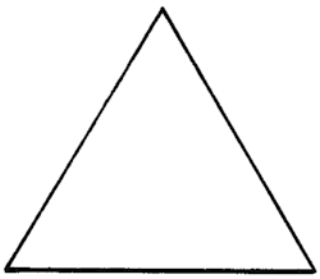

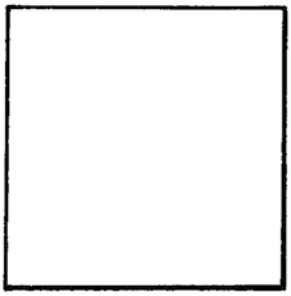

Con el primer círculo hago una rueda; con el primer triángulo hago una señal de tráfico, y con el primer cuadrado hago un tablero de parchís. ¿Serías capaz de hacer cosas diferentes con las figuras siguientes?

© GRUPO ANAYA, S.A., Matemáticas 4.º Educación Primaria. Material fotocopiable autorizado.

Nombre y apellidos: .....

Curso: ..... **Fecha:** .....

Pensamiento lógico

¿Qué valor tiene cada figura?

				= 16
				= 12
				= 26
				= 24
= 16	= 22	= 20	= 20	

				= 12
				= 22
				= 24
				= 22
= 24	= 16	= 20	= 20	

www.yoquieroaprobar.es

© GRUPO ANAYA, S.A., Matemáticas 4.º Educación Primaria. Material fotocopiable autorizado.

Nombre y apellidos: .....

Curso: ..... **Fecha:** .....

Observación - Atención - Estructuración espacial

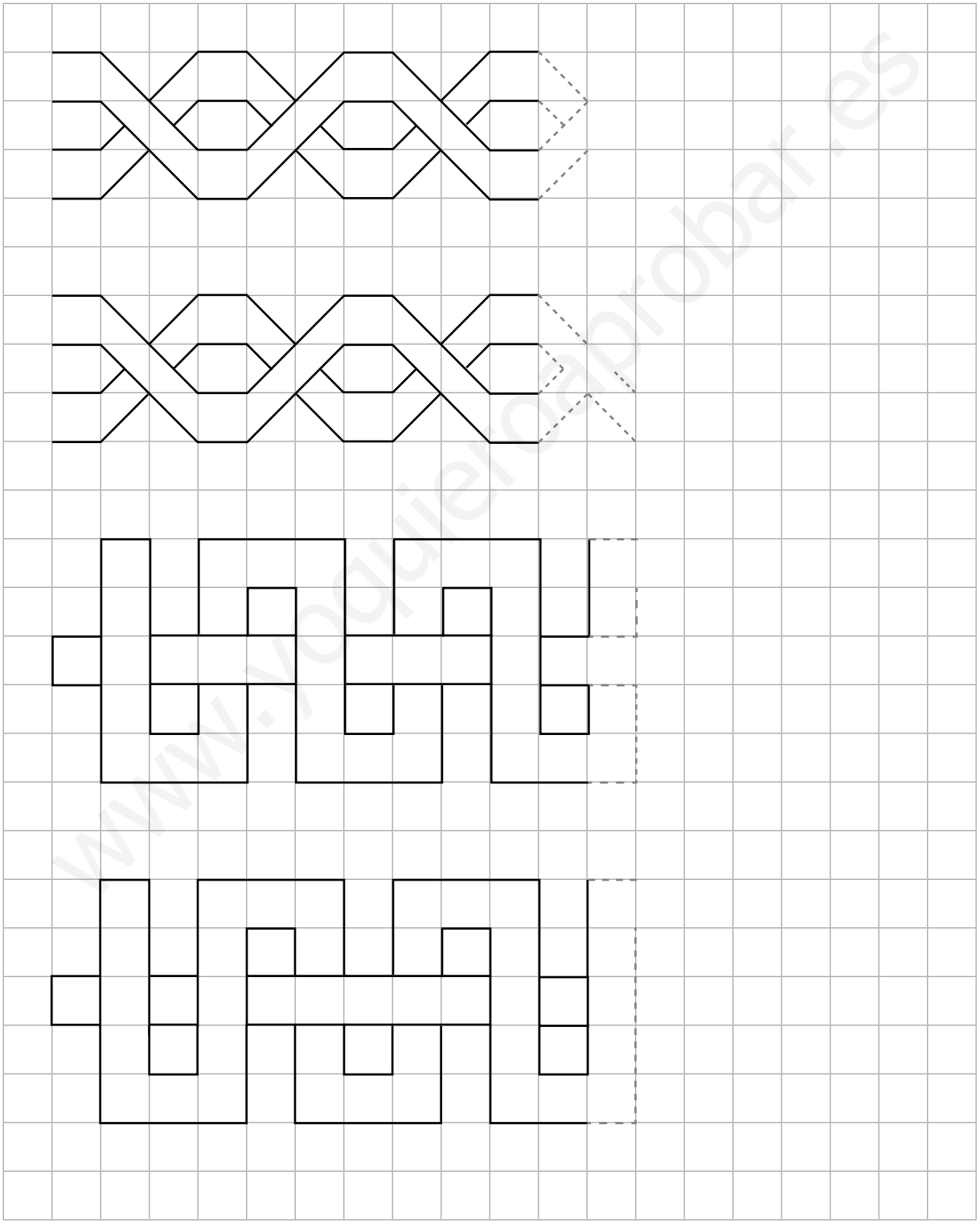

Continúa hasta el final cada pareja de cenefas y colorea cada una de un color.

www.yoquieroaprobar.es

© GRUPO ANAYA, S.A., Matemáticas 4.º Educación Primaria. Material fotocopiable autorizado.

Nombre y apellidos: .....

Curso: ..... **Fecha:** .....

Observación - Atención - Lógica

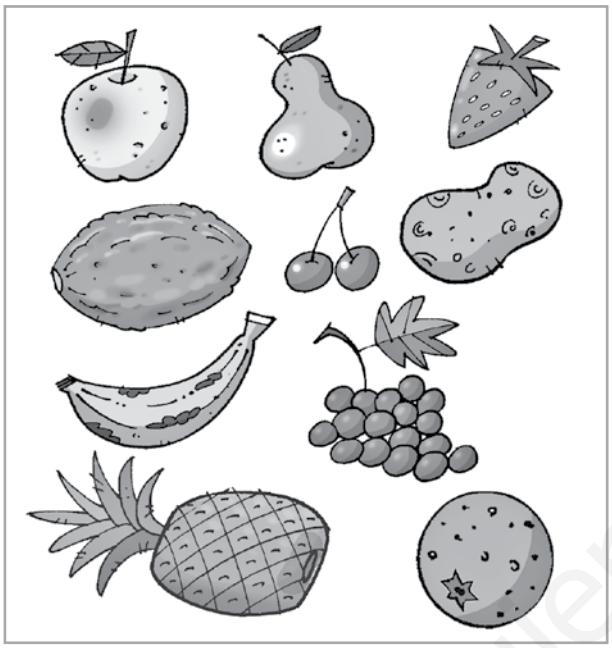

Todos los objetos, menos uno, tienen una característica común. Observa y completa.

Característica común:

.....

Excepción:

Nombre: .....

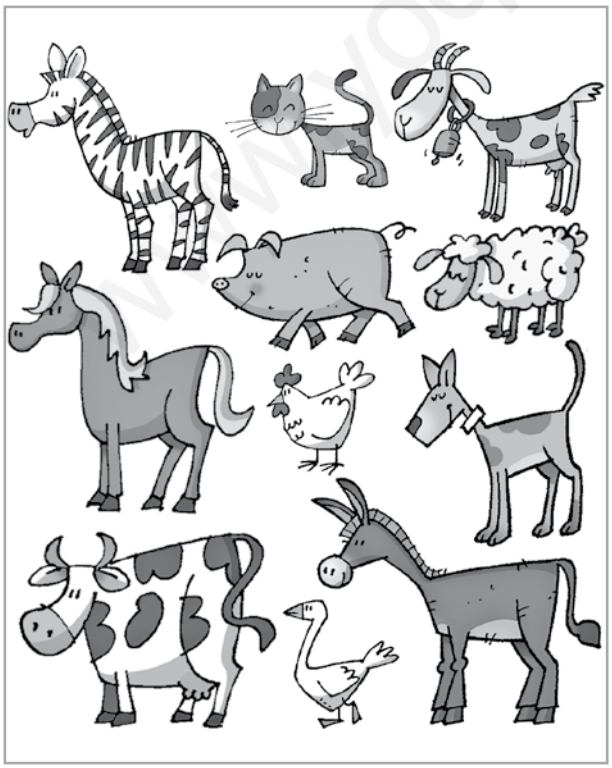

Característica común:

.....

.....

Excepción:

Nombre: .....

www.yoquieroaprobar.es

© GRUPO ANAYA, S.A., Matemáticas 4.º Educación Primaria. Material fotocopiable autorizado.

Nombre y apellidos: .....

Curso: ..... **Fecha:** .....

Pensamiento lógico

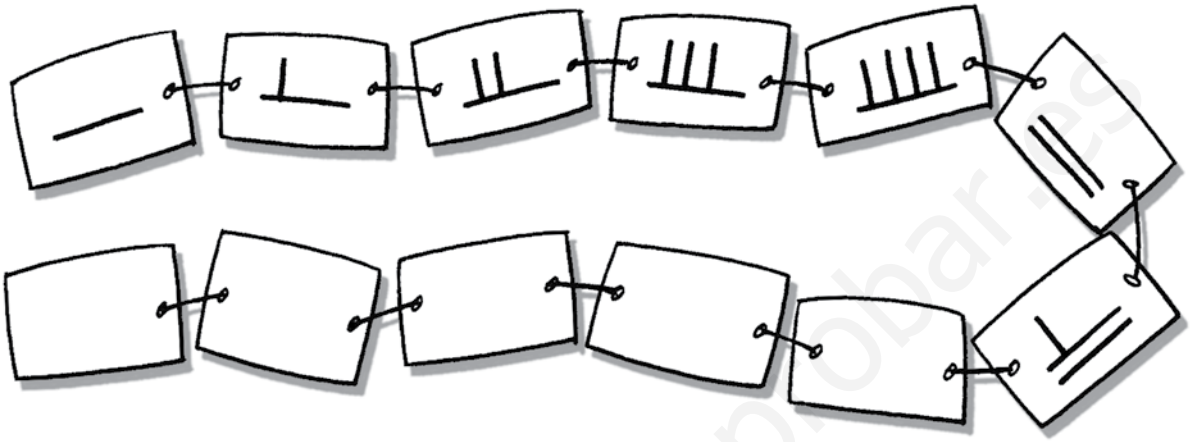

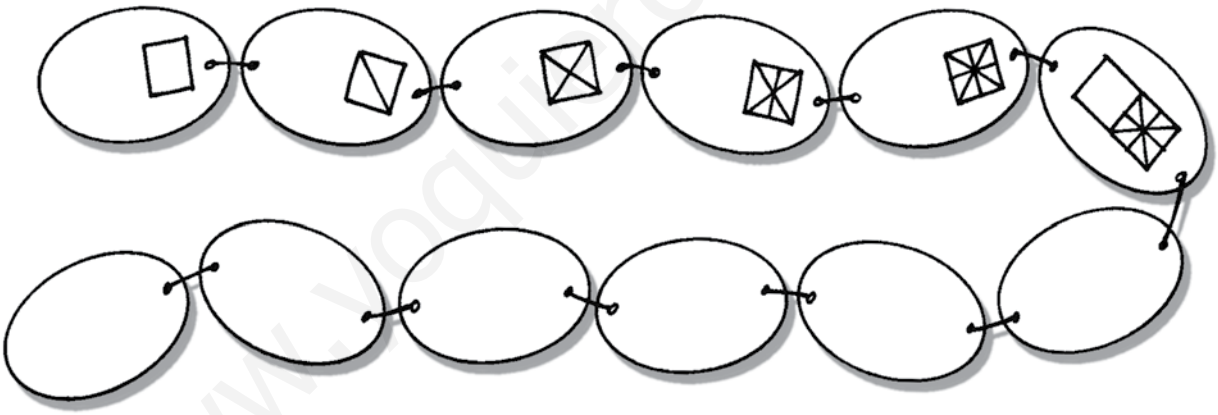

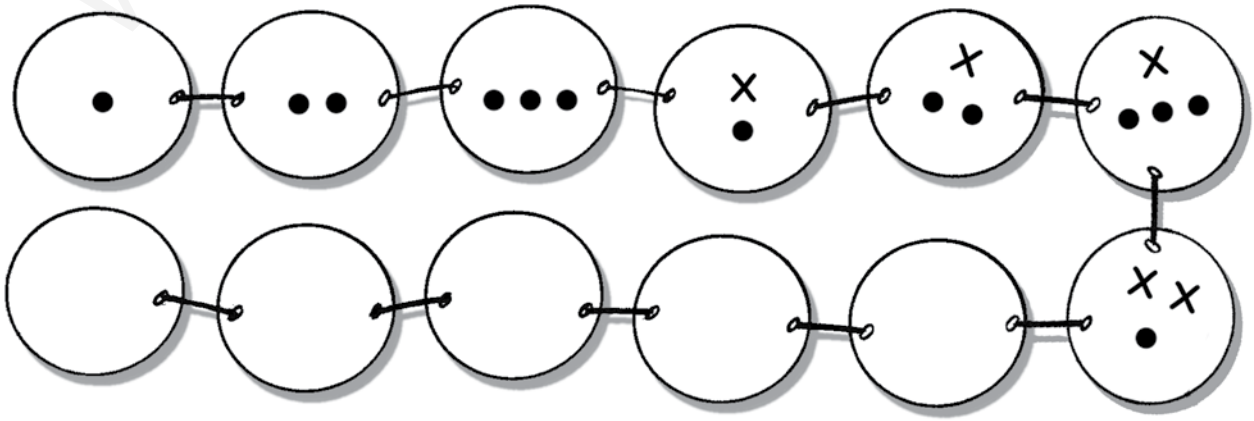

Completa los símbolos que faltan en cada cadena.

© GRUPO ANAYA, S.A., Matemáticas 4.º Educación Primaria. Material fotocopiable autorizado.

Nombre y apellidos: .....

Curso: ..... **Fecha:** .....

Observación - Atención - Percepción

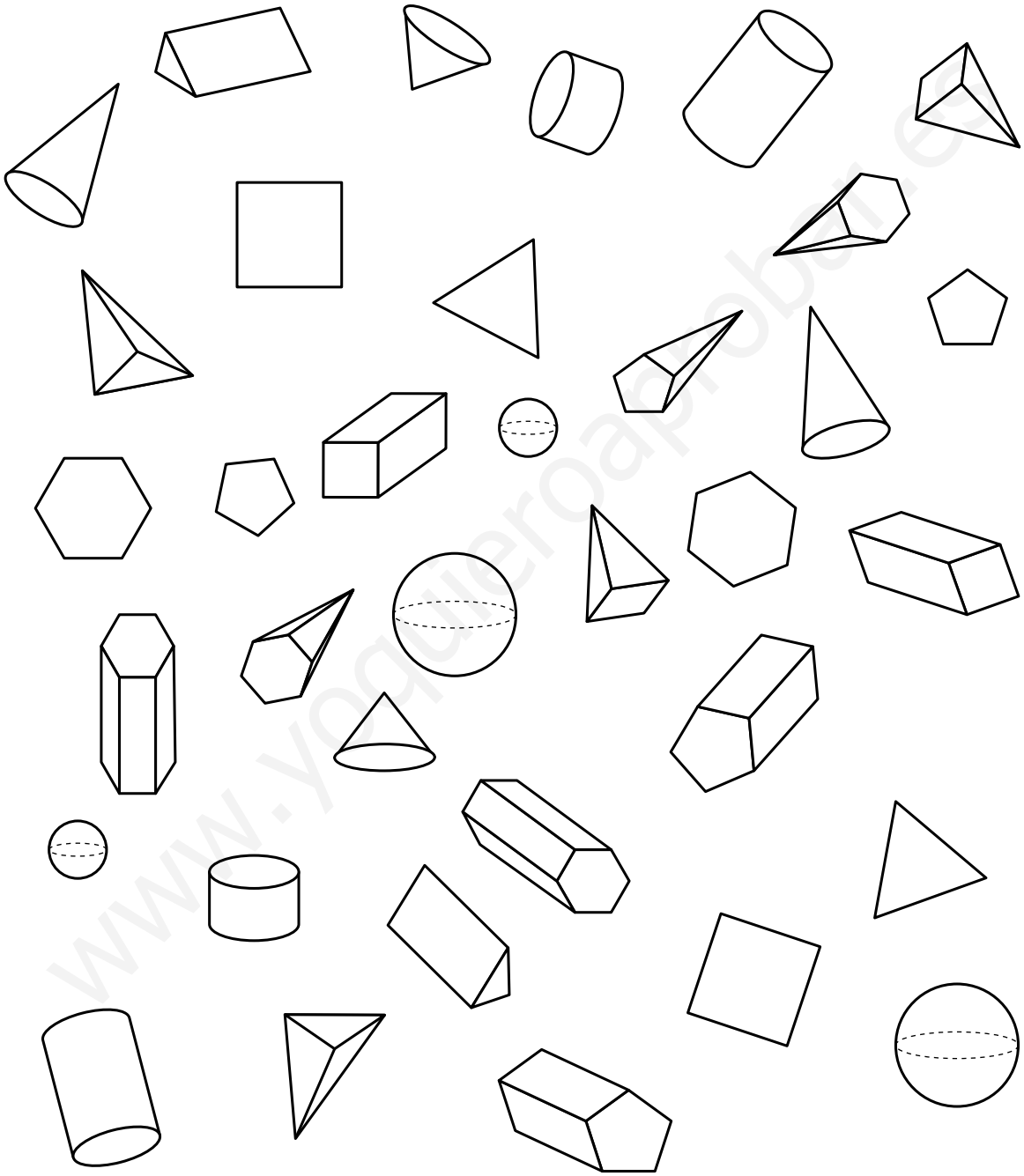

Rodea de rojo la figura geométrica que no tiene pareja.

Colorea de azul las figuras planas y cuéntalas.

¿Cuántas hay? .....

www.yoquieroaprobar.es

© GRUPO ANAYA, S.A., Matemáticas 4.º Educación Primaria. Material fotocopiable autorizado.

Nombre y apellidos: .....

Curso: ..... **Fecha:** .....

Estructuración espacial

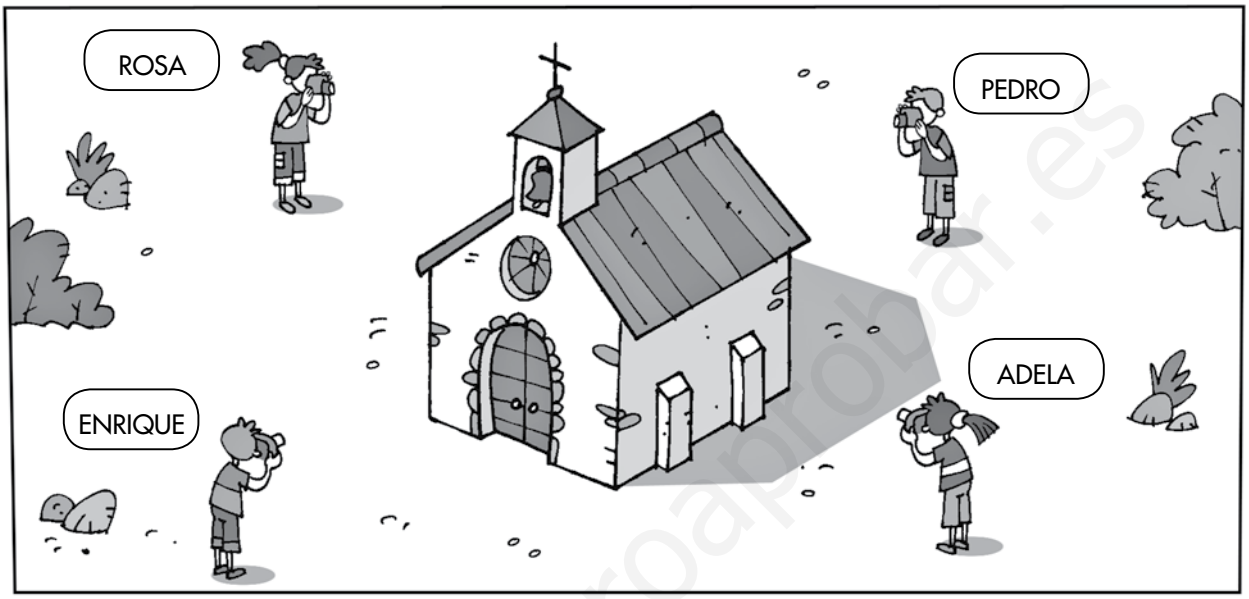

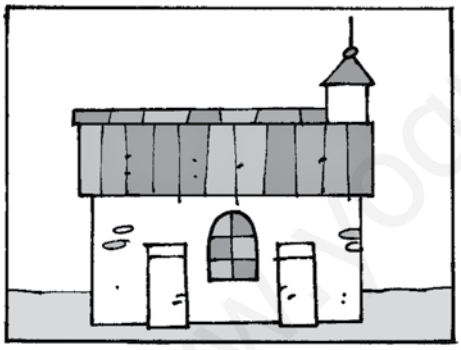

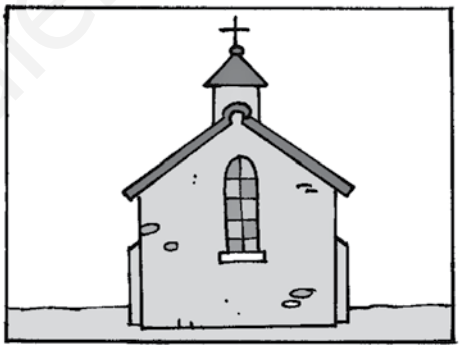

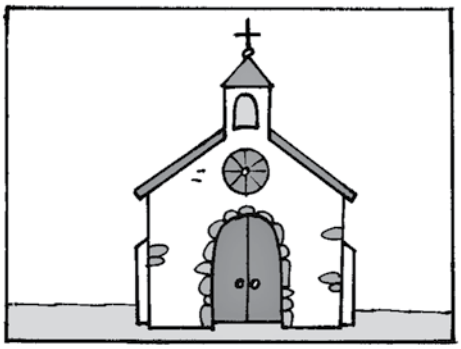

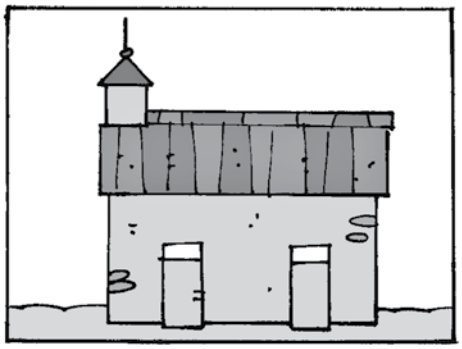

Escribe, debajo de cada foto, el nombre de su autor o autora.

www.yoquieroaprobar.es

© GRUPO ANAYA, S.A., Matemáticas 4.º Educación Primaria. Material fotocopiable autorizado.

Nombre y apellidos: .....

Curso: ..... **Fecha:** .....

Pensamiento lógico

Calcula el valor de cada fruta y completa las casillas vacías.

				= 30
				= 33
				= 27
				= 30
=	=	=	= 24	

Une con flechas cada animal con su valor y completa las casillas vacías.

				= 5
				= 7
				= 9
				= 13
=	=	=	=	

1
2
3
4

www.yoquieroaprobar.es

© GRUPO ANAYA, S.A., Matemáticas 4.º Educación Primaria. Material fotocopiable autorizado.

Nombre y apellidos: .....

Curso: ..... **Fecha:** .....

Observación - Atención - Estructuración espacial

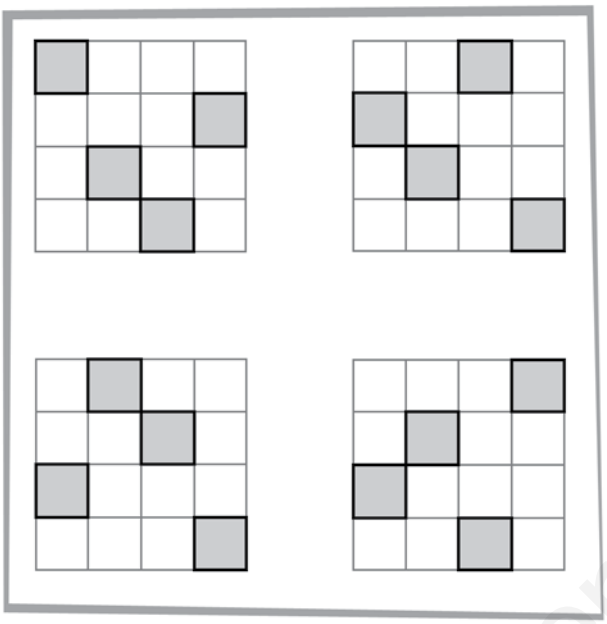

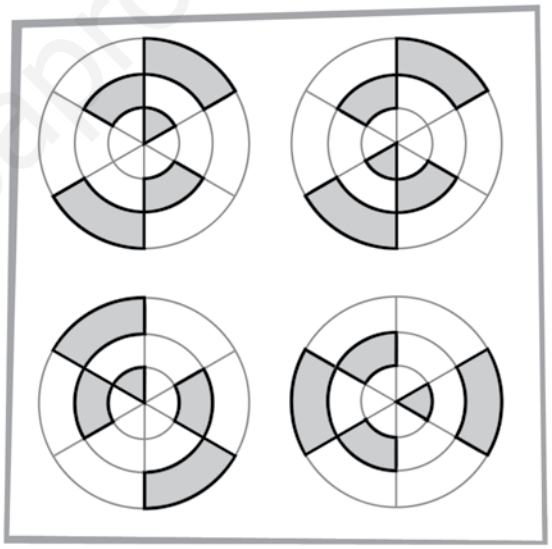

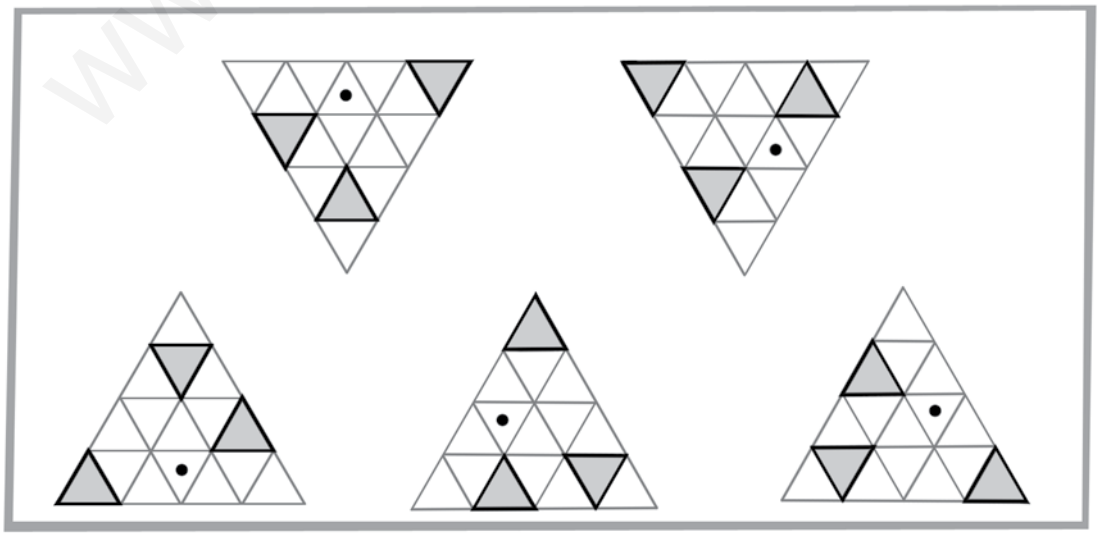

¿Qué figura es distinta en cada caso? Coloréala.

www.yoquieroaprobar.es

© GRUPO ANAYA, S.A., Matemáticas 4.º Educación Primaria. Material fotocopiable autorizado.