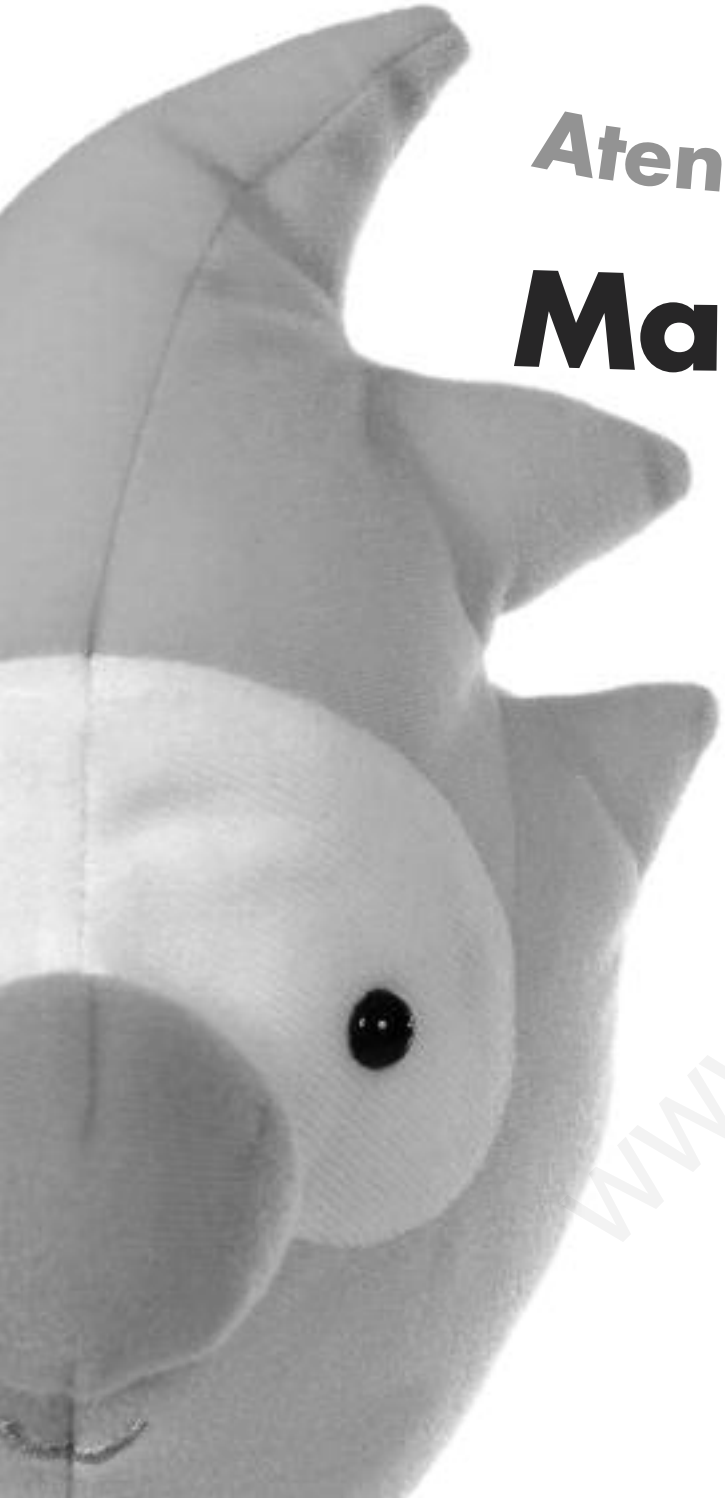

Atención a la diversidad

Material fotocopiable

proyecto volteretas 5 años

sm

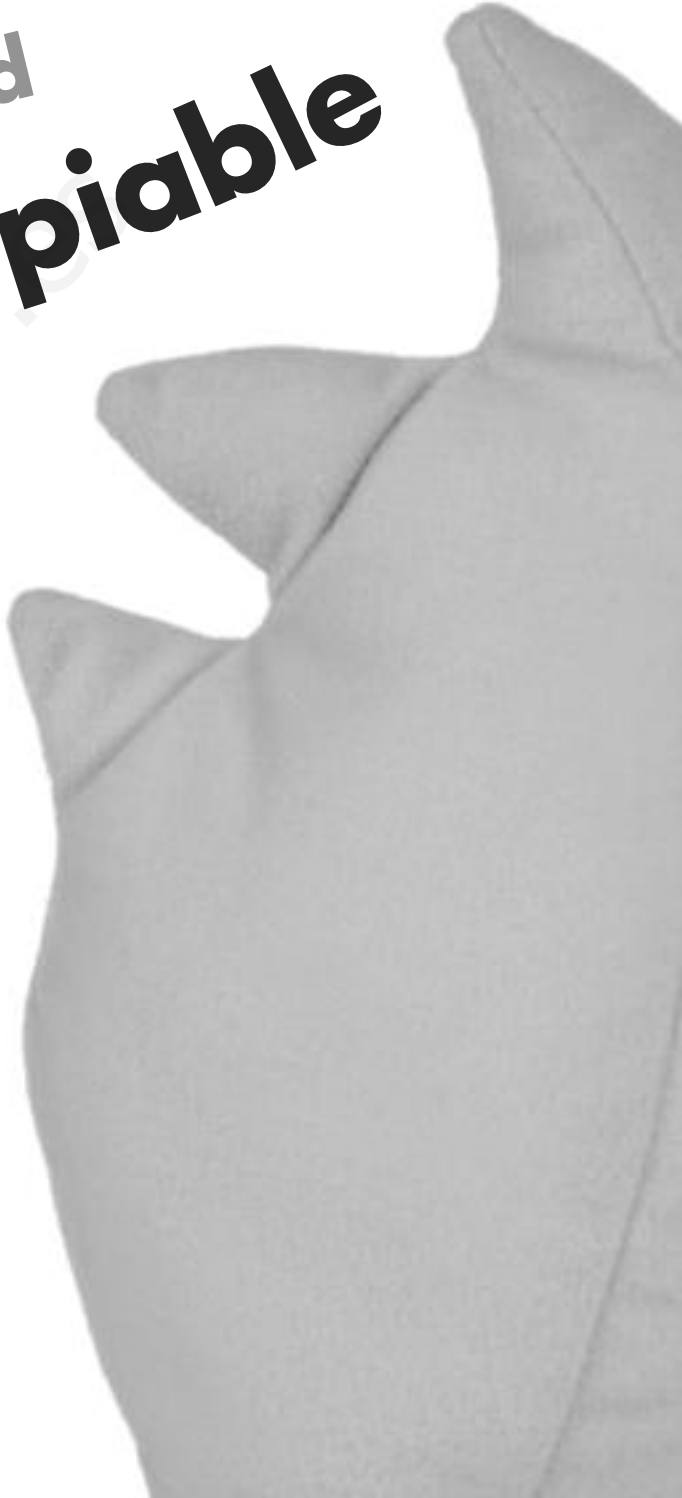

www.yoquieroaprobar.es

Proyecto didáctico
Equipo de Educación Infantil de Ediciones SM

Revisión pedagógica y coordinación editorial
Elena Correa, Cristina Ulloa

Ilustración
Mª Ángeles Aznar

Diseño y maquetación
Equipo SM

Dirección editorial
Francis Berdugo

© Ediciones SM

www.yoquieroaprobar.es

ÍNDICE

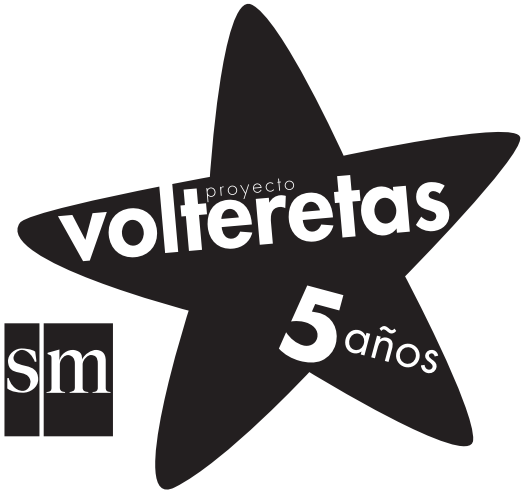

ÍNDICE POR UNIDADES

Unidad 1: 4, 5, 6, 7, 8, 9

Unidad 2: 10, 11, 12, 13, 14, 15, 16

Unidad 3: 17, 18, 19, 20, 21, 22

Unidad 4: 23, 24, 25, 26, 27, 28, 29

Unidad 5: 30, 31, 32, 33, 34, 35

Unidad 6: 36, 37, 38, 39, 40, 41

Unidad 7: 42, 43, 44, 45, 46, 47, 48, 49

Unidad 8: 50, 51, 52, 53, 54, 55

Unidad 9: 56, 57, 58, 59, 60, 61, 62, 63

ÍNDICE POR CONTENIDOS

Medida
— Gordo/delgado: 5
— Lleno/vacío: 11
— Ancho/estrecho: 17
— Pesado/ligero: 37

Números
— Números del 1 al 6: 4
— Número 7: 10, 13, 26
— Número 8: 30, 35
— Número 9: 44
— Número 0: 52
— Número 10: 63
— Números hasta el 7: 18, 26
— Números hasta el 8: 38, 41
— Números hasta el 9: 50, 57
— Ordinales (6.º): 9
— Ordinales (7.º): 21
— Ordinales hasta el 9.º : 57

Operaciones
— Sumas en horizontal: 12, 22, 32
— Sumas en vertical: 51
— Sumas con más de dos sumandos: 58
— Iniciación a la resta: 41
— Restas en horizontal: 53, 59
— Restas en vertical: 62

Cuantificación
— Algunos: 8
— Tantos como: 13
— Casi todos: 16
— Ninguno: 21, 50
— Muchos/pocos: 23
— Más que / menos que: 34, 38
— Mitad: 45
— Doble: 47
— Suficiente: 56

Resolución de problemas
— Tabla de doble entrada: 7, 29
— Reconocimiento de propiedades: 33
— Igual que: 28, 49

Series
— Series de dos elementos: 14
— Series de tres elementos: 54

Conceptos espaciales
— Delante/detrás: 8
— Encima/debajo: 25
— En medio: 31
— Derecha/izquierda: 36, 43
— Entre: 46

Conceptos temporales
— Antes/ahora/después: 19
— Mañana/tarde/noche: 24

Geometría
— El óvalo: 6
— El triángulo: 6
— El rombo: 42
— Simetría: 60

Capacidades

— Atención: 26, 28, 39, 61
— Percepción: 15, 20, 48, 55
— Memoria: 40
— Pensamiento creativo: 19, 27, 37
— Relaciones lógicas: 7, 23, 33, 39

www.yoquieroaprobar.es

- Repasar y completar las grafías.

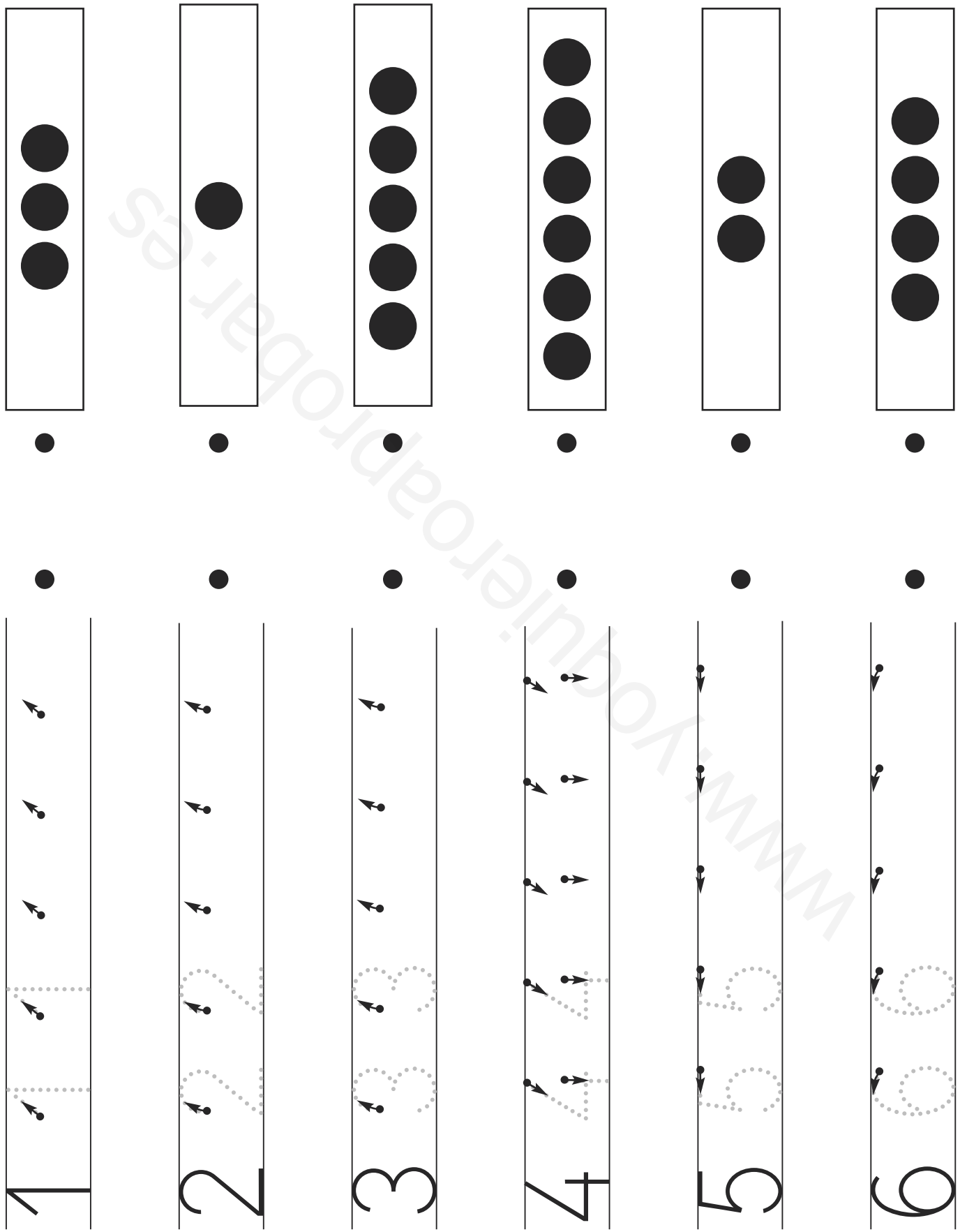

- Unir cada pauta con el número de puntos correspondiente.

www.yoquieroaprobar.es

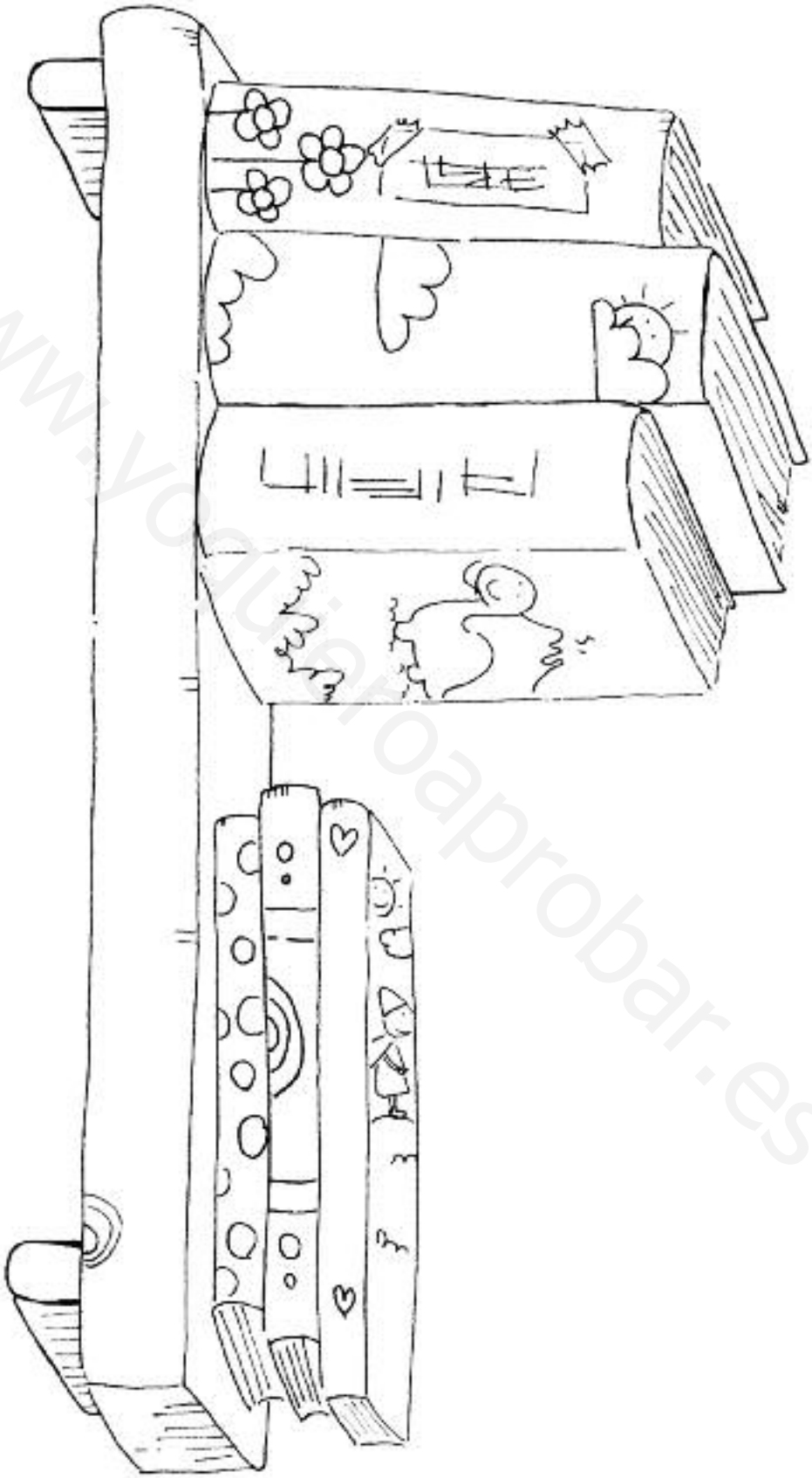

- Colorear los libros gordos y rodear los delgados.

www.yoquieroaprobar.es

Material fotocopiable. Ediciones SM

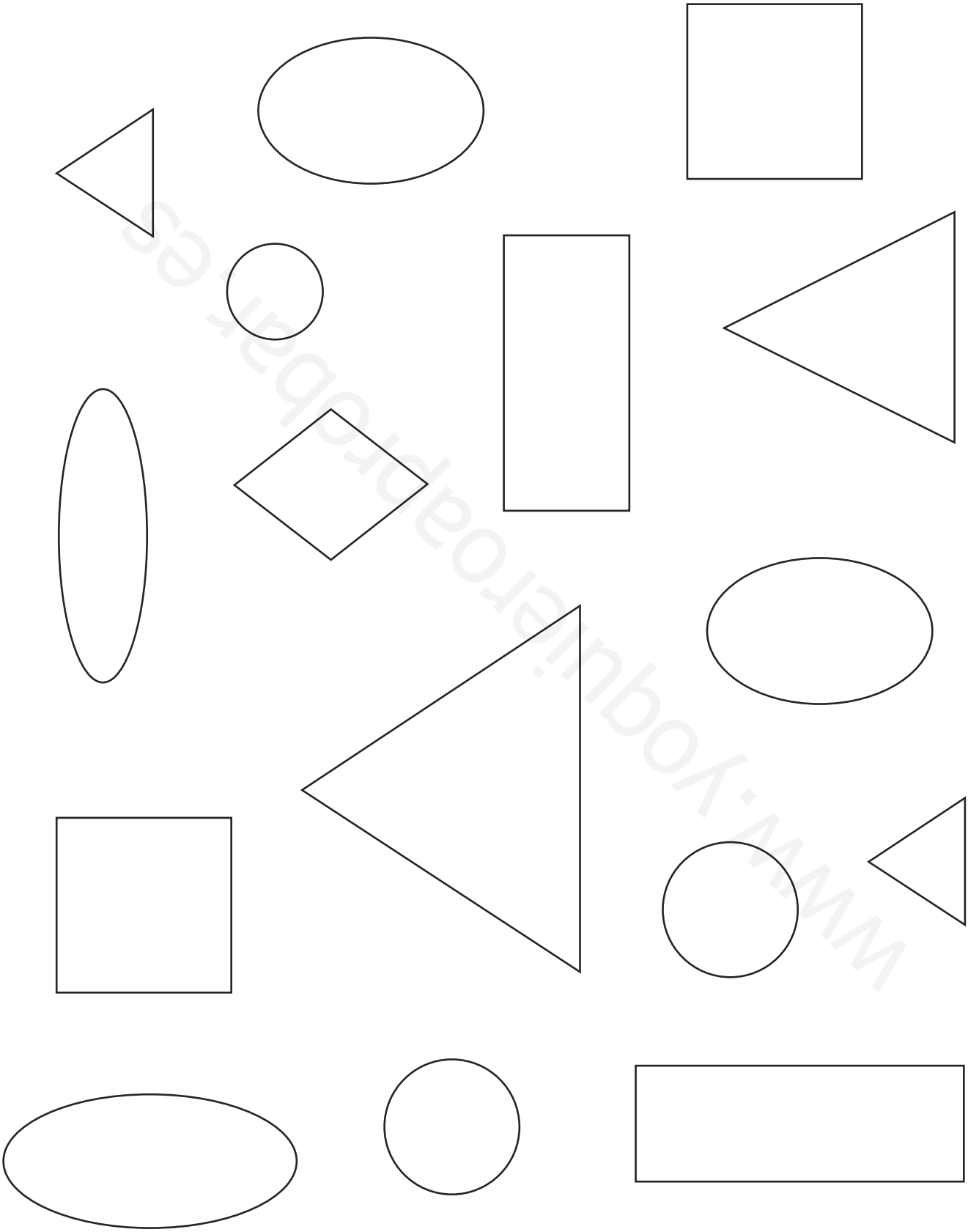

- Colorear los óvalos de un color cálido y los triángulos de un color frío.

www.yoquieroaprobar.es

- Hacer una cruz en el recuadro que relaciona los dos elementos.

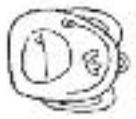	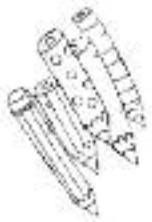	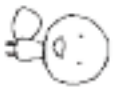	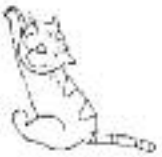	
				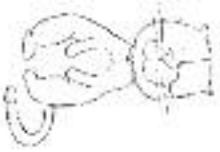
				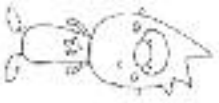
				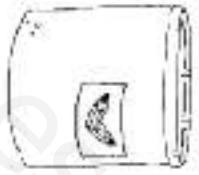
				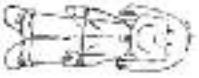

www.yoquieroaprobar.es

Material fotocopiable. Ediciones SM

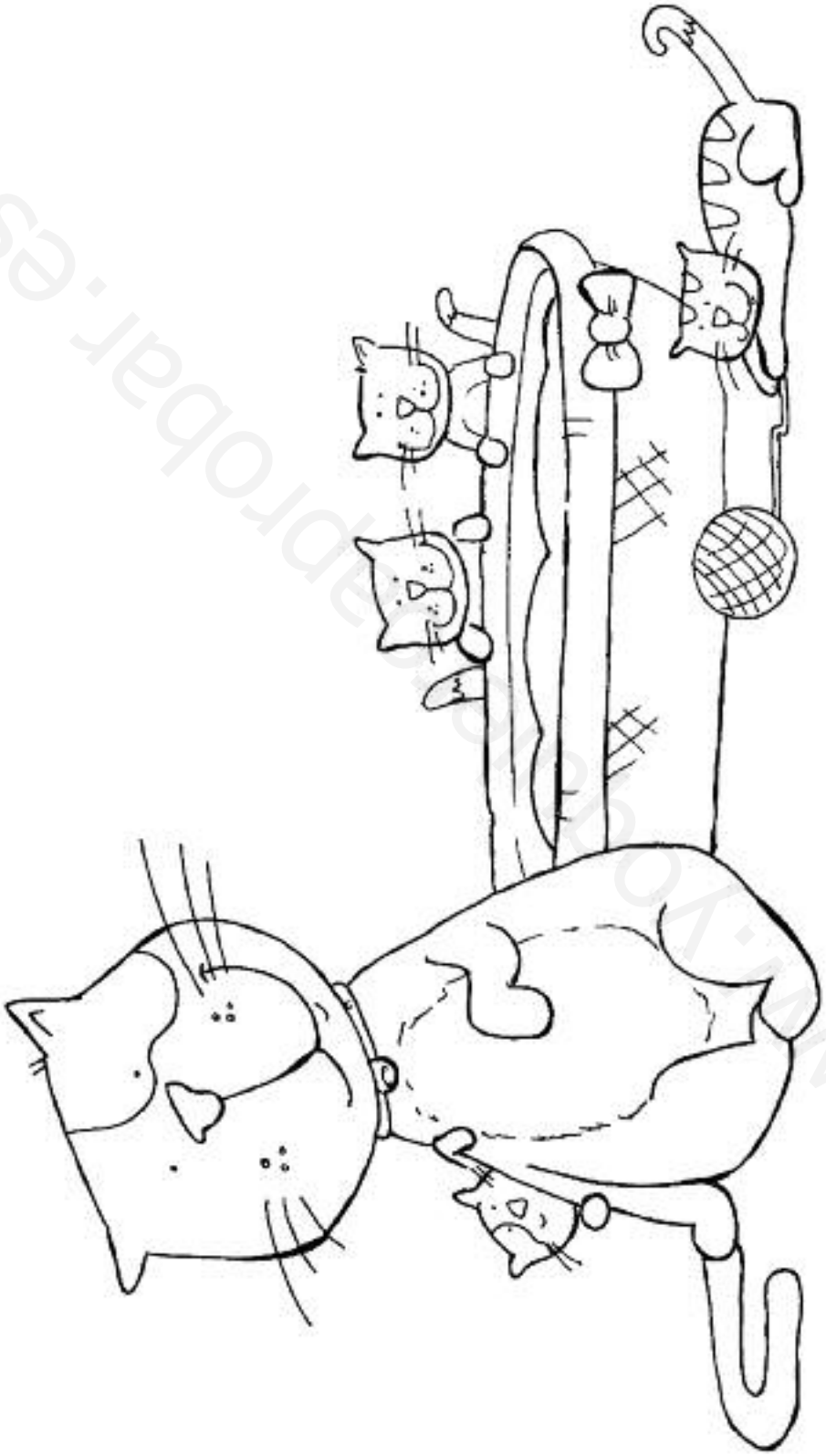

- Colorear los gatitos que hay detrás de la cesta.
- Dibujar algunos gatitos delante de la gata.

www.yoquieroaprobar.es

Material fotocopiable. Ediciones SM

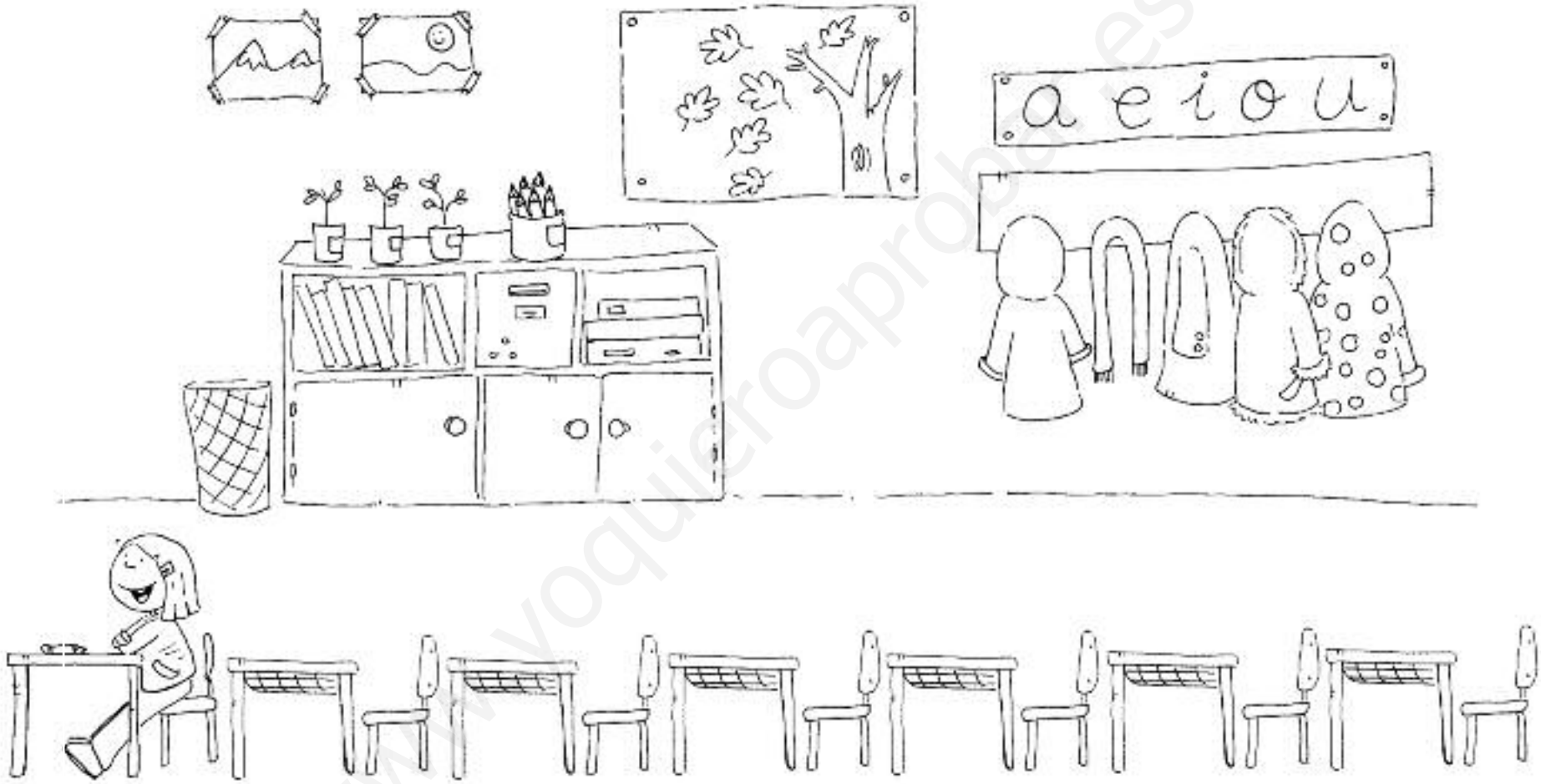

- Dibujarse a sí mismo en la mesa que ocupa el sexto lugar.

Material fotocopiable. Ediciones SM

www.yoquieroaprobar.es

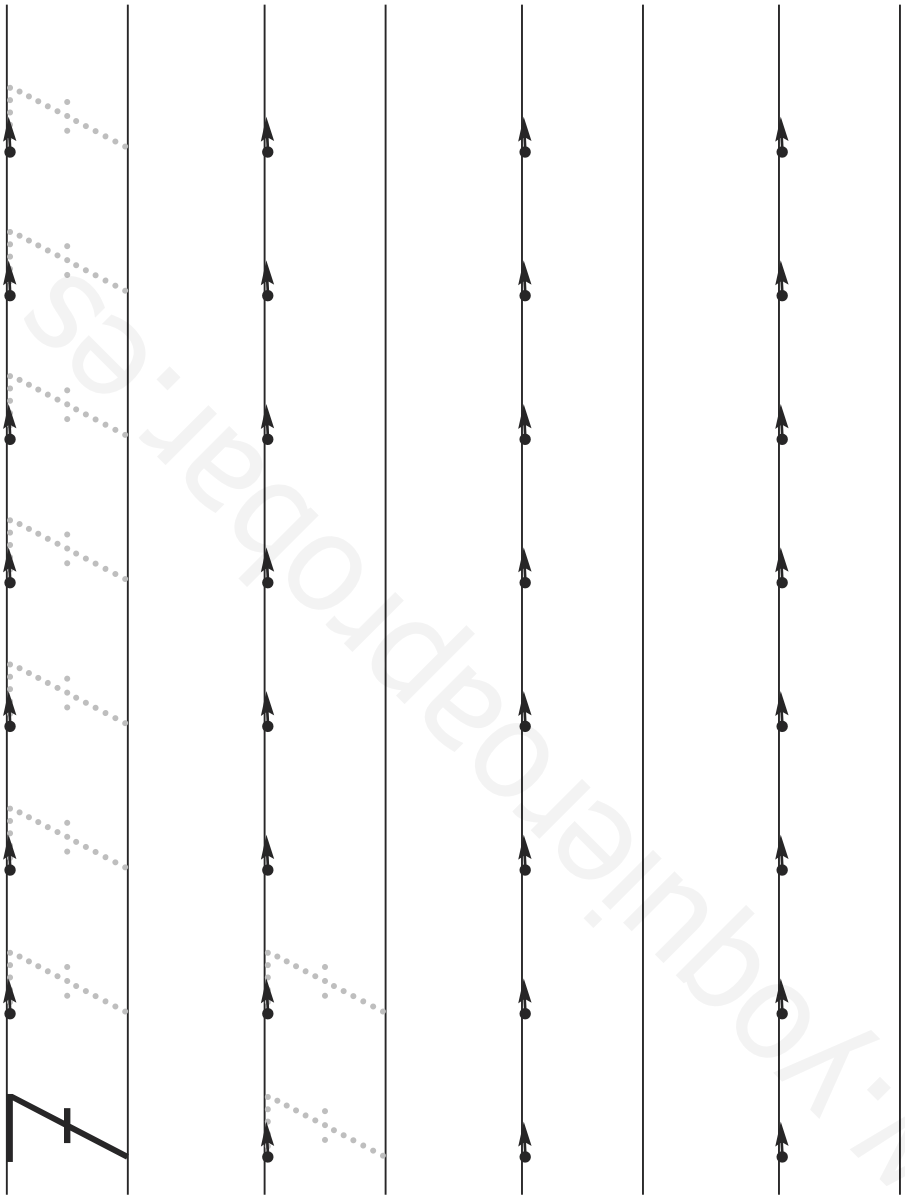

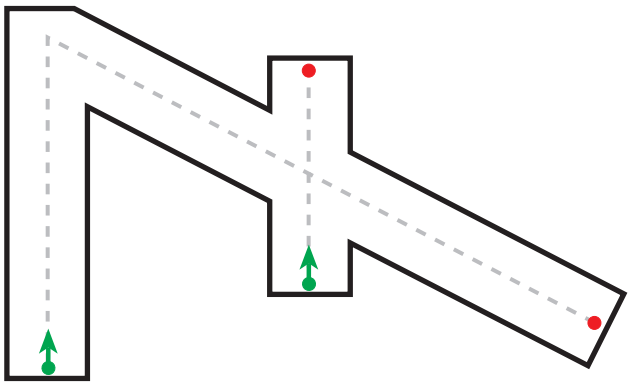

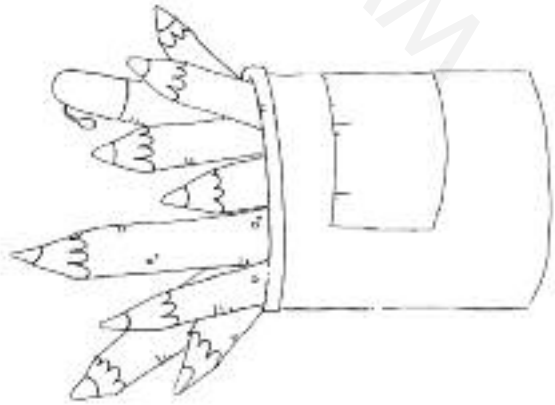

- Repasar y completar las grafías del 7.
- Colorear siete lápices de colores.

www.yoquieroaprobar.es

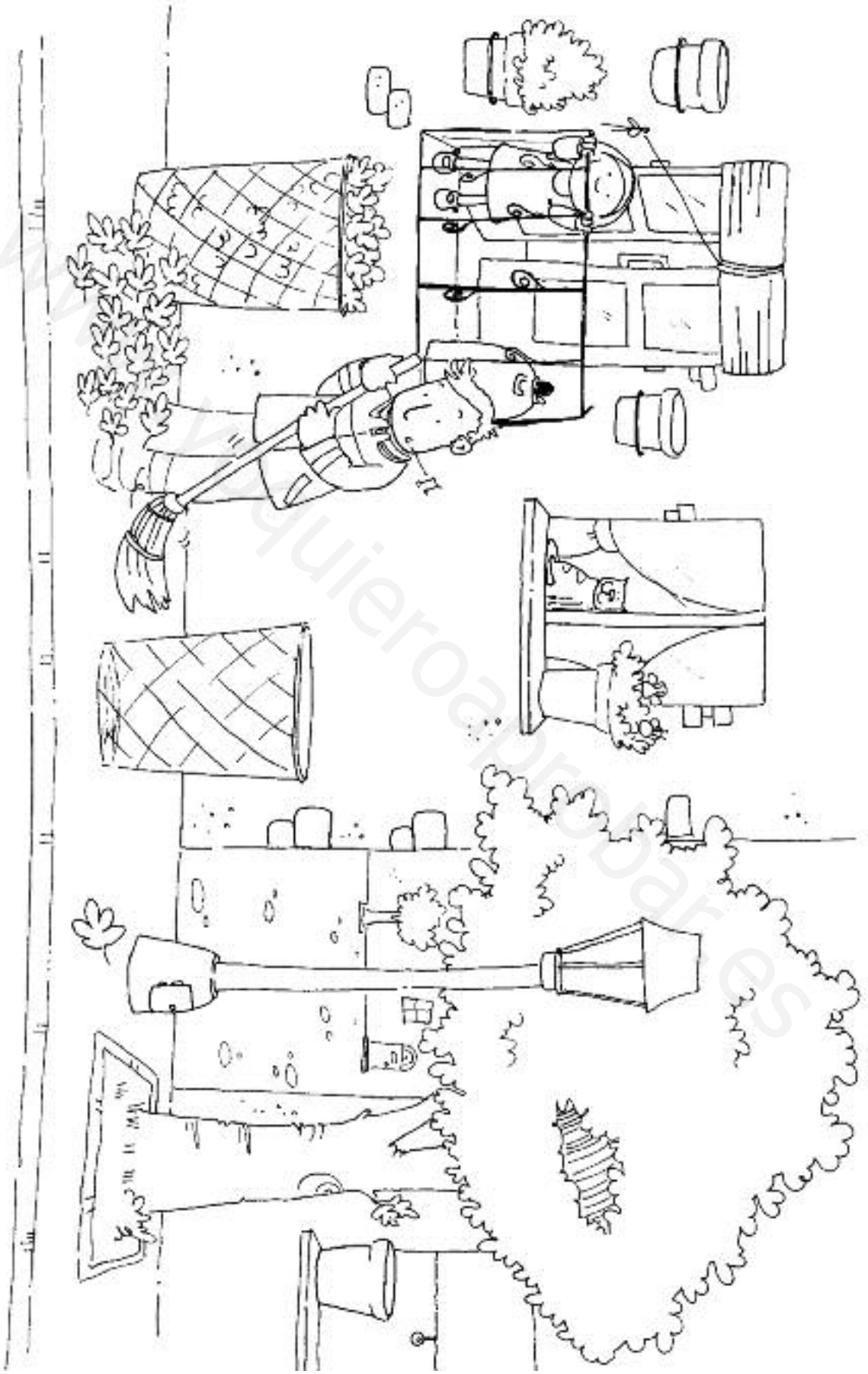

- Colorear el cubo del barrendero que está lleno de hojas.
- Rodear las macetas que están vacías.

www.quieroaprobar.es

Material fotocopiable. Ediciones SM

- Escribir los números para completar y resolver las sumas.

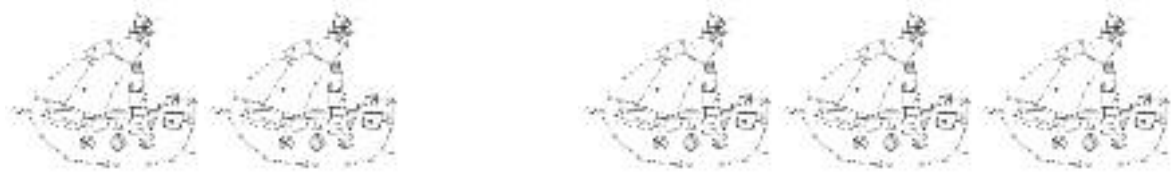

2 + ____ = 5

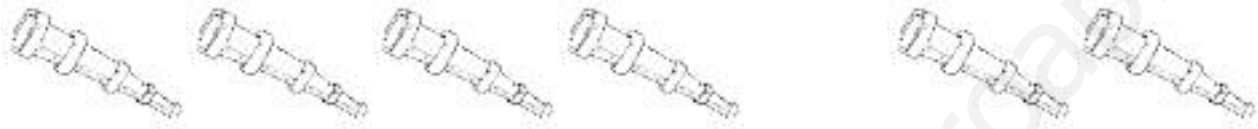

4 + ____ = ____

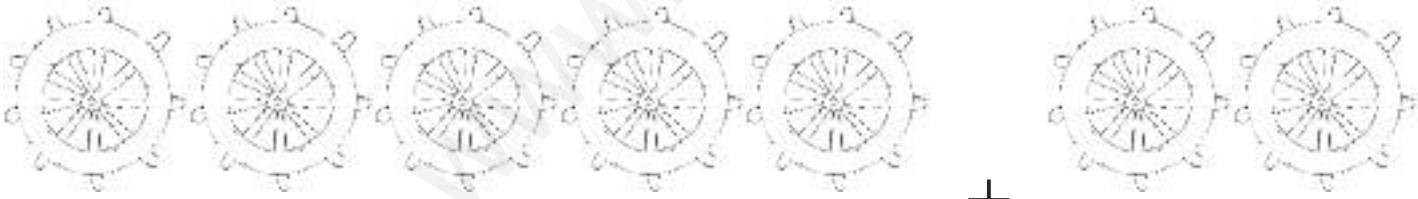

____ + ____ = ____

www.yoquieroaprobar.es

Material fotocopiable. Ediciones SM

UNIDAD 2

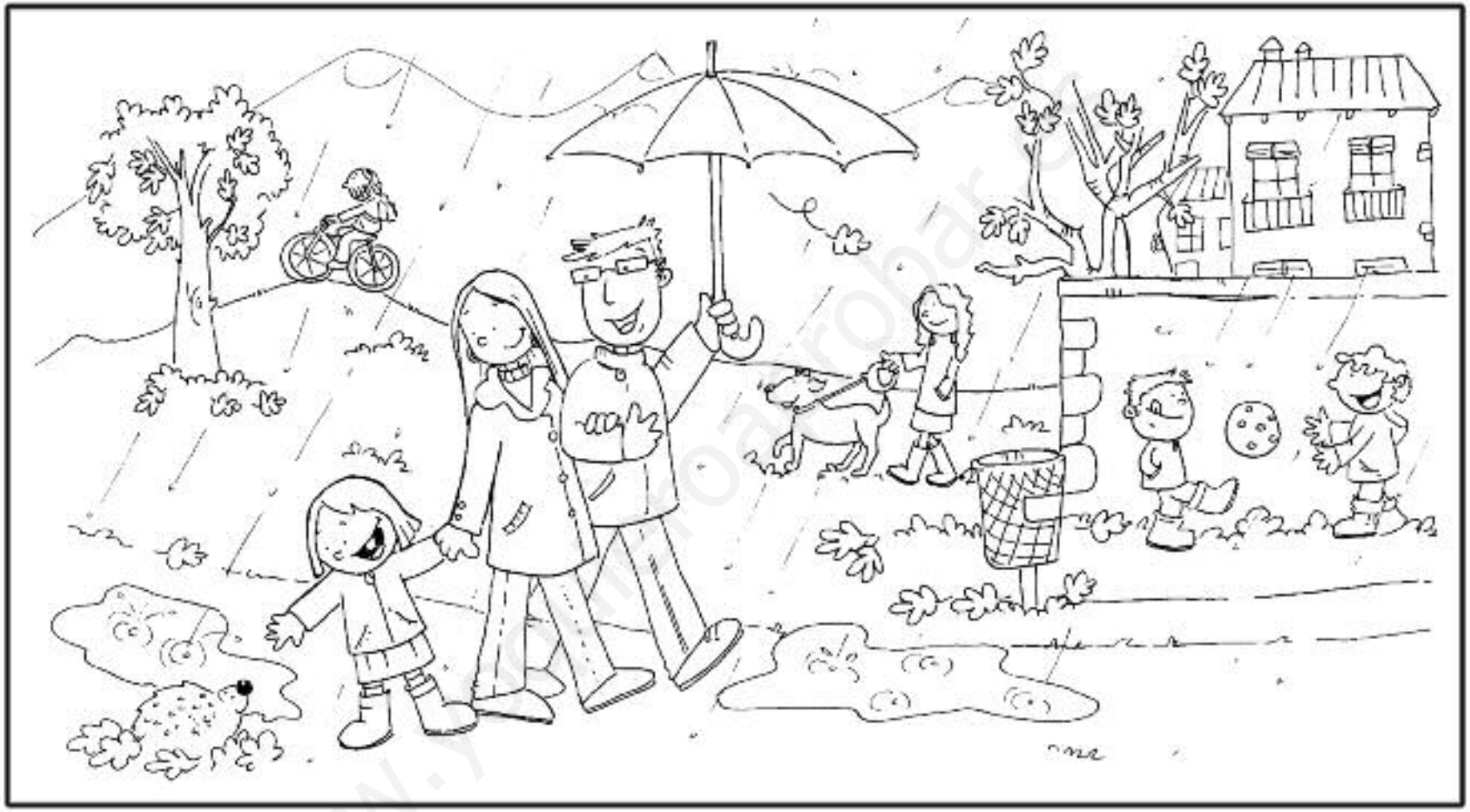

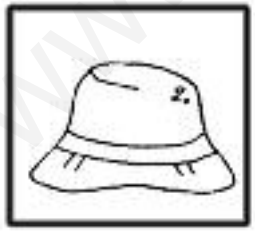

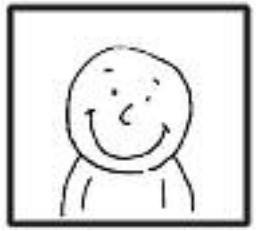

- Dibujar tantos gorros de lluvia como personas hay en la escena.
- Contar cuántos gorros y personas hay y escribirlo en el lugar correspondiente.

Material fotocopiable. Ediciones SM

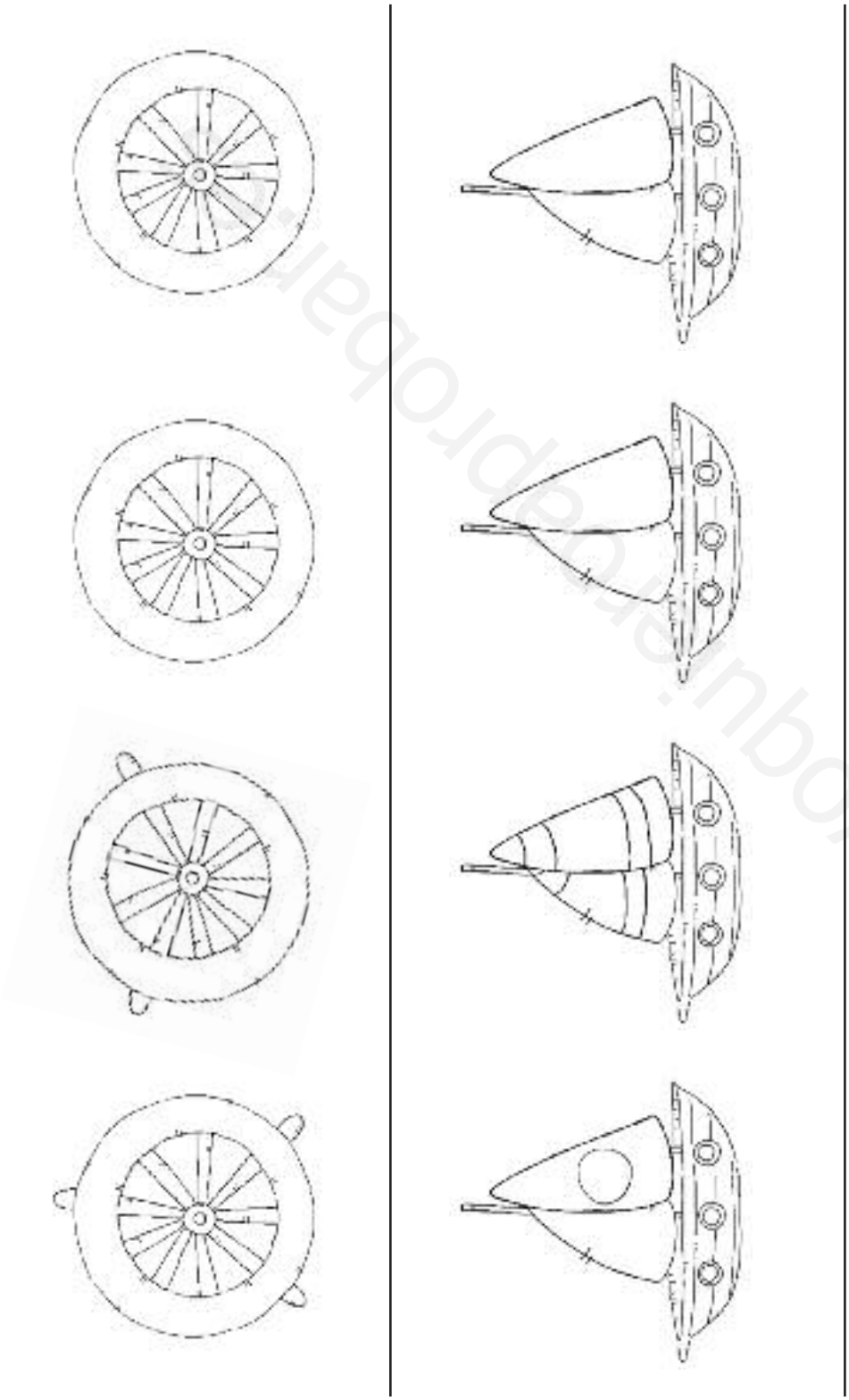

- Completar las series.
- Inventar una nueva serie.

www.yoquieroaprobar.es

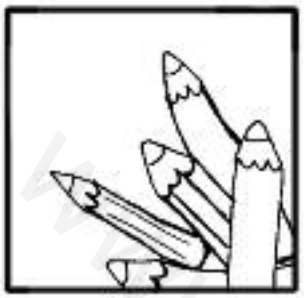

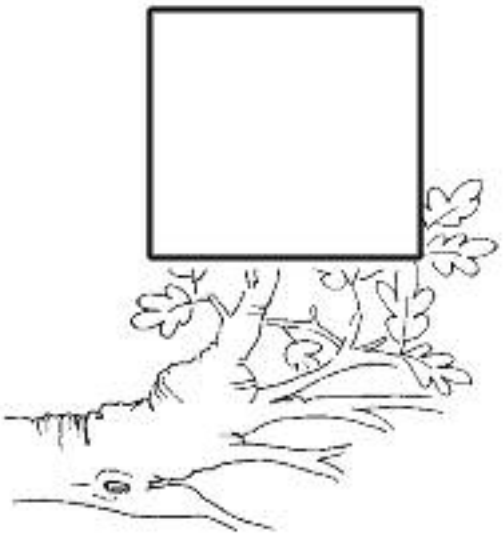

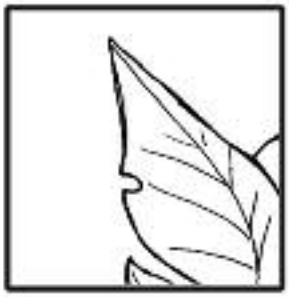

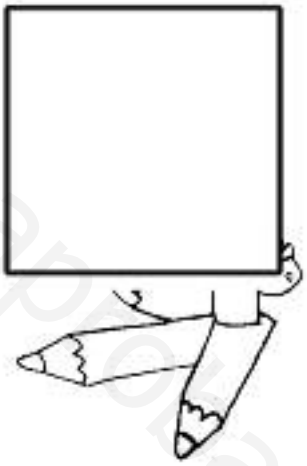

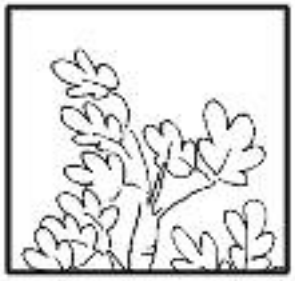

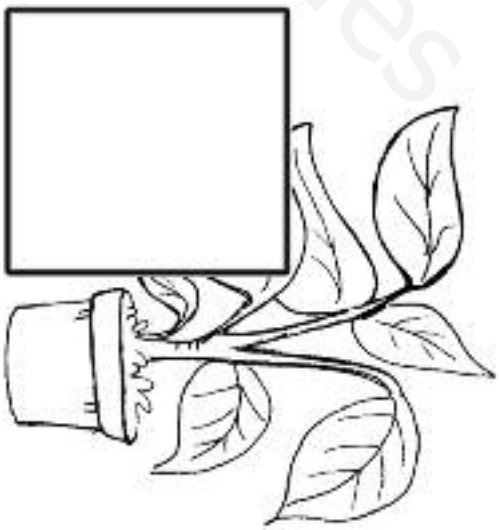

- Unir cada escena con la parte que le falta y completarla.

www.yoquieroaprobar.es

Material fotocopiable. Ediciones SM

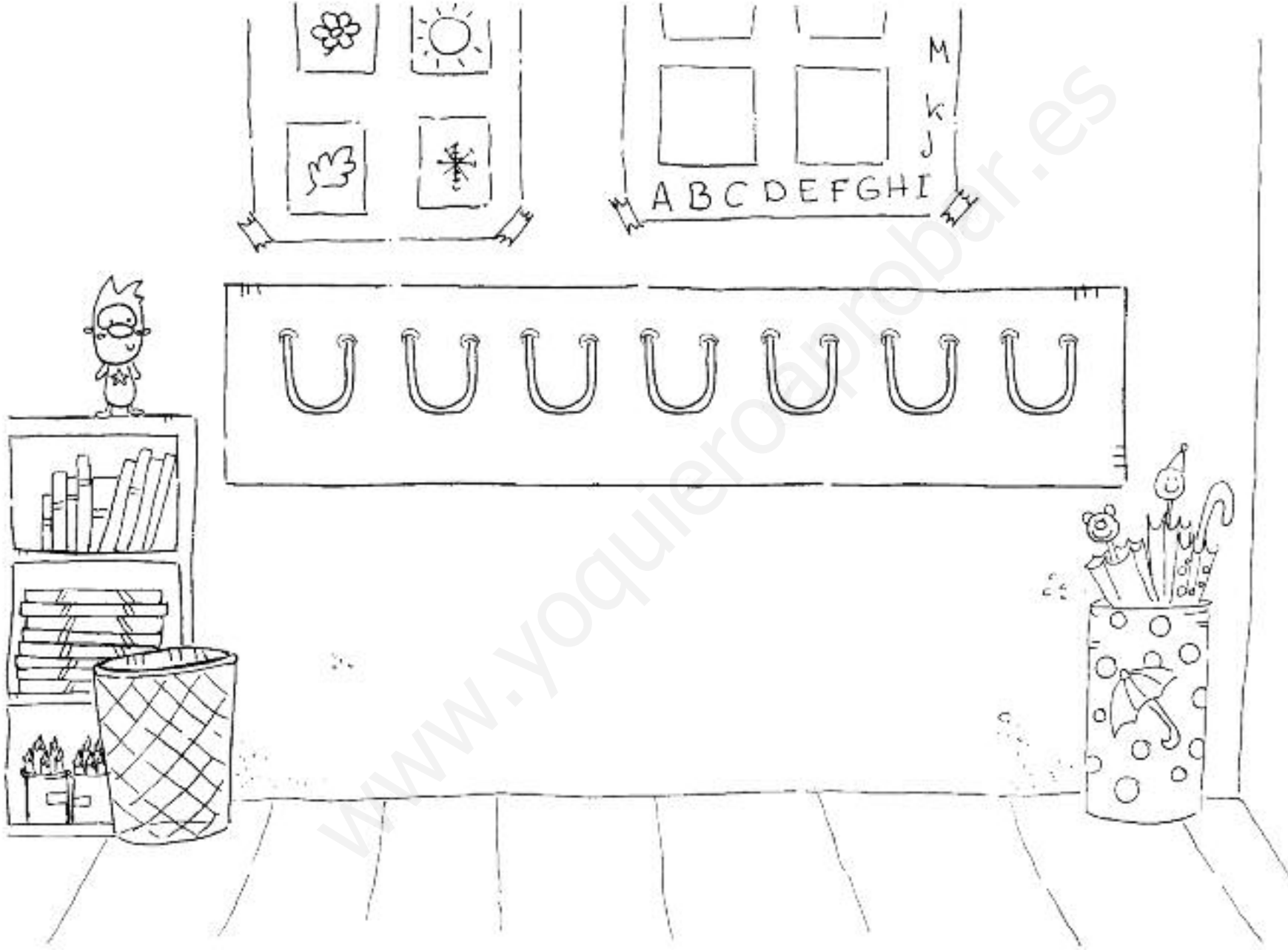

- Dibujar prendas de vestir de otoño en las perchas para que casi todas estén ocupadas.

www.yoquieroaprobar.es

Material fotocopiable. Ediciones SM

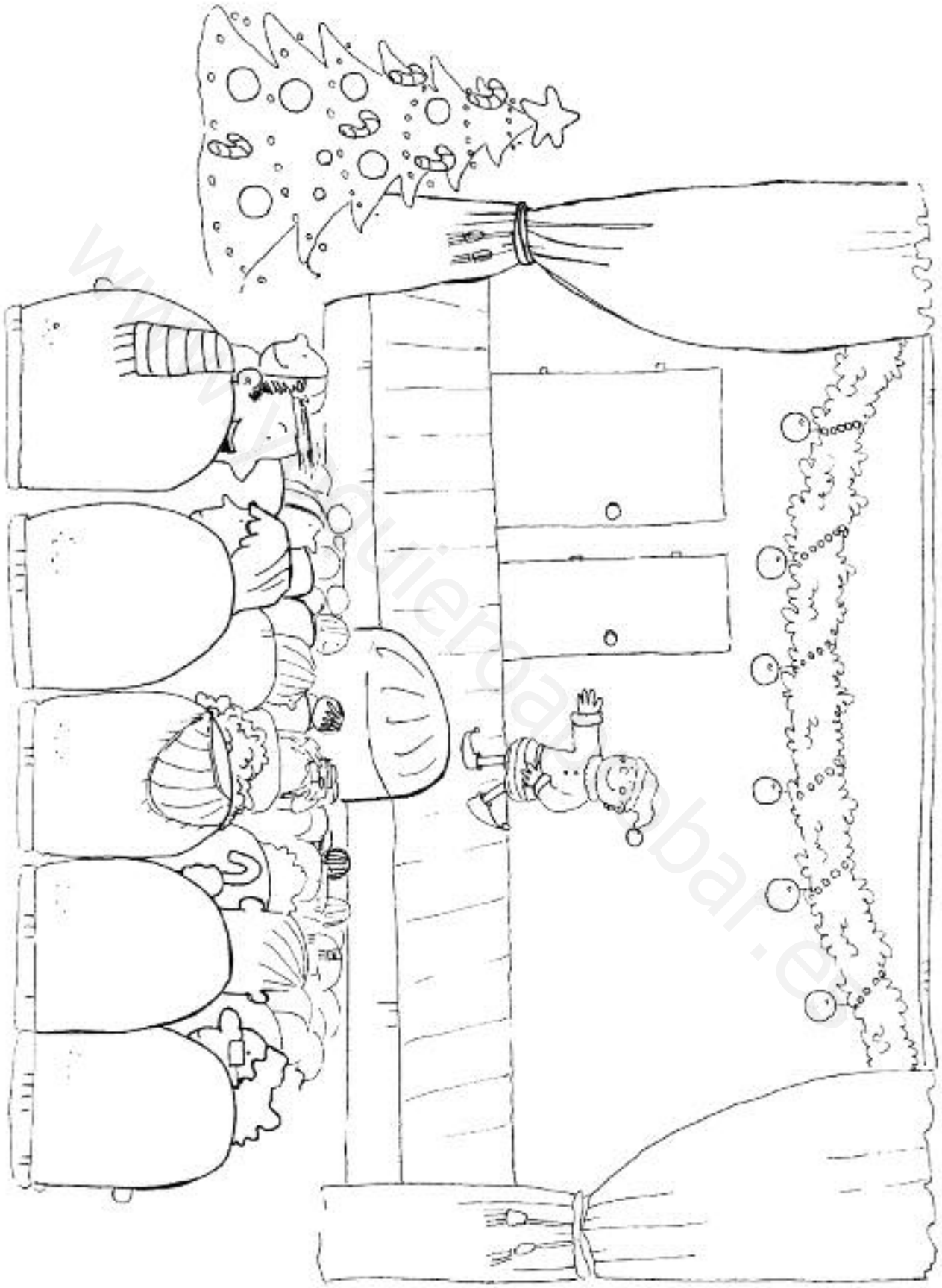

- Dibujar a un niño en la puerta ancha y a Pinto en la puerta estrecha del escenario.

www.quieroaprobar.es

Material fotocopiable. Ediciones SM

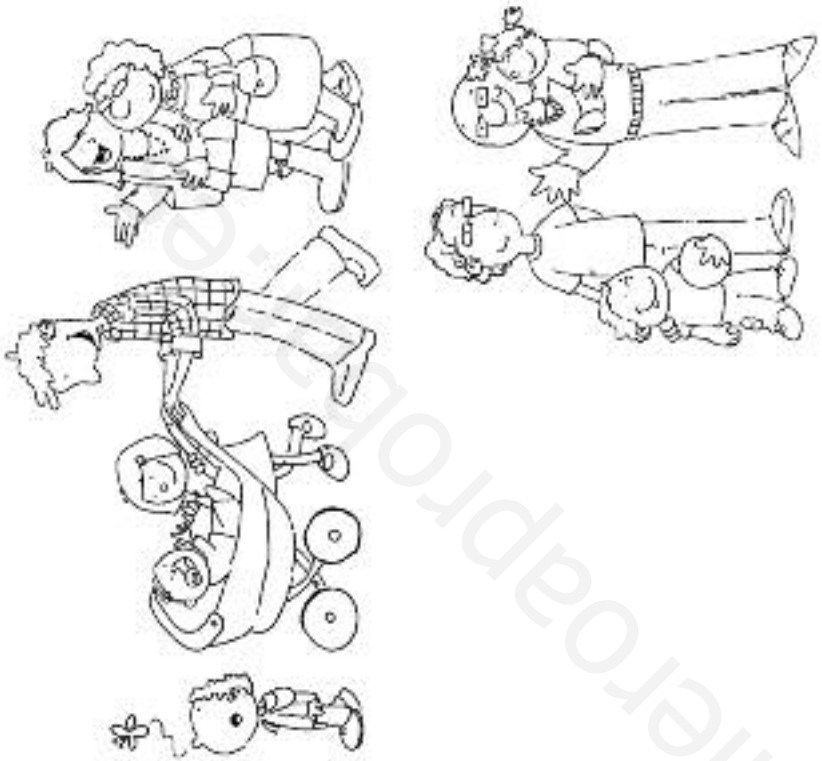

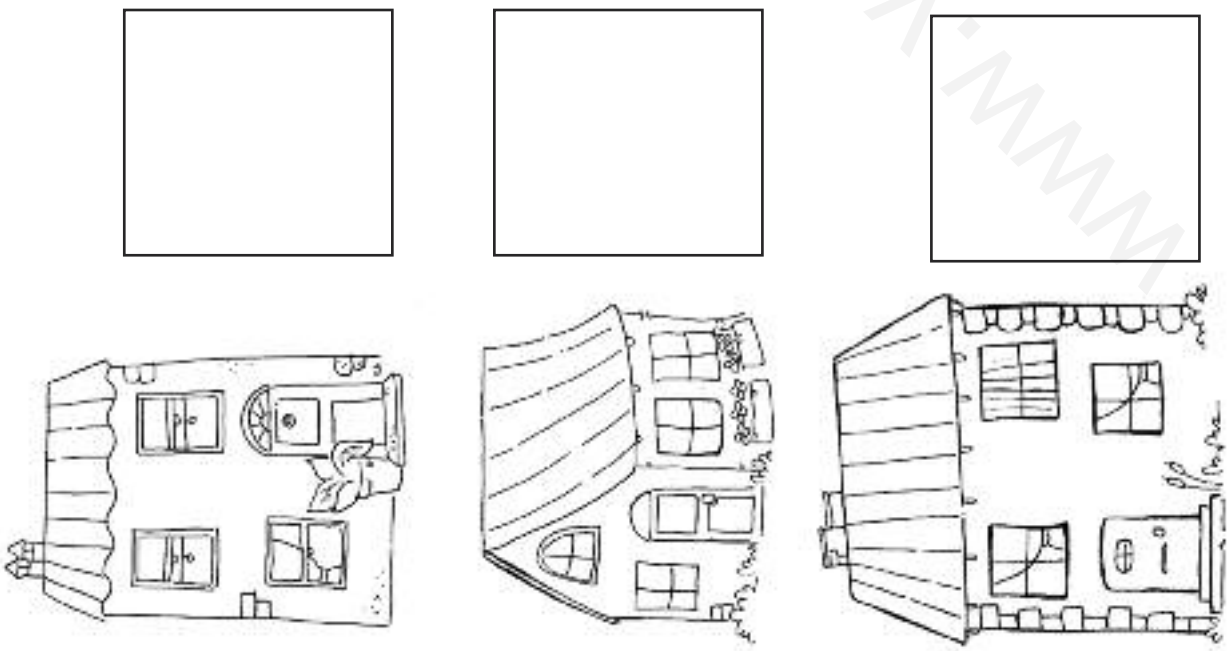

- Escribir al lado de cada casa el número de personas que conforman las familias.
- Dibujarse junto a su familia y escribir el número total de personas que son.

www.yoquieroaprobar.es

ANTES	AHORA	DESPUÉS
	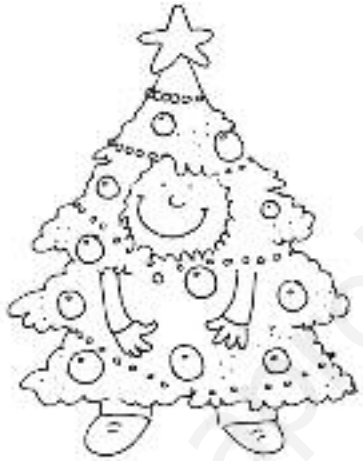	
	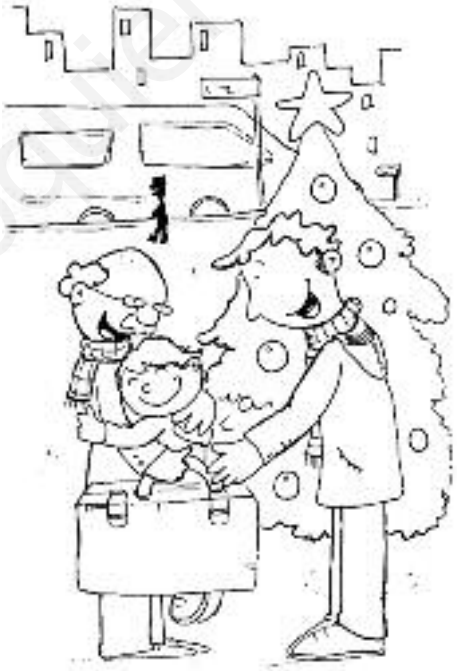	

- Dibujar lo que ha podido pasar antes y después de cada escena.

www.yoquieroaprobar.es

Material fotocopiable. Ediciones SM

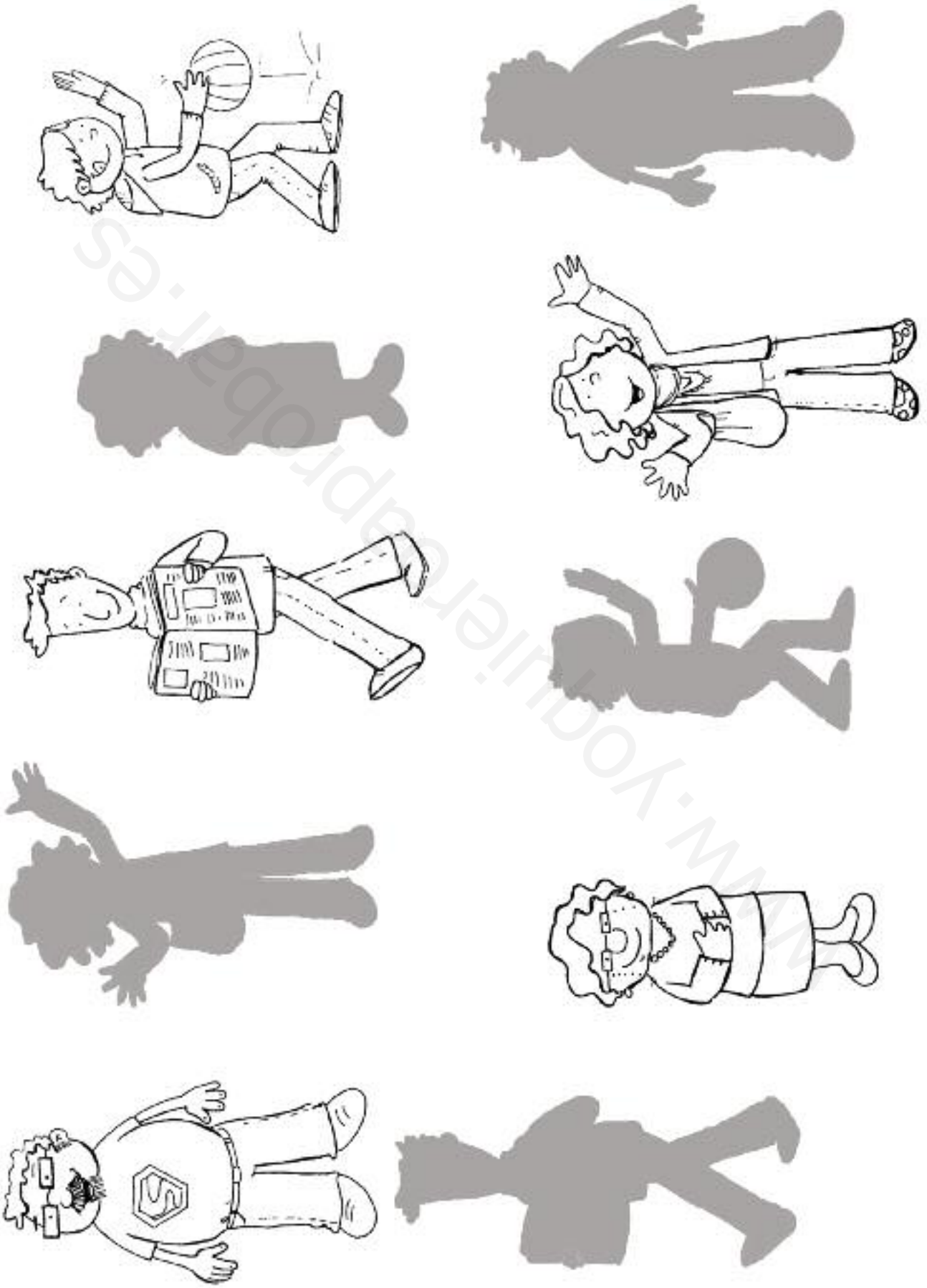

- Unir cada miembro de la familia con su sombra.

www.yoquieroaprobar.es

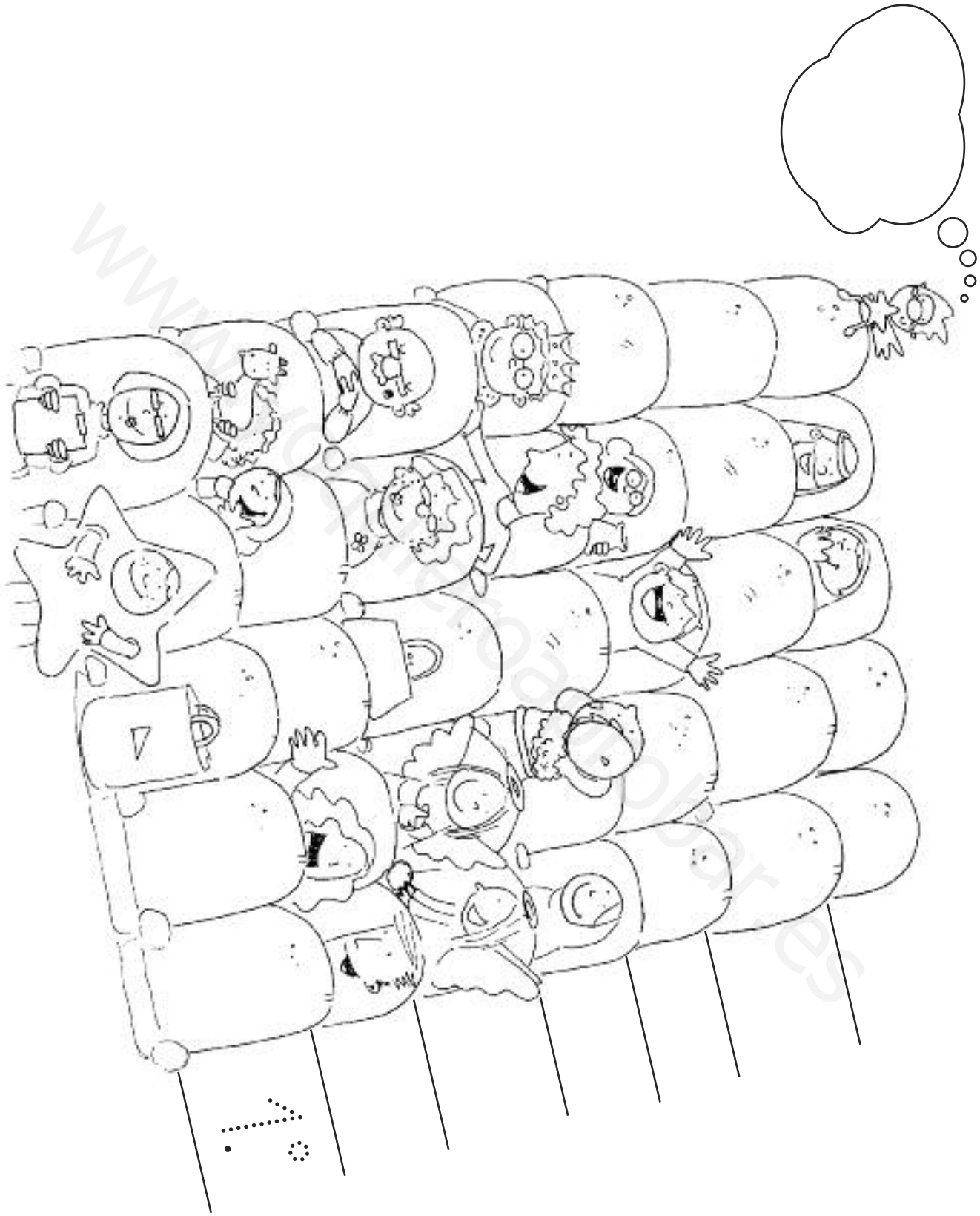

- Escribir el orden de las filas del teatro.
- Colorear la fila de butacas en la que no hay ninguna persona.

www.fichasdeapoyo.es

Material fotocopiable. Ediciones SM

- Escribir los números para completar y resolver las sumas.

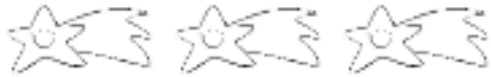

3 + 2 = ____

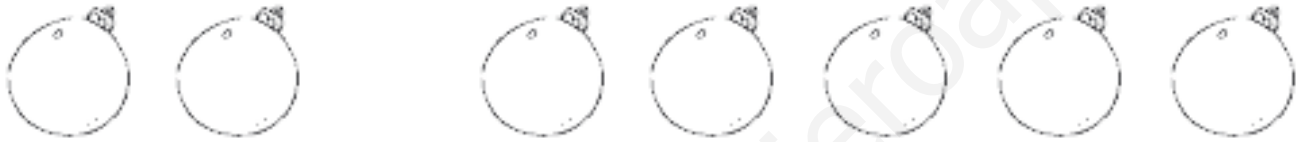

____ + ____ = ____

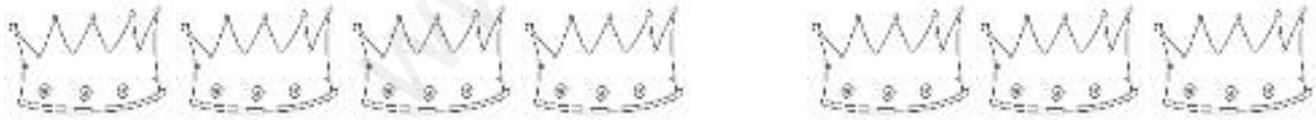

____ + ____ = ____

www.yoquieroaprobar.es

Material fotocopiable. Ediciones SM

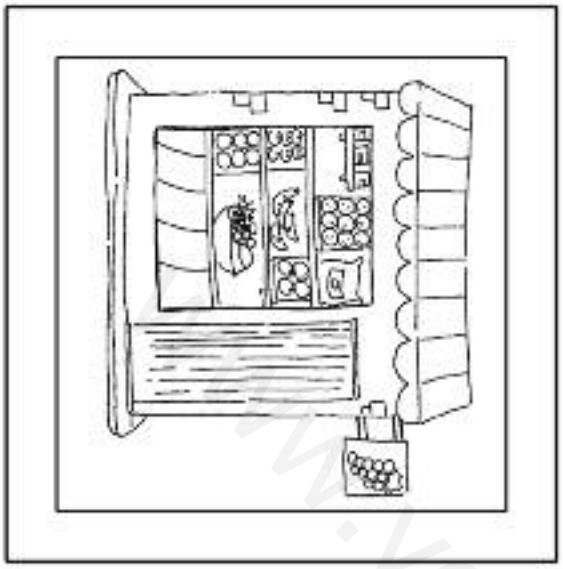

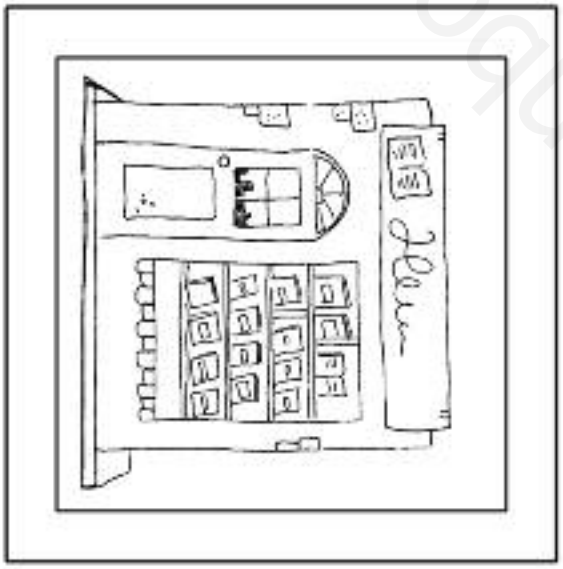

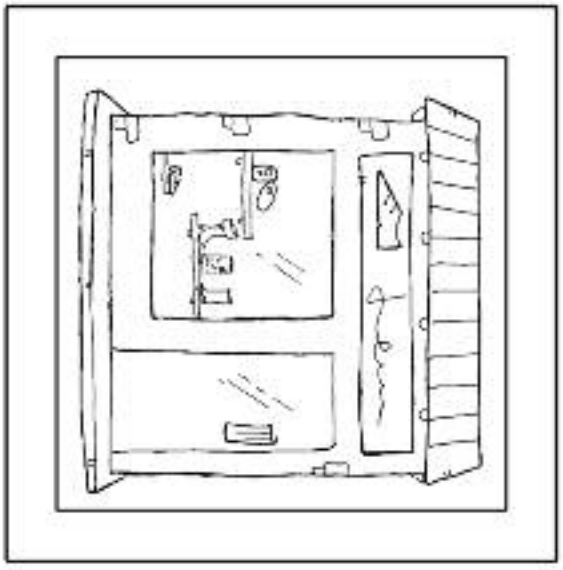

- Unir cada producto con la tienda en la que se vende.
- Colorear la tienda en la que hay muchas estanterías y repasar el marco de la tienda en la que hay pocas estanterías.

- 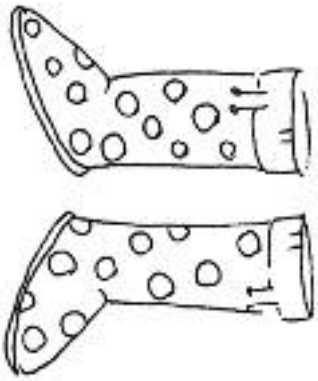
- 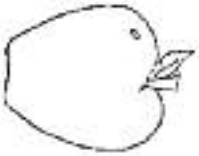
- 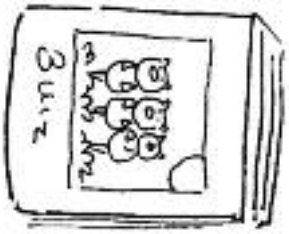

www.yoquieroaprobar.es

Material fotocopiable. Ediciones SM

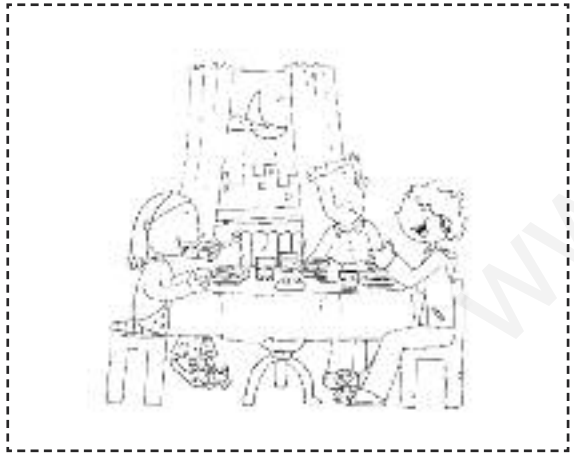

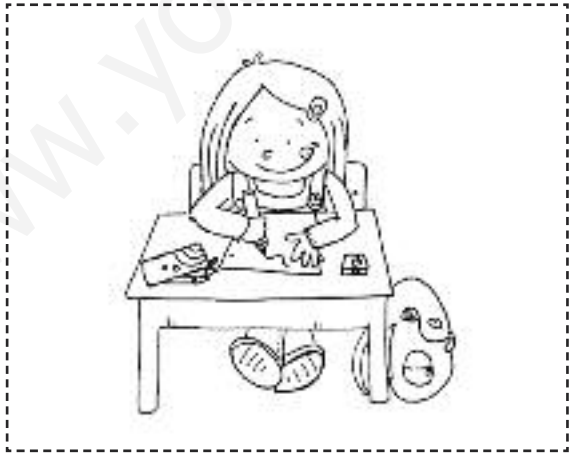

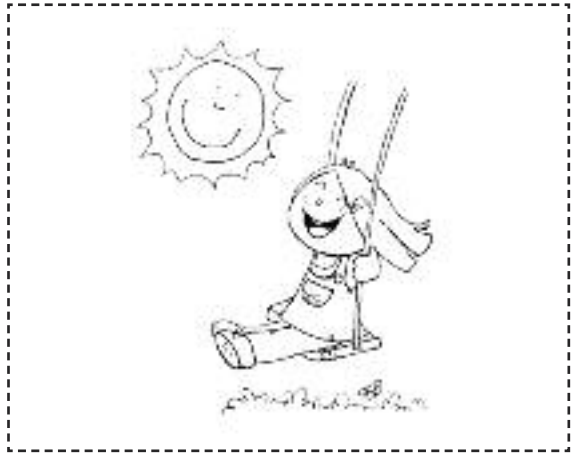

- Recortar las acciones y pegarlas de manera ordenada en la parte superior, según se realizan por la mañana, por la tarde o por la noche.

MAÑANA	TARDE	NOCHE

Material fotocopiable. Ediciones SM

www.yoquieroaprobar.es

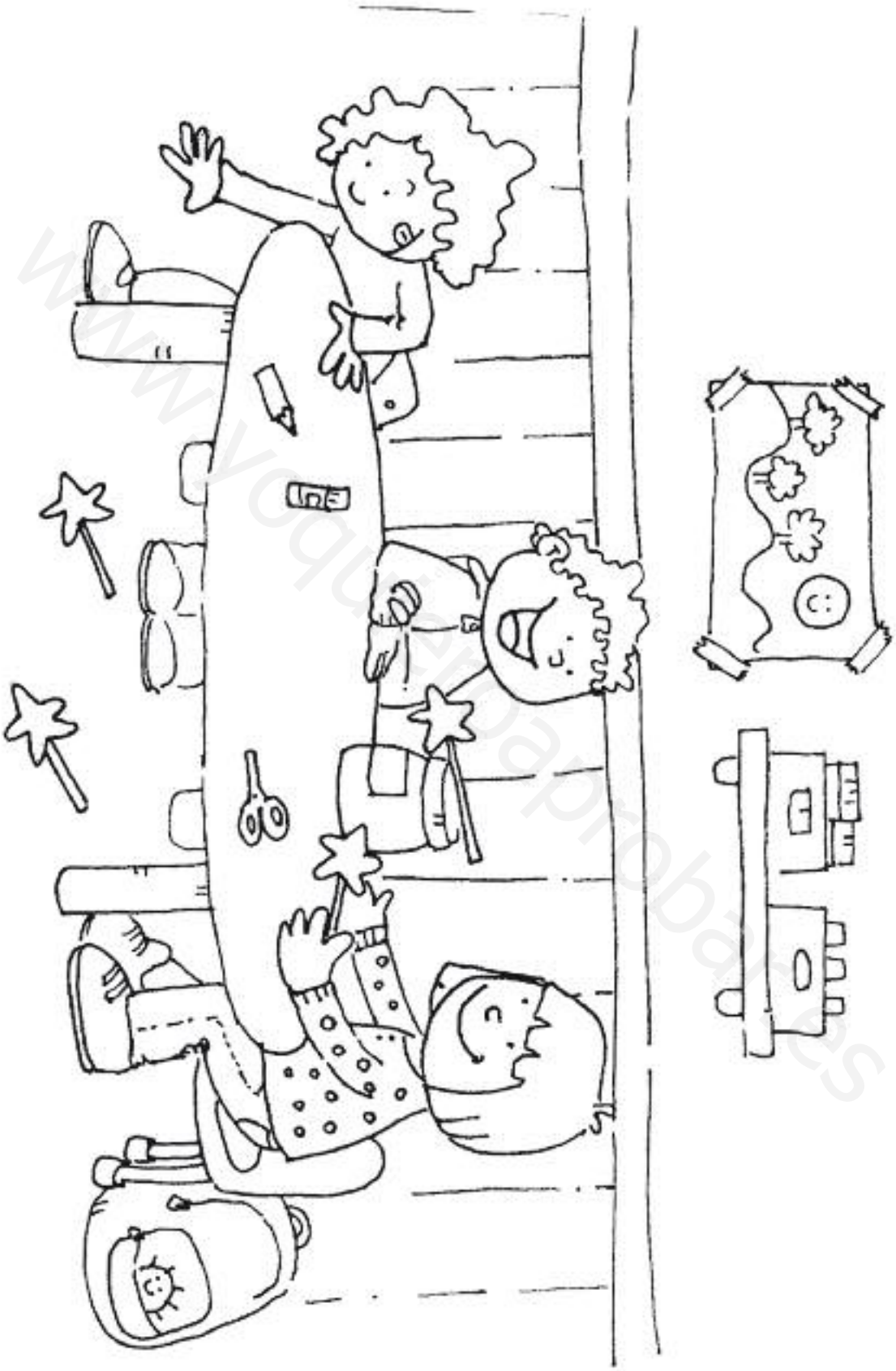

- Colorear la varita mágica que está encima del bote de pintura.
- Rodear una varita mágica debajo de la mesa.

www.yoquieroaprobar.es

Material fotocopiable. Ediciones SM

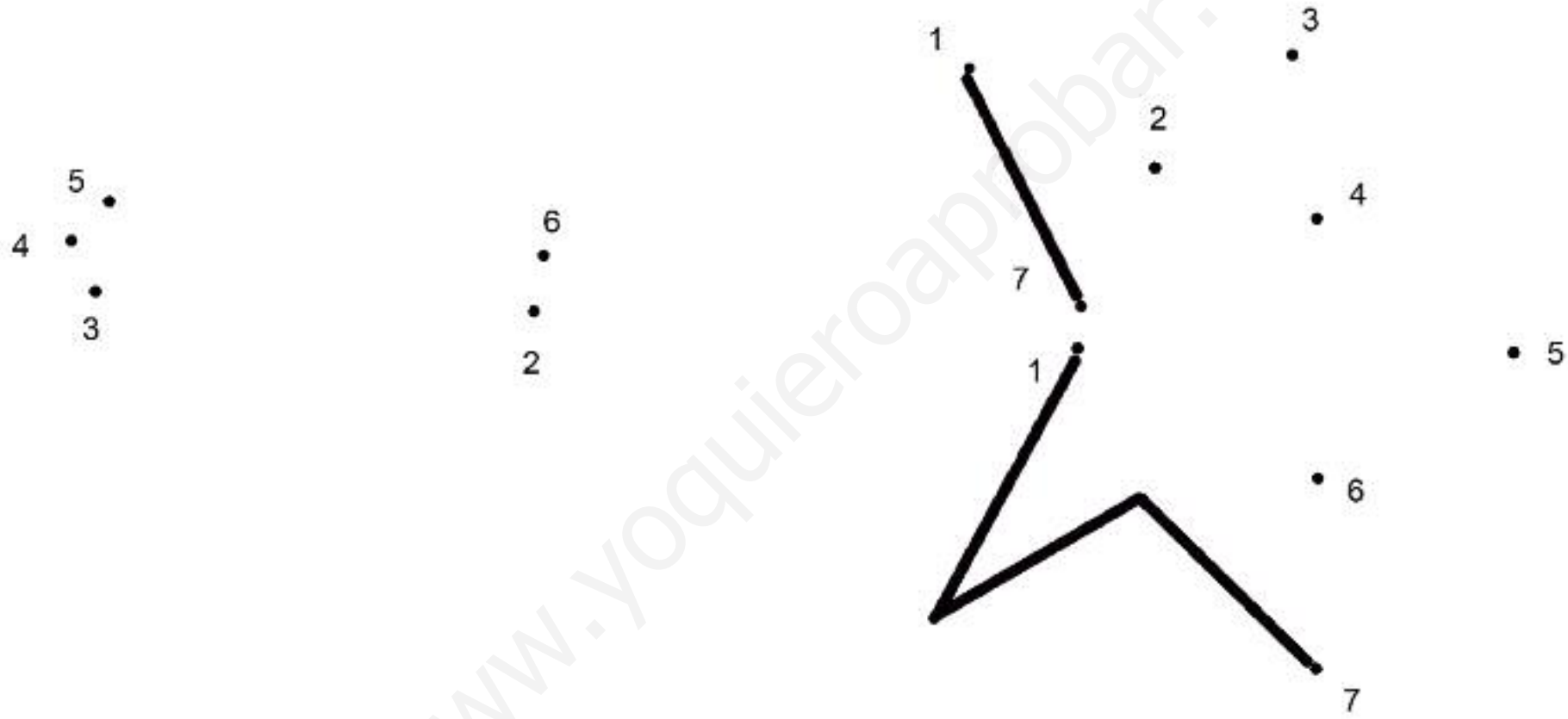

- Unir los números por orden para descubrir el dibujo escondido.

www.yoquieroaprobar.es

Material fotocopiable. Ediciones SM

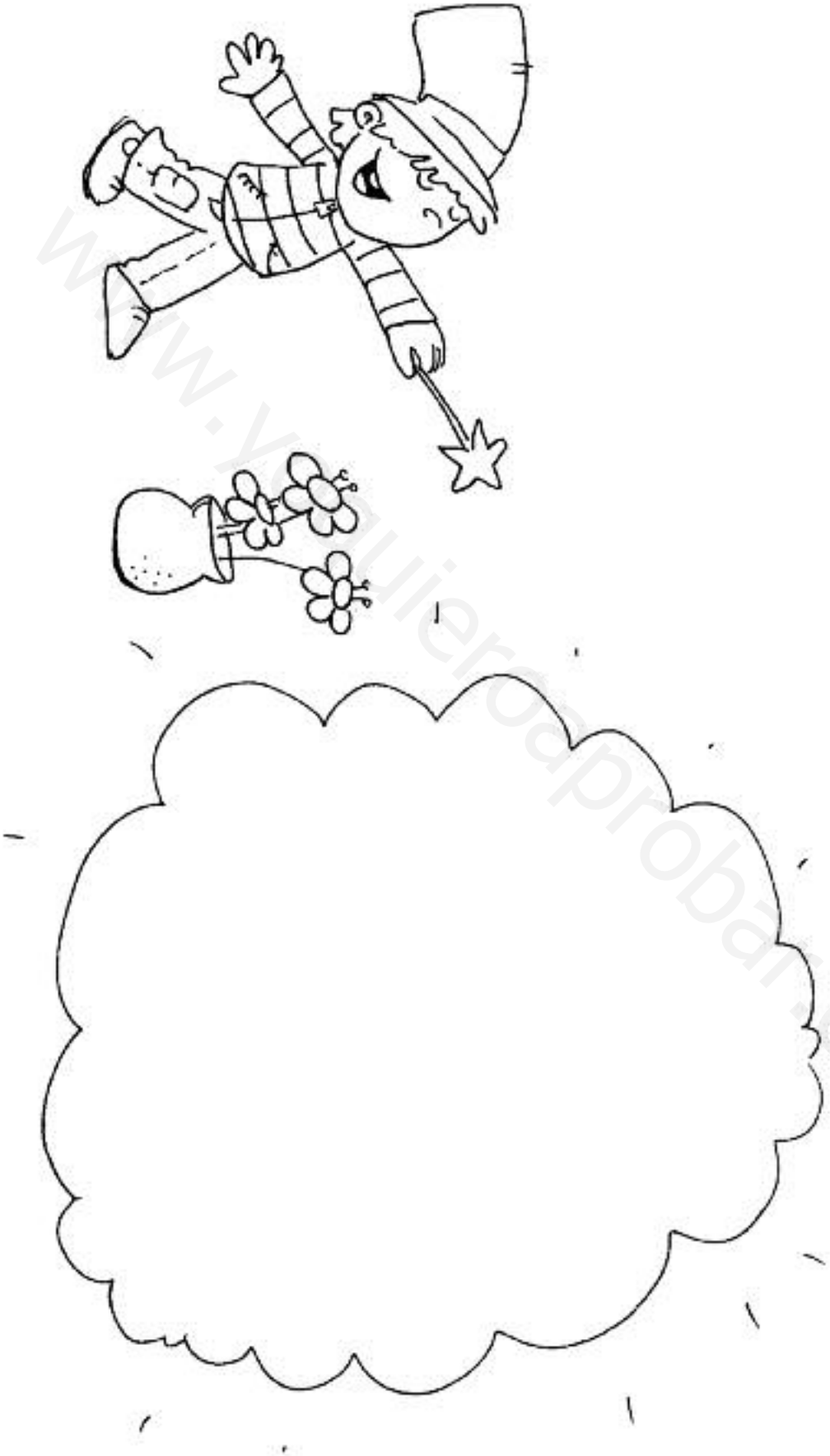

- Imaginar en qué podría convertirse el ramo de flores y dibujarlo.

www.yoquieroaprobar.es

Material fotocopiable. Ediciones SM

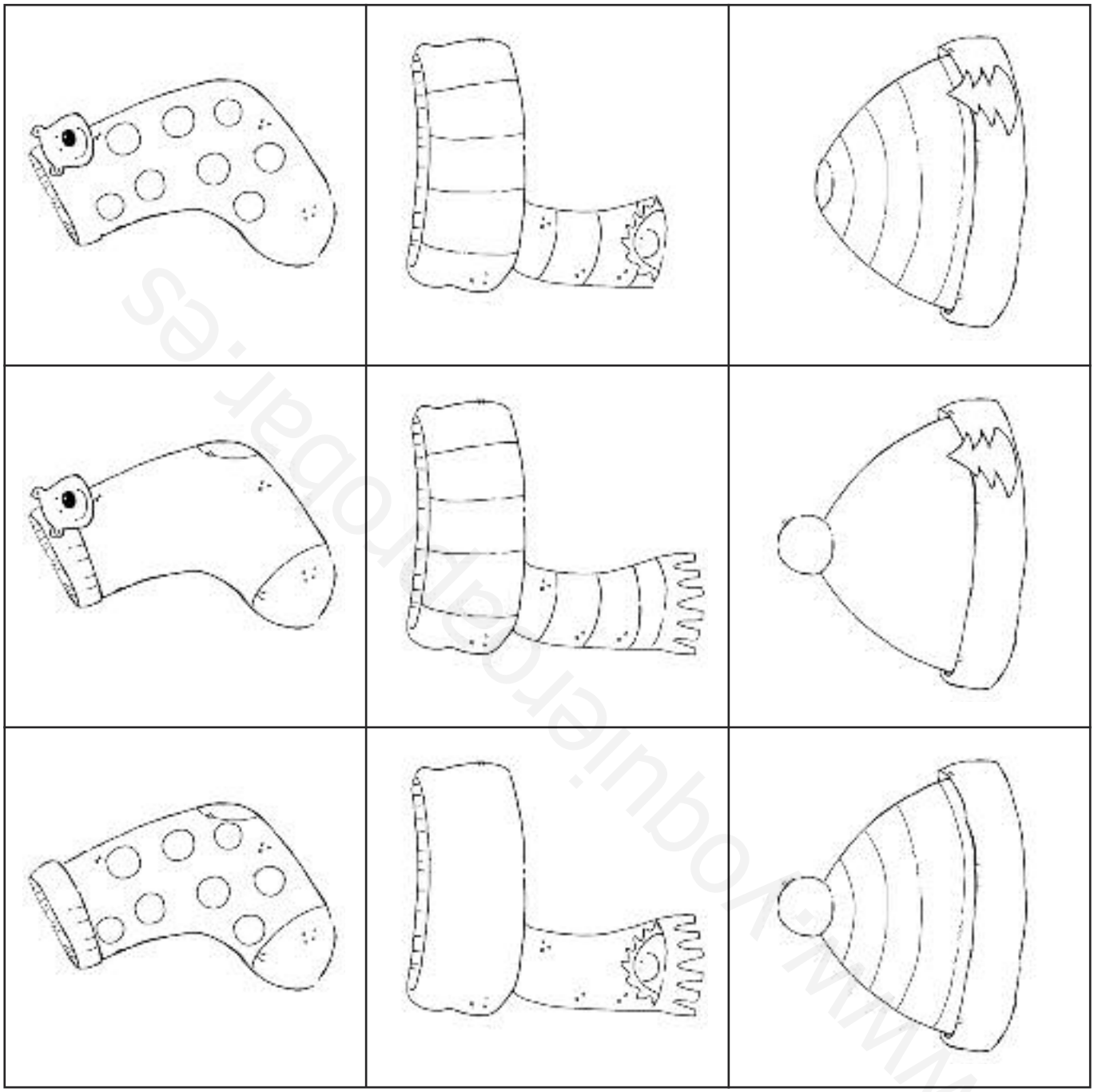

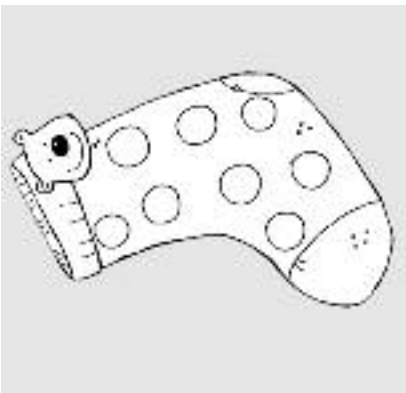

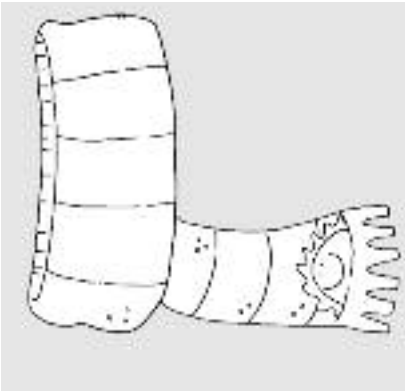

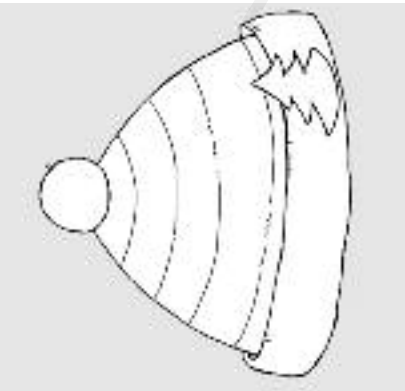

- Completar cada dibujo para que sea igual que el modelo.

www.yoquieroaprobar.es

UNIDAD 4

- Colorear los recuadros donde se relacionan las tiendas con sus dependientes.

	LIBRERÍA	PANADERÍA	FARMACIA
	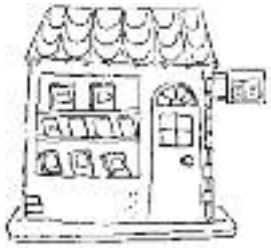	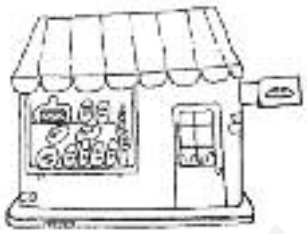	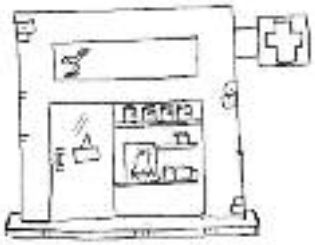
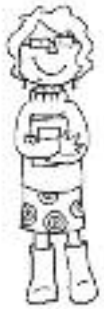			
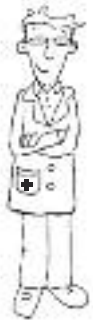			
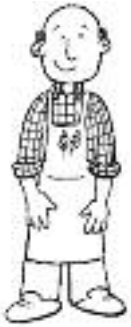			

www.yoquieroaprobar.es

Material fotocopiable. Ediciones SM

- Repasar y completar las grafías del 8.

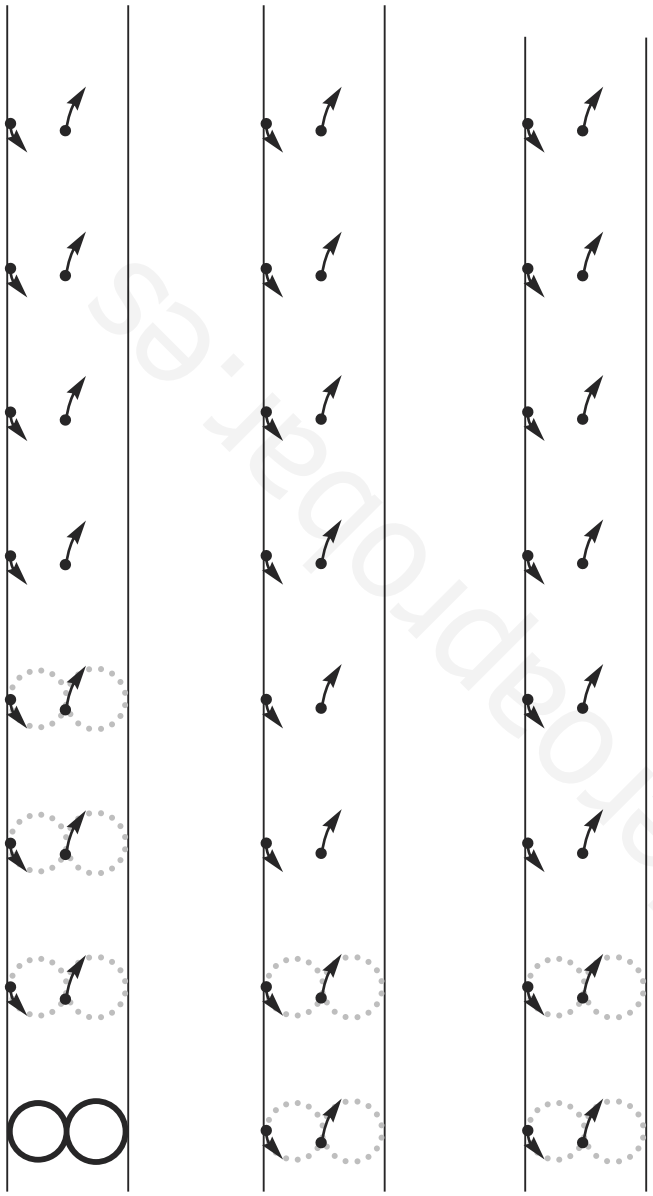

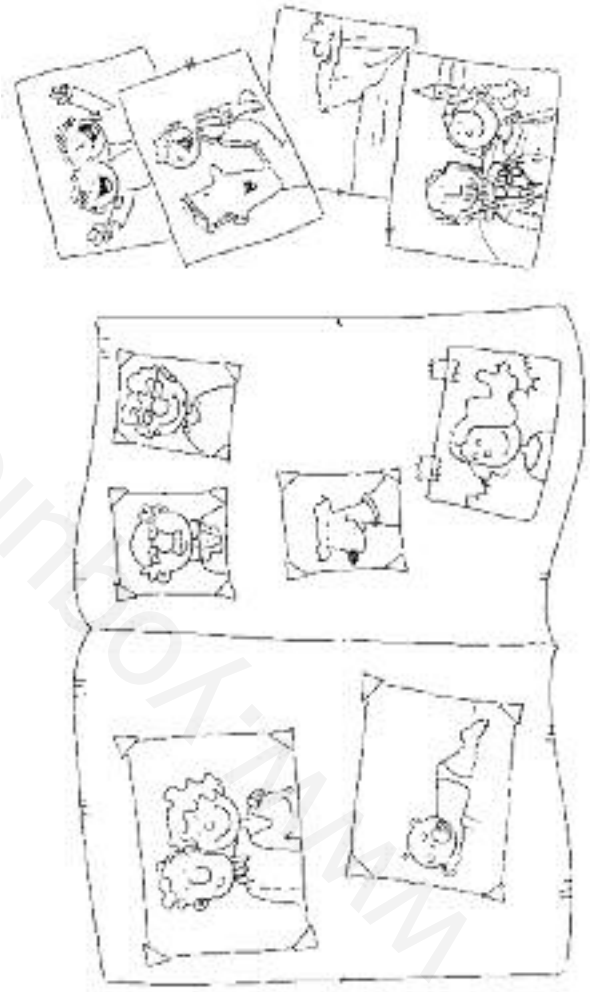

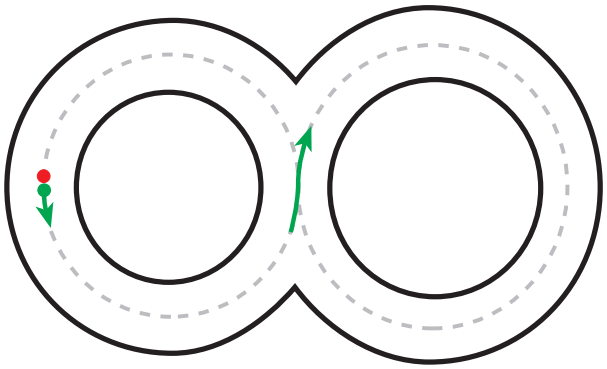

- Colorear ocho fotografías.

www.yoquieroaprobar.es

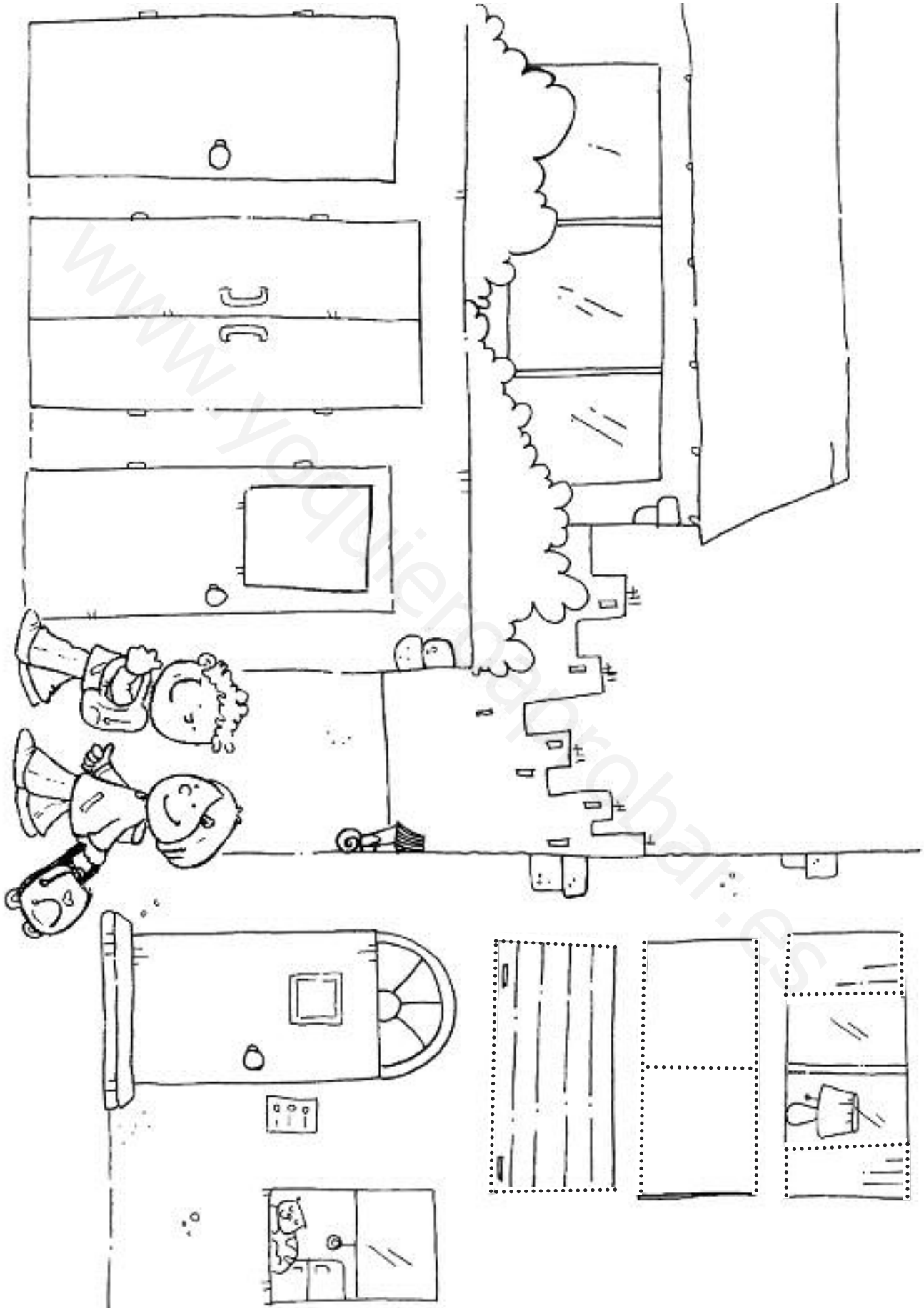

- Colorear la puerta del colegio que está en medio.
- Picar la ventana del medio del edificio.

www.yoquieroaprobar.es

Material fotocopiable. Ediciones SM

- Colorear en cada conjunto el número de elementos indicados y tachar el resto.

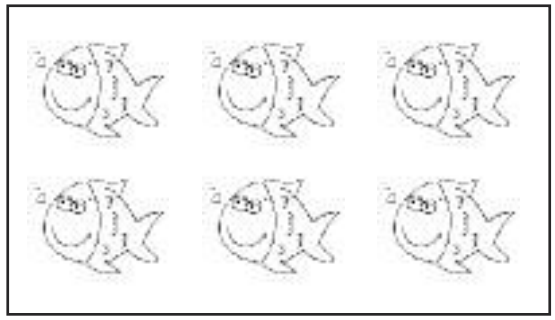

6 + 2 = _____

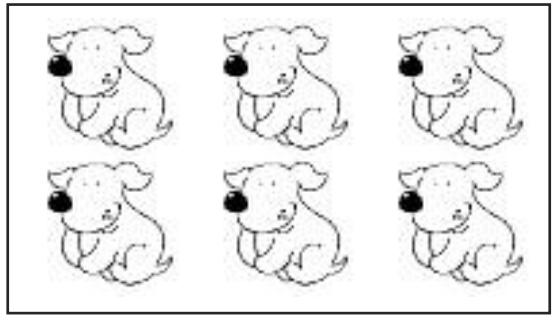

4 + 3 = _____

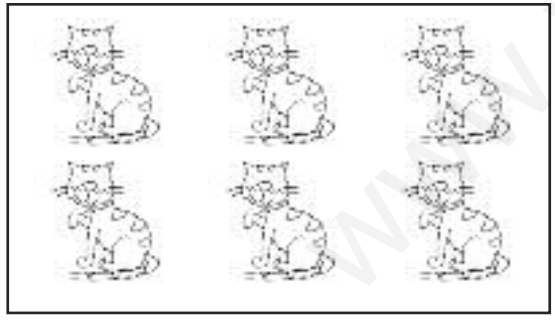

5 + 3 = _____

www.yoquieroaprobar.es

Material fotocopiable. Ediciones SM

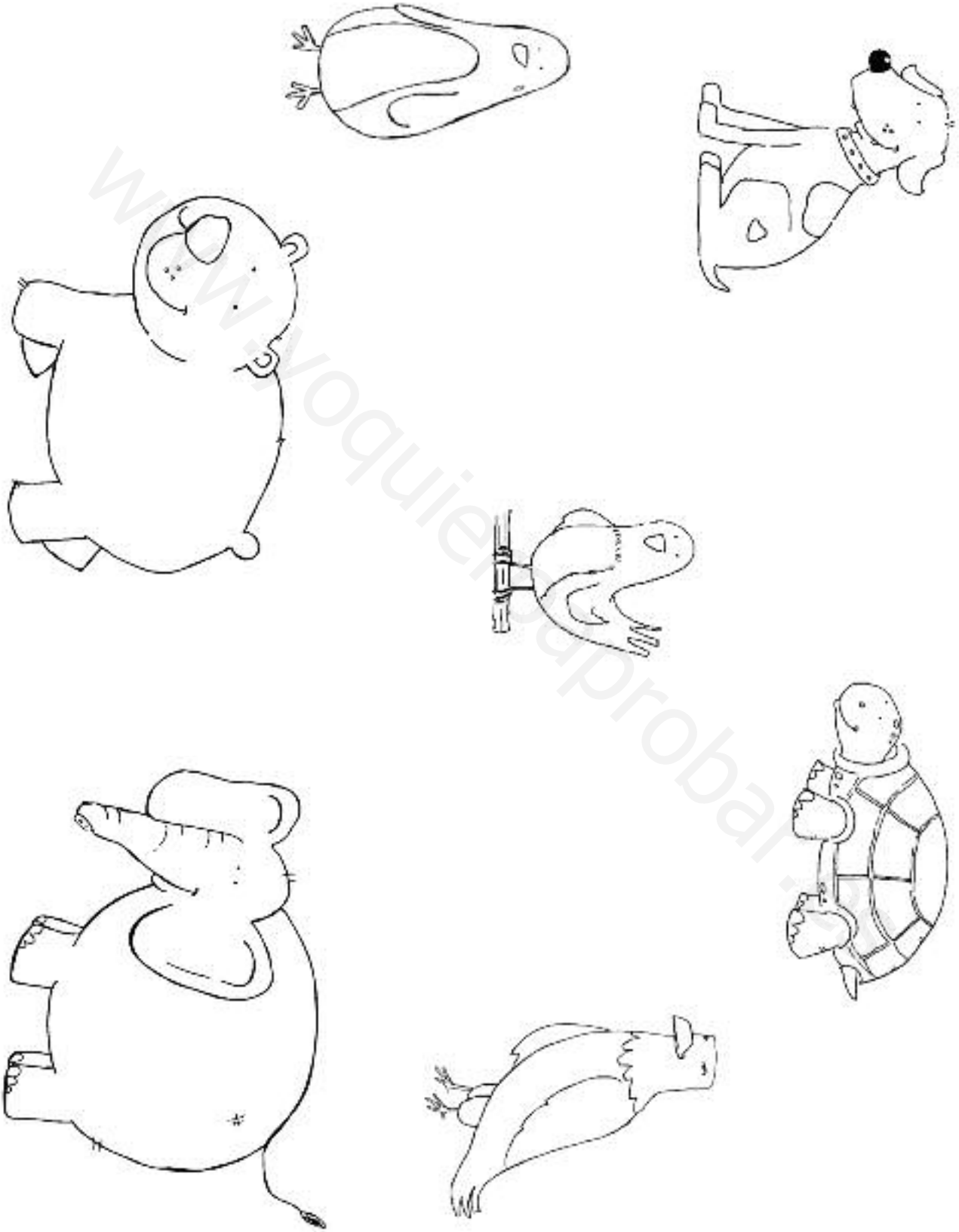

- Tachar los animales que no son domésticos. Luego, tachar los animales que no tienen pelo. Colorear el que queda.

www.yoquieroaprobar.es

Material fotocopiable. Ediciones SM

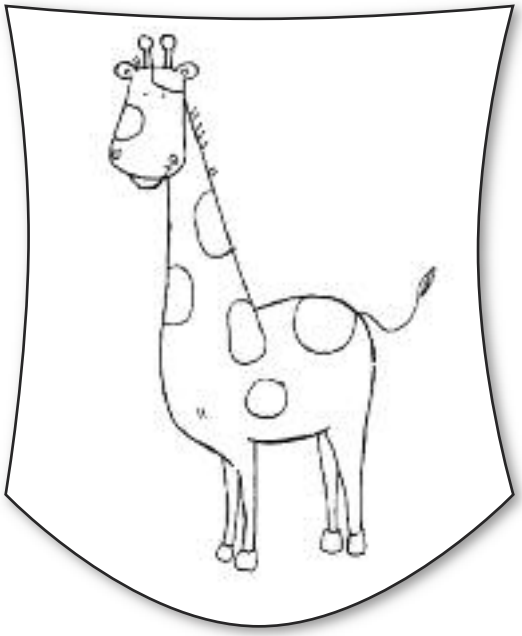

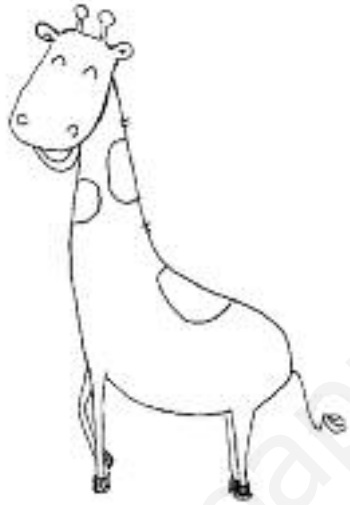

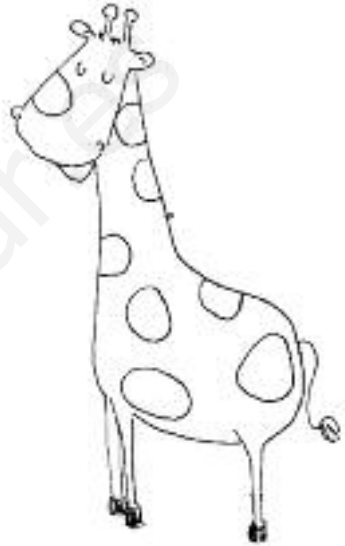

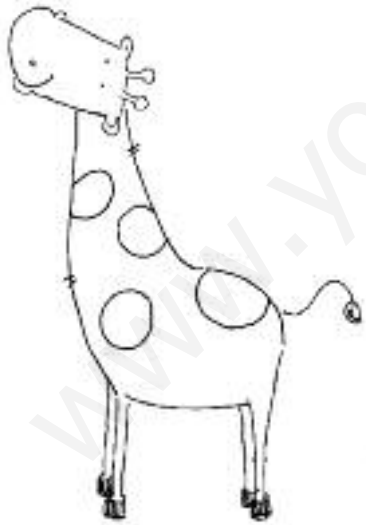

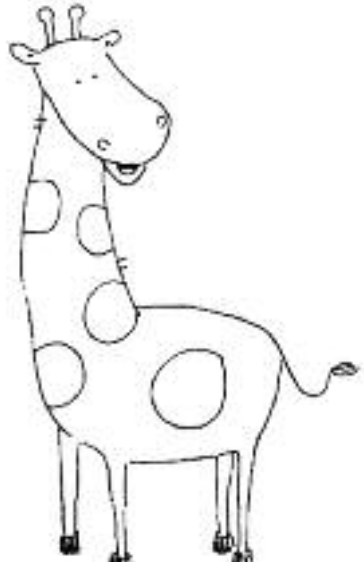

- Colorear la jirafa que tiene más manchas que el modelo.
- Rodear las que tienen menos de seis manchas.

www.yoquieroaprobar.es

Material fotocopiable. Ediciones SM

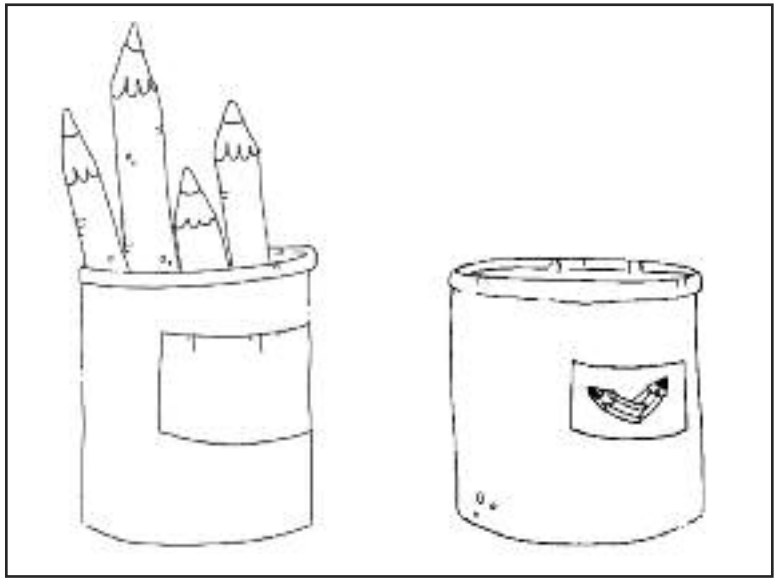

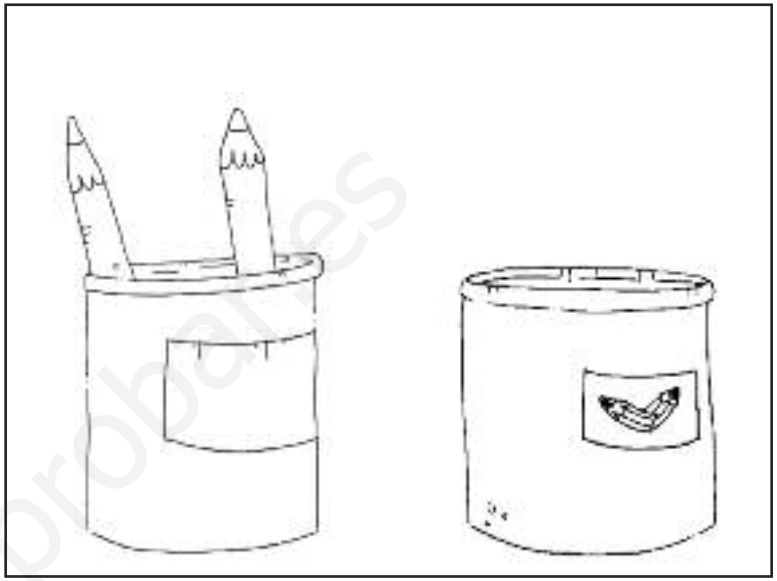

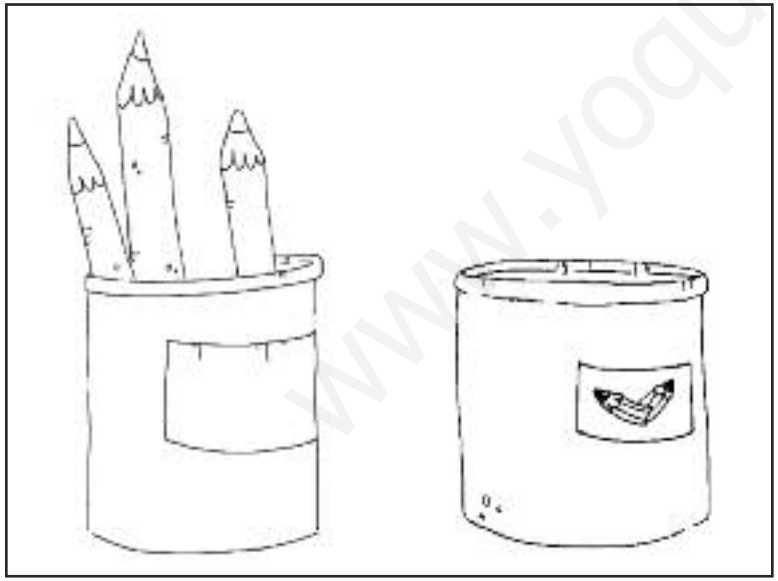

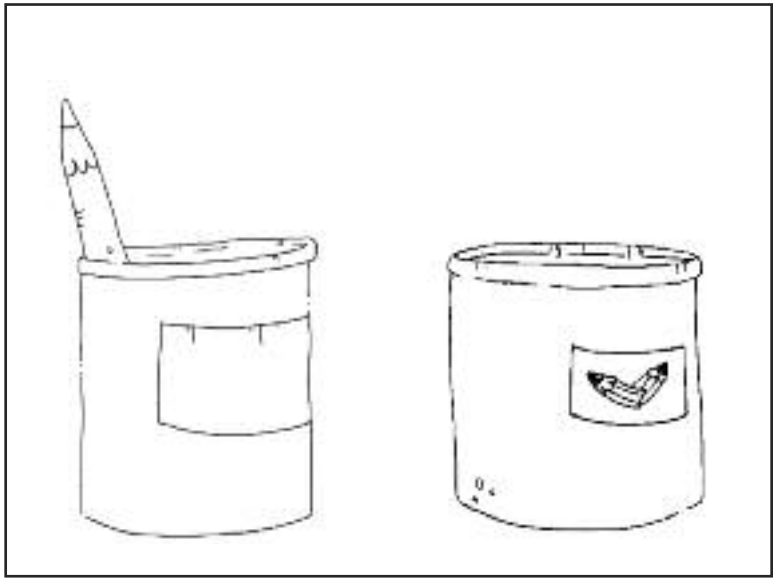

- Dibujar los lápices que hacen falta para que siempre haya ocho entre los dos botes.

www.yoquieroaprobar.es

Material fotocopiable. Ediciones SM

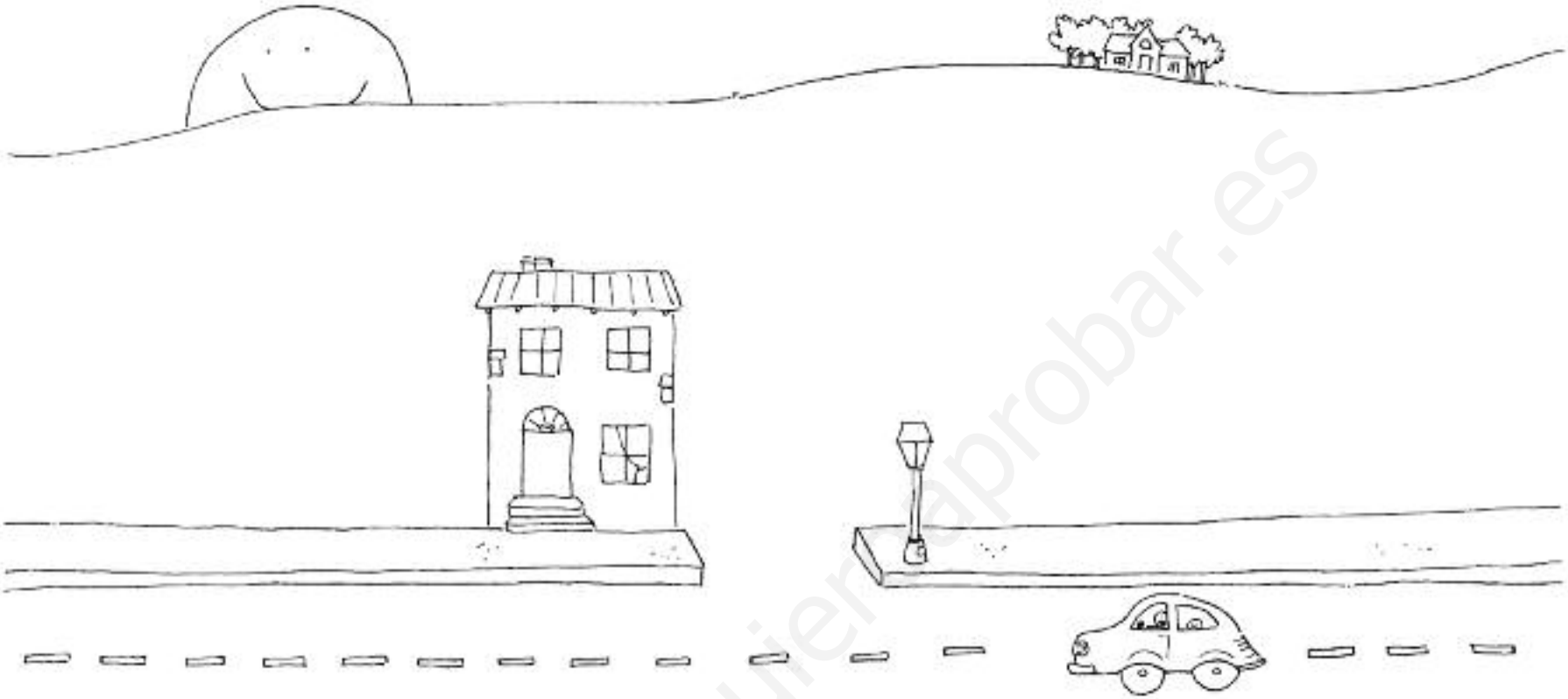

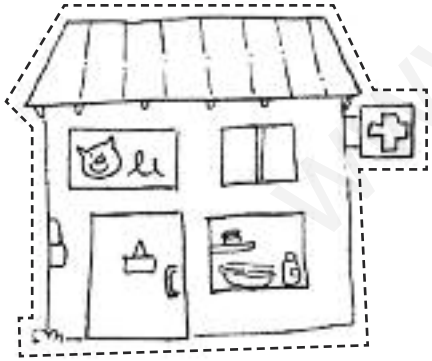

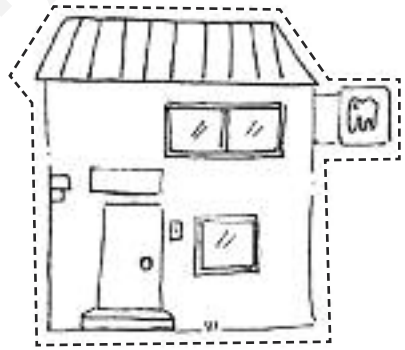

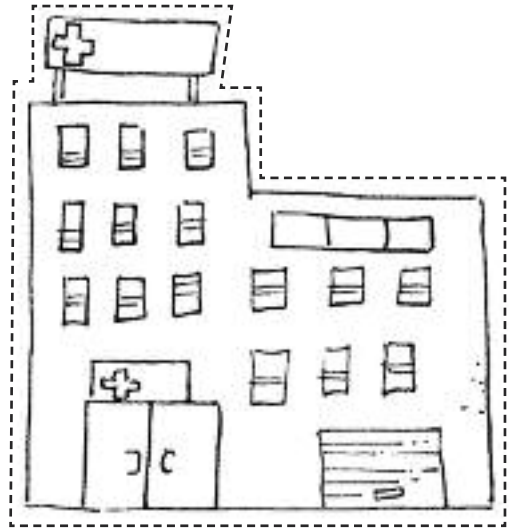

- Recortar y pegar el hospital y la clínica dental en la acera de la derecha y la clínica veterinaria en la acera de la izquierda.

www.yoquieroaprobar.es

Material fotocopiable. Ediciones SM

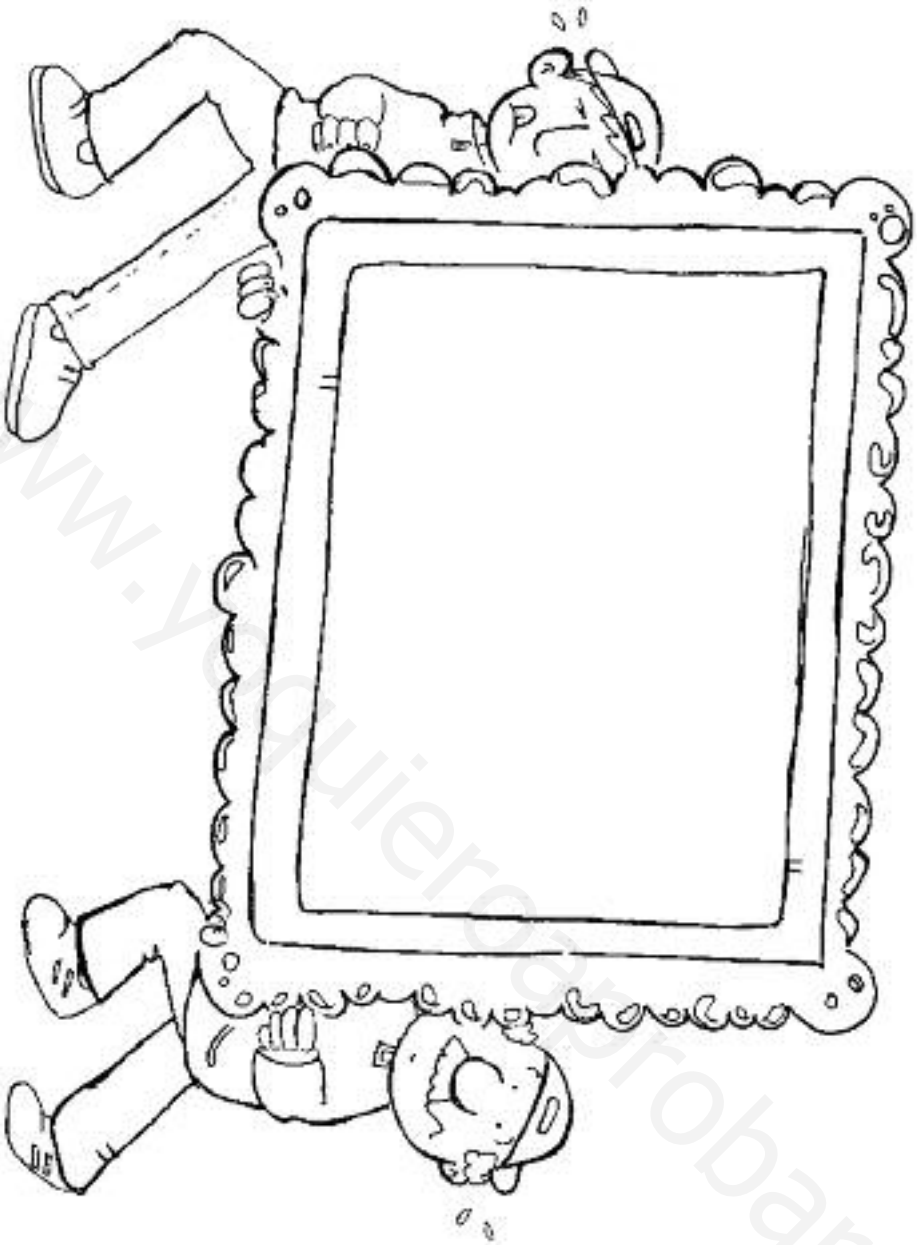

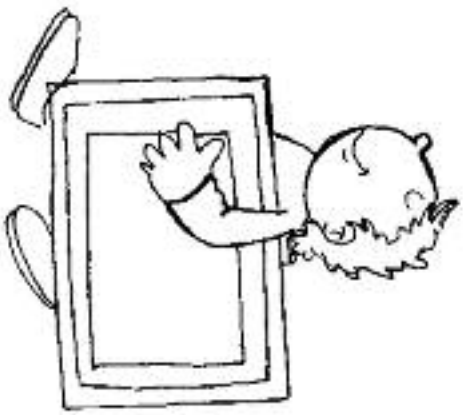

- Crear una obra de arte dentro del marco pesado.
- Colorear el marco ligero.

www.yoquieroaprobar.es

Material fotocopiable. Ediciones SM

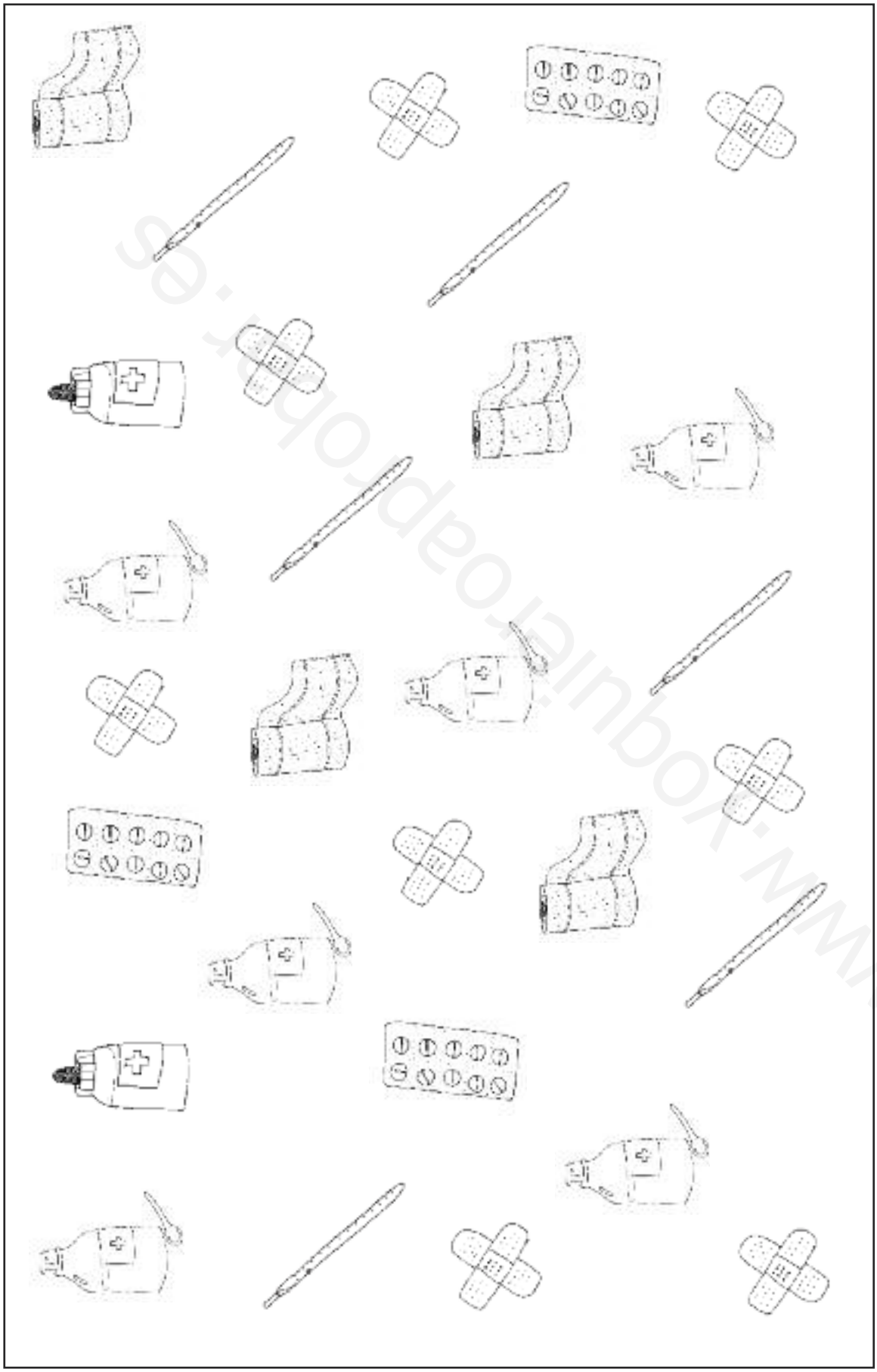

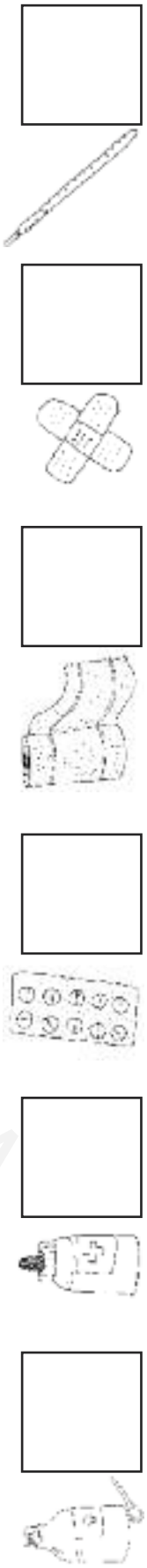

- Escribir el número de elementos que hay de cada tipo.
- Colorear los objetos del grupo en el que hay más.

www.yoquieroaprobar.es

Material fotocopiable. Ediciones SM

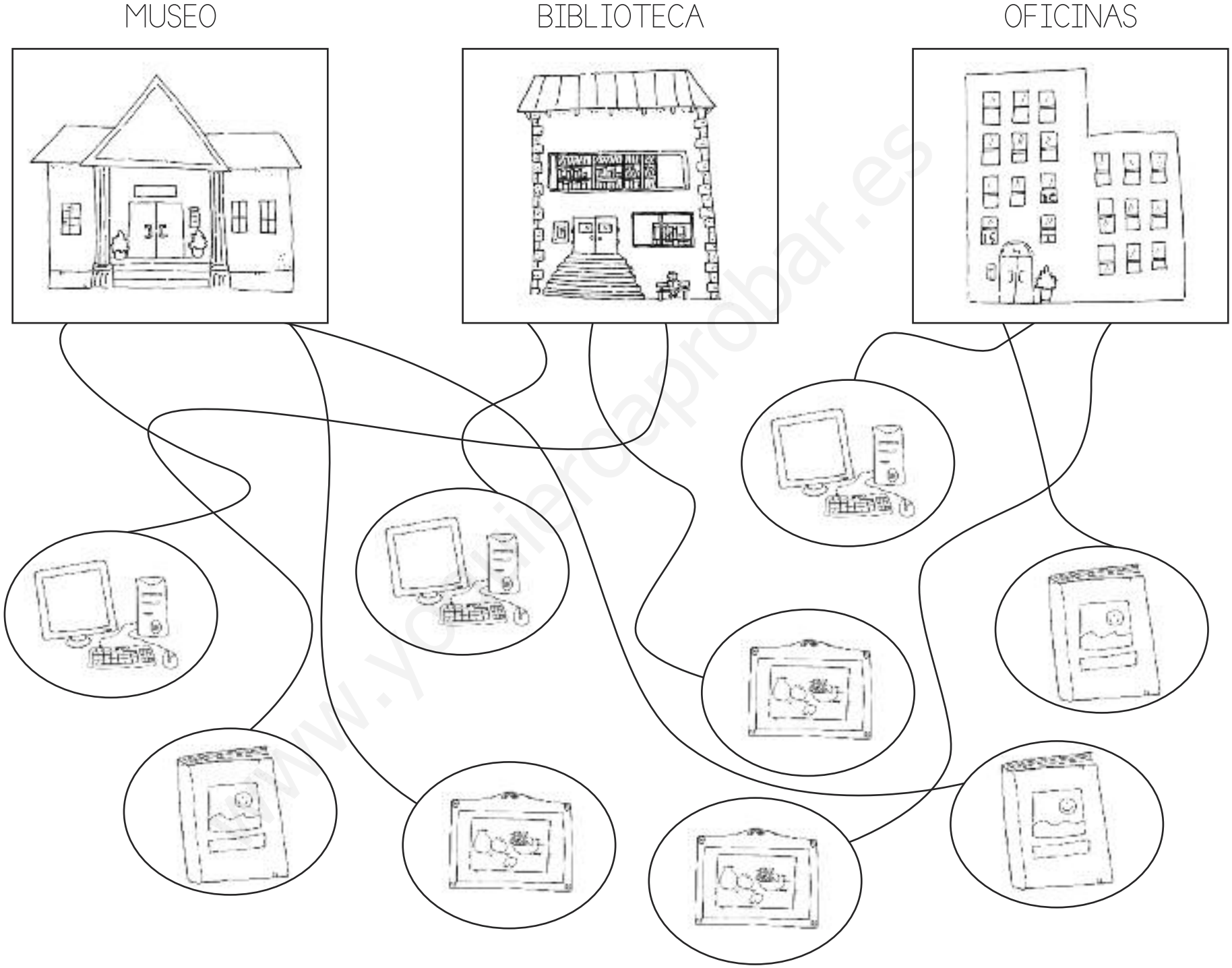

- Colorear los elementos que están unidos correctamente al lugar donde se encuentran.

www.yoquieroaprobar.es

Material fotocopiable. Ediciones SM

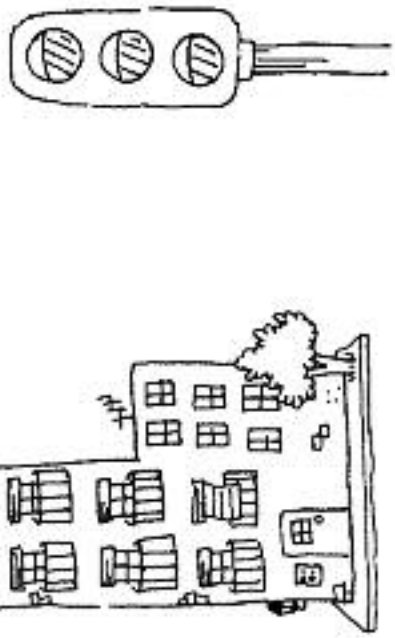

- Observar los dibujos y memorizarlos. Doblar la hoja por la mitad y dibujarlos.

www.yoquieroaprobar.es

- Tachar los elementos que sobran en cada grupo para conseguir la cantidad indicada.

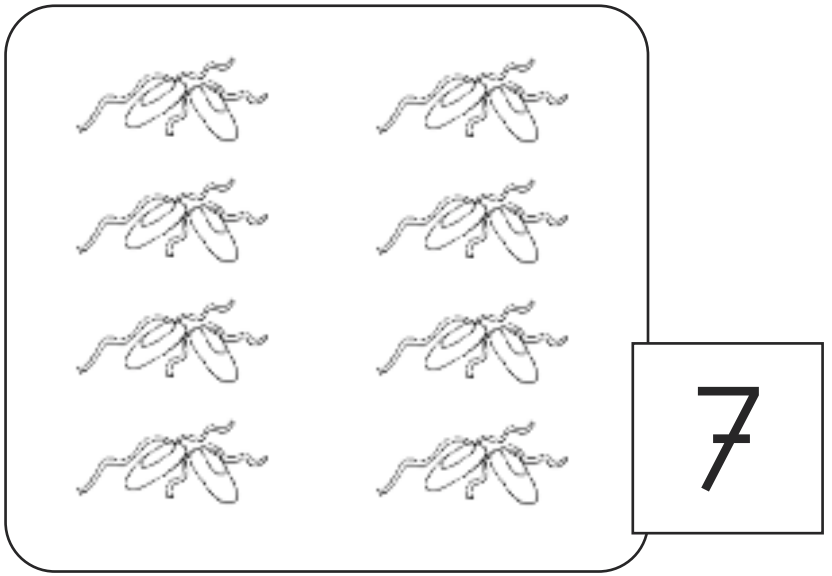

7

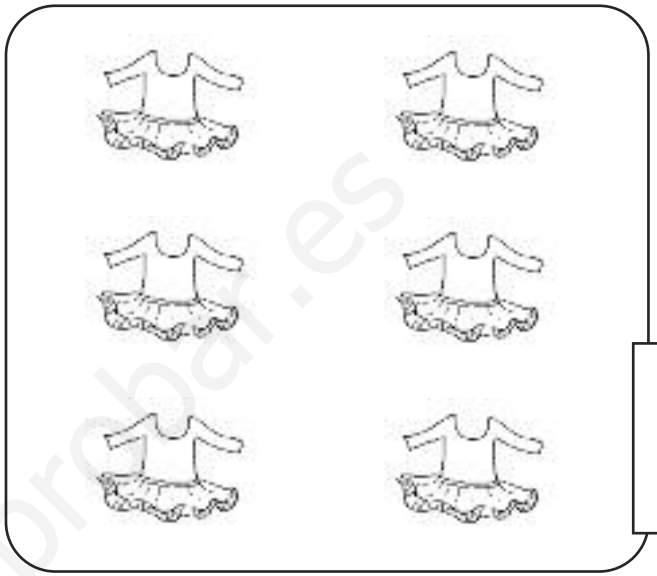

4

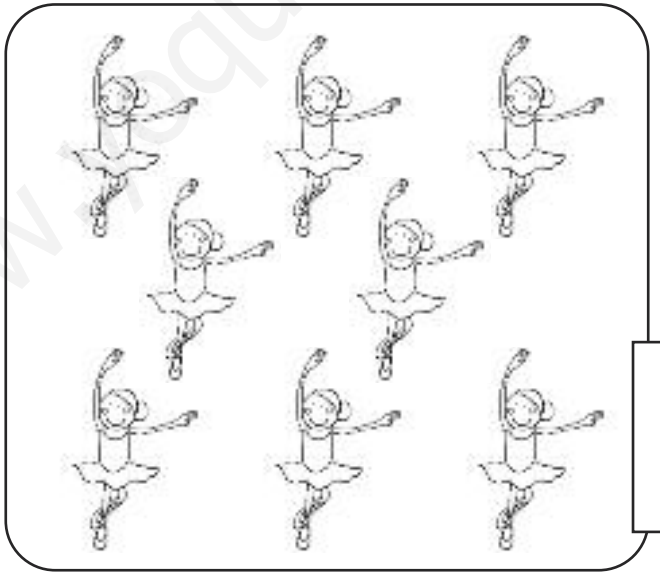

8

Material fotocopiable. Ediciones SM

www.yoquieroaprobar.es

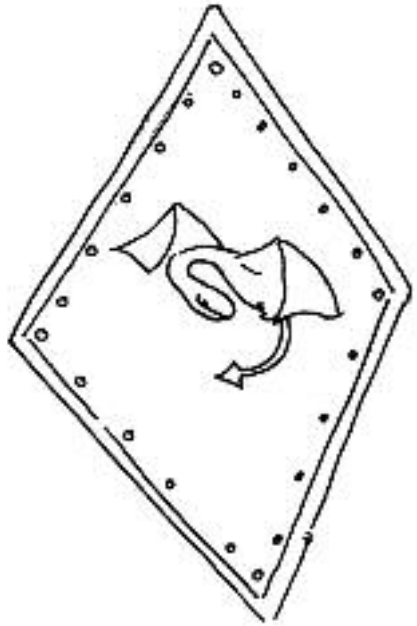

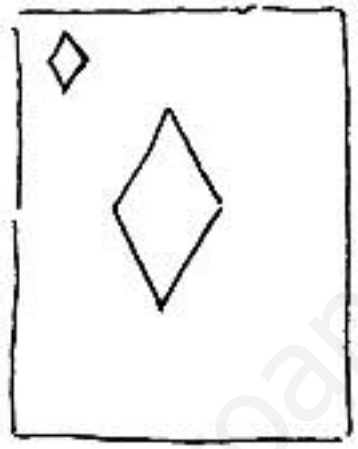

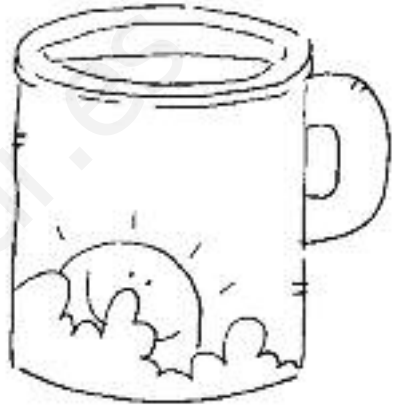

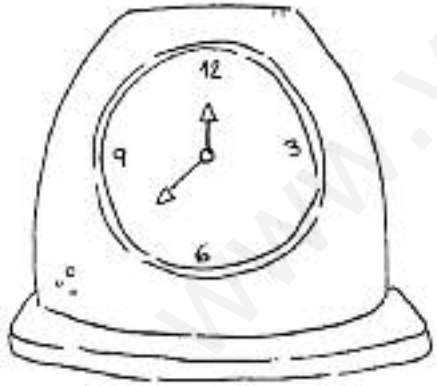

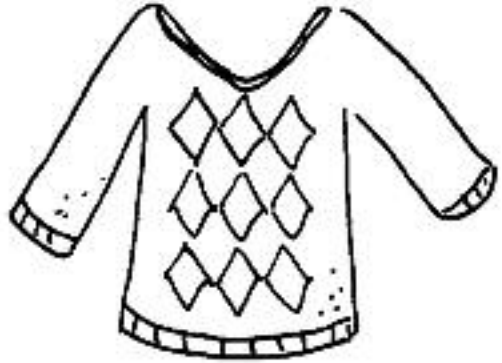

- Colorear los elementos que tienen forma de rombo o que tienen algún rombo en su interior.

www.yoquieroaprobar.es

Material fotocopiable. Ediciones SM

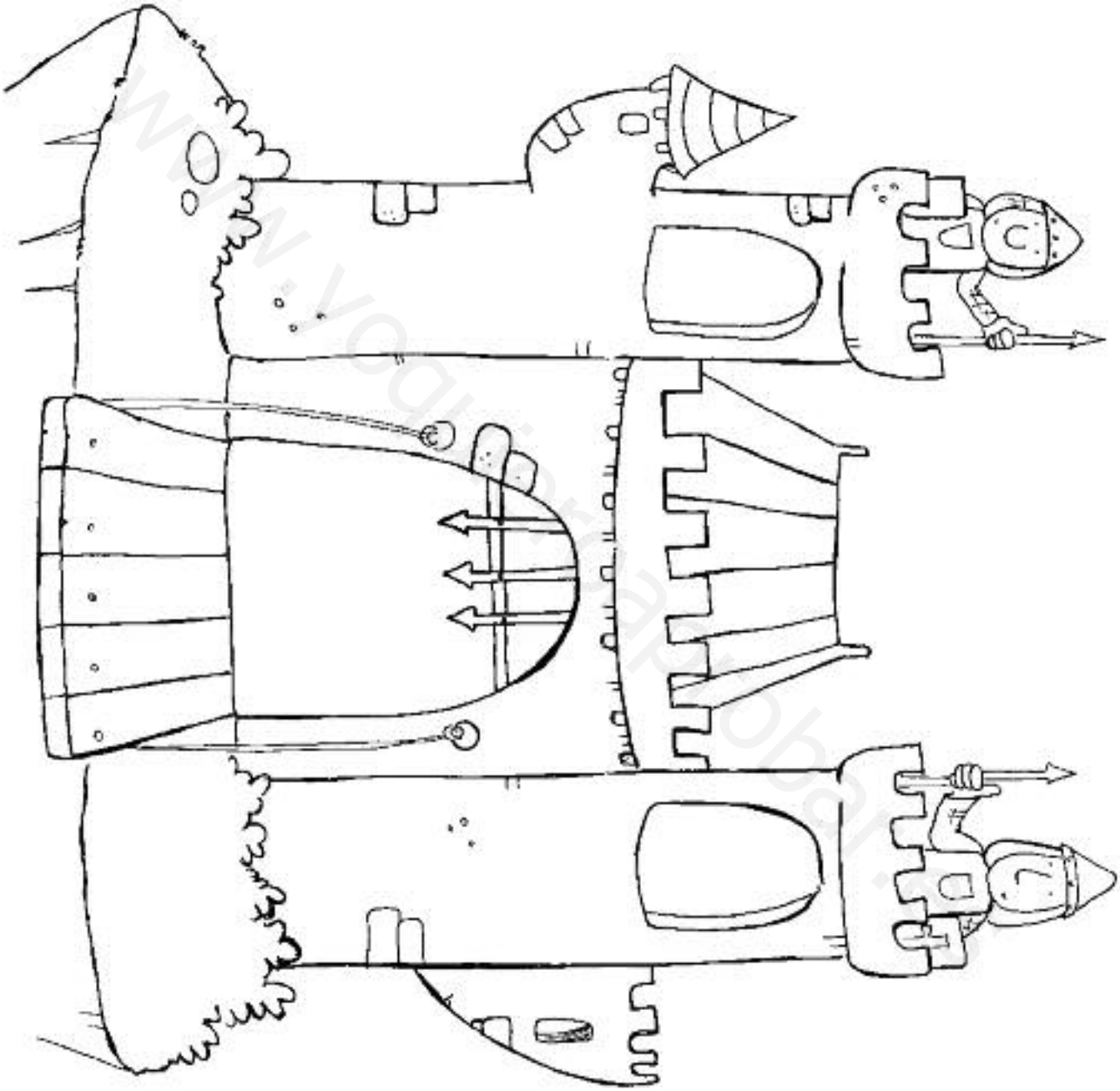

- Colorear al caballero que está en la torre derecha del castillo.
- Dibujar una princesa en la ventana de la izquierda.

www.yoquieroaprobar.es

Material fotocopiable. Ediciones SM

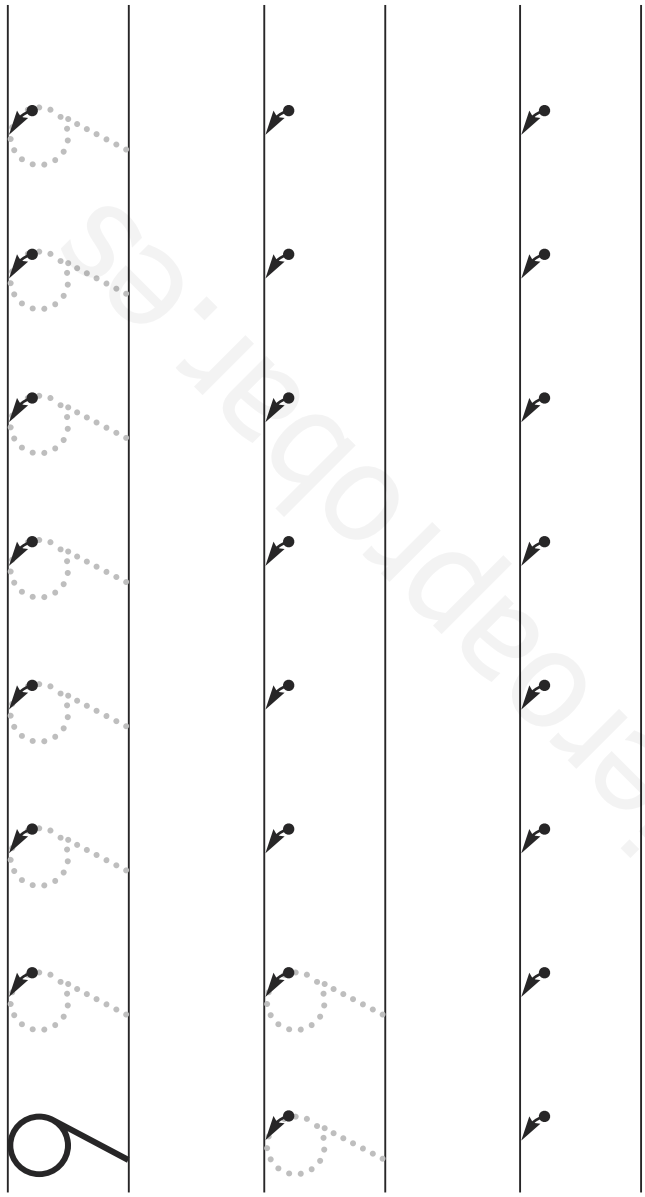

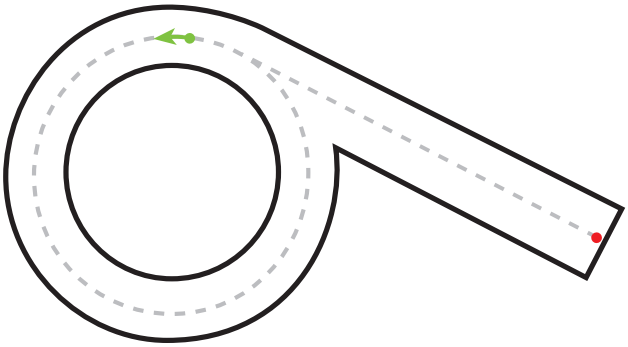

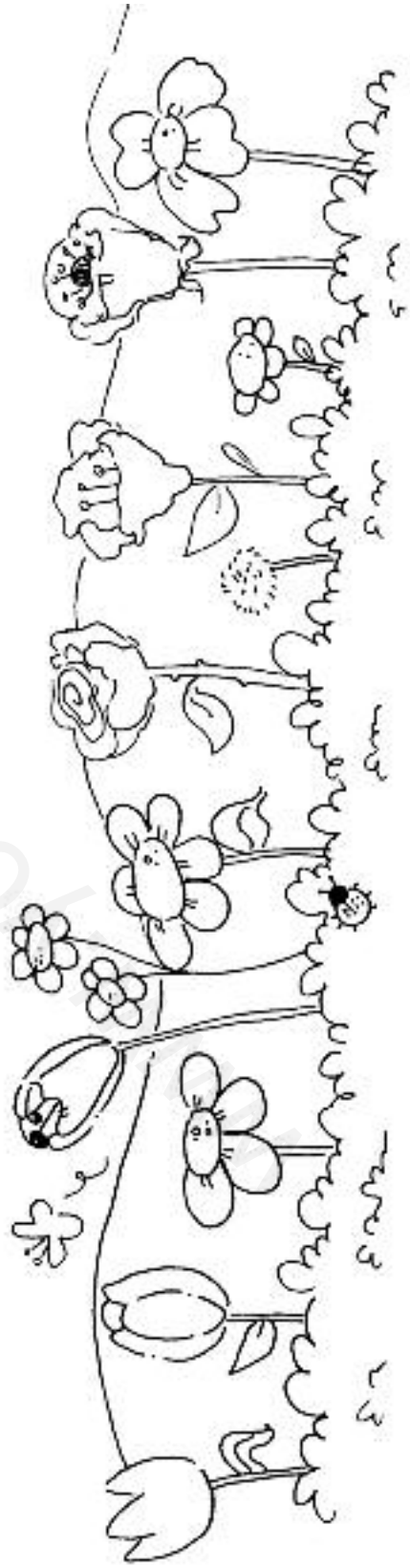

- Repasar y completar las grafías del 9.
- Colorear nueve flores.

www.bookmerecopiable.es

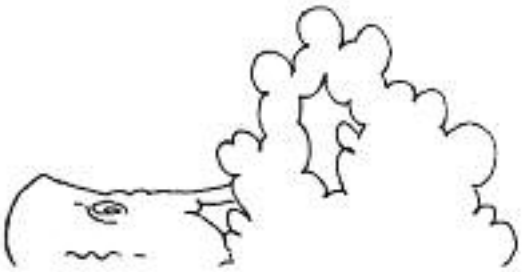

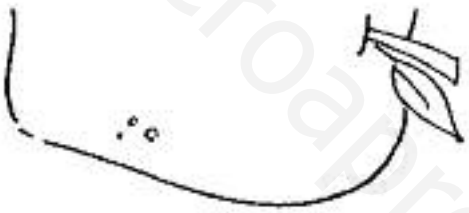

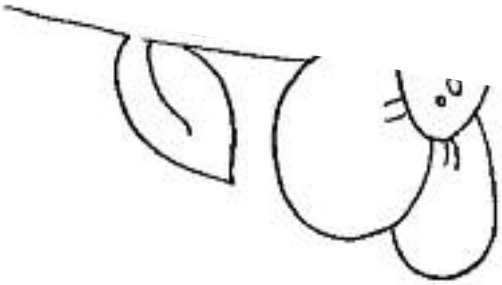

- Completar las figuras añadiendo la mitad que falta.

www.yoquieroaprobar.es

Material fotocopiable. Ediciones SM

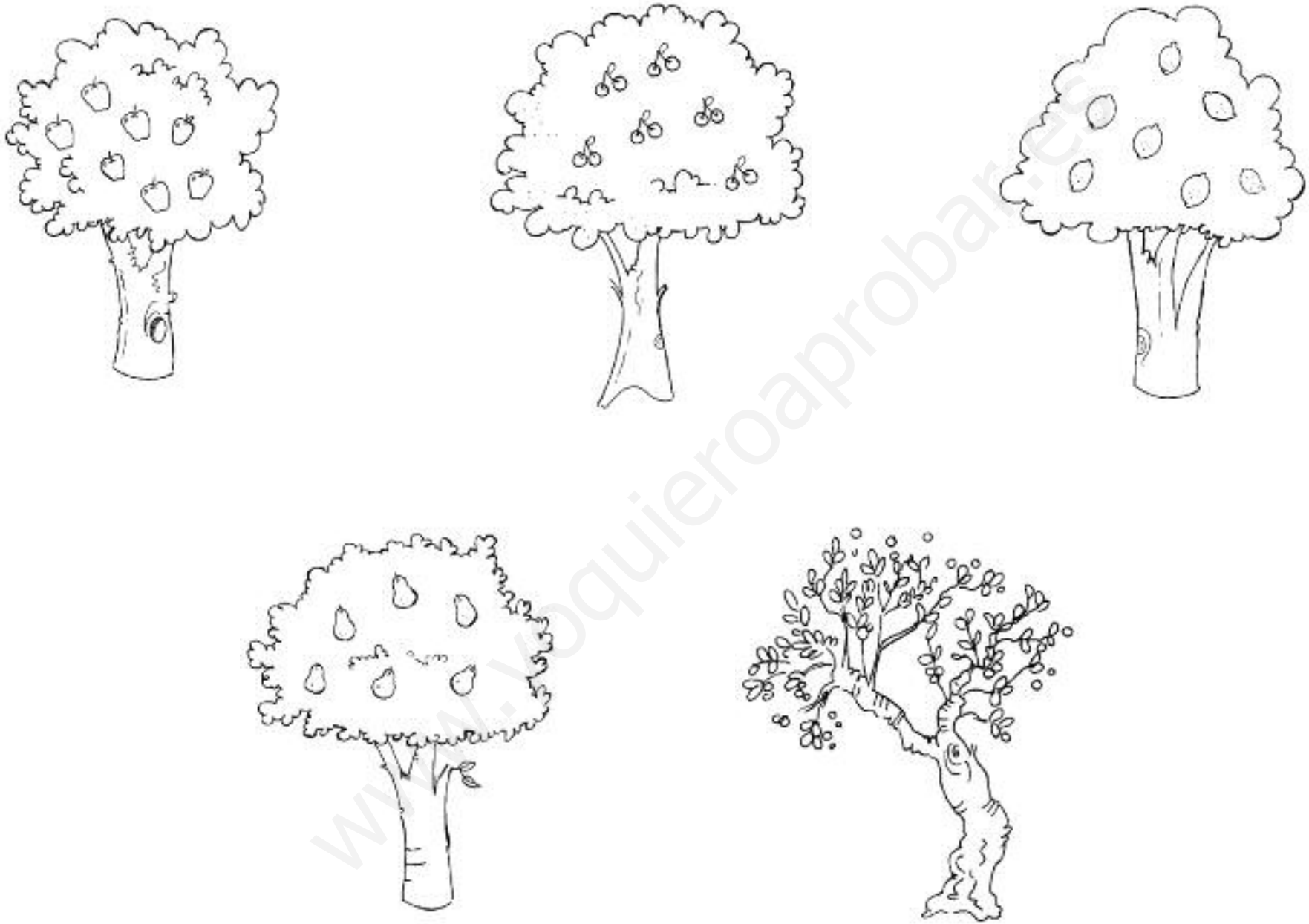

- Colorear el árbol que está situado entre el manzano y el limonero.

www.yoquieroaprobar.es

Material fotocopiable. Ediciones SM

- Dibujar el doble de los elementos que hay en cada caso.

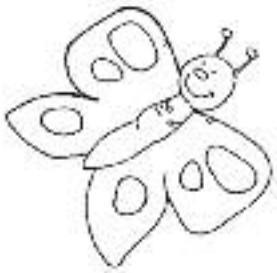	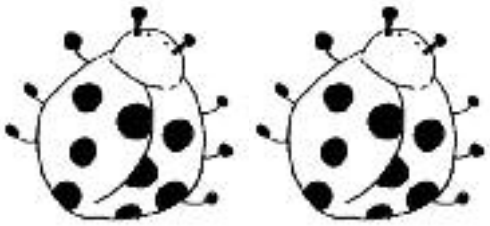	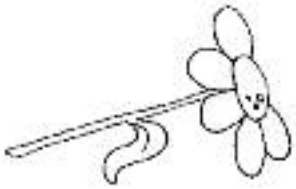

www.yoquieroaprobar.es

Material fotocopiable. Ediciones SM

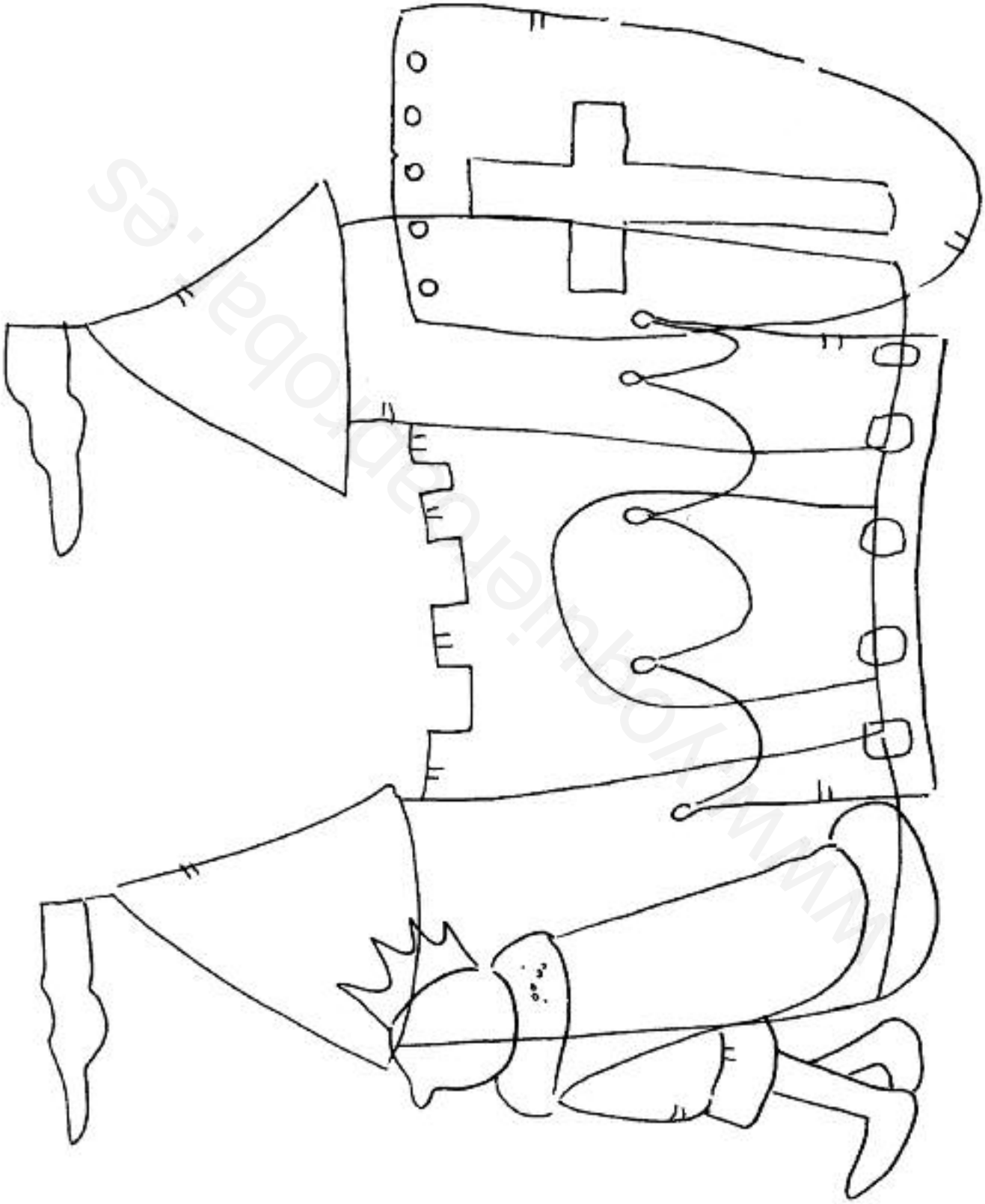

- Buscar el castillo escondido y colorearlo.

www.yoquieroaprobar.es

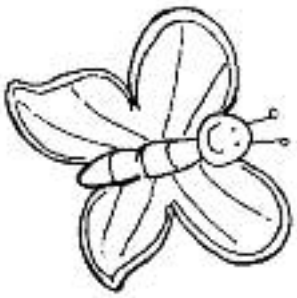

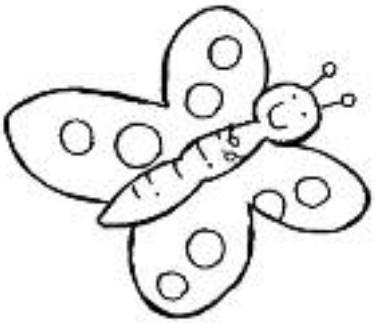

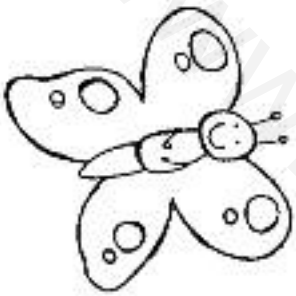

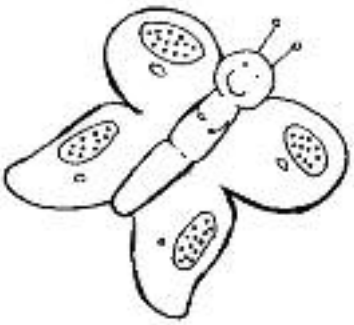

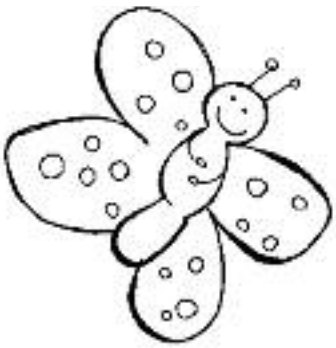

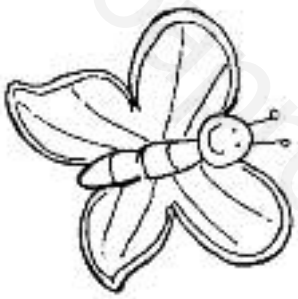

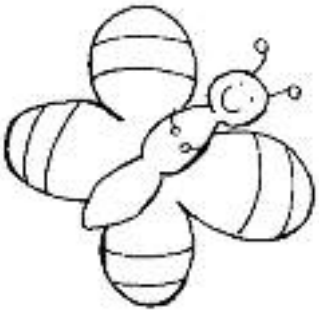

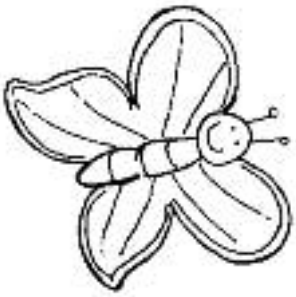

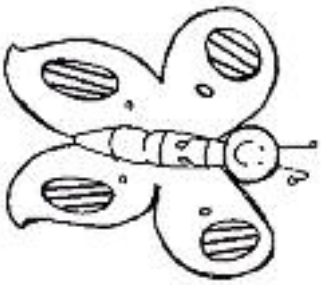

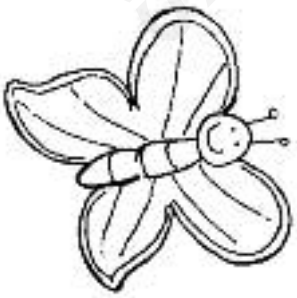

- Colorear las mariposas que son iguales entre sí.

www.yoquieroaprobar.es

Material fotocopiable. Ediciones SM

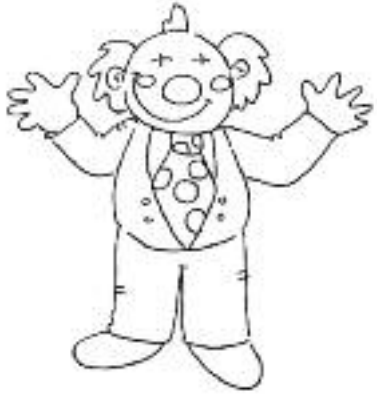

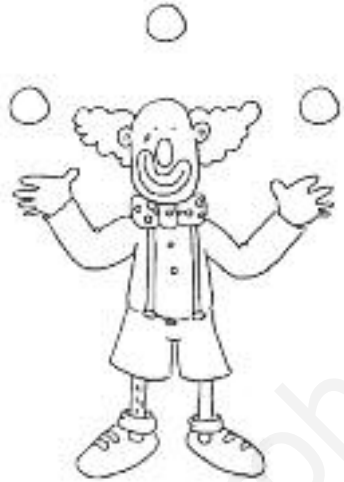

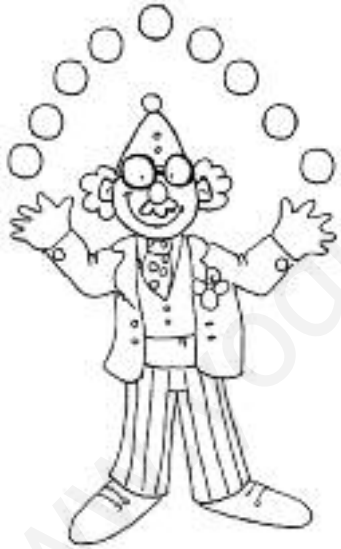

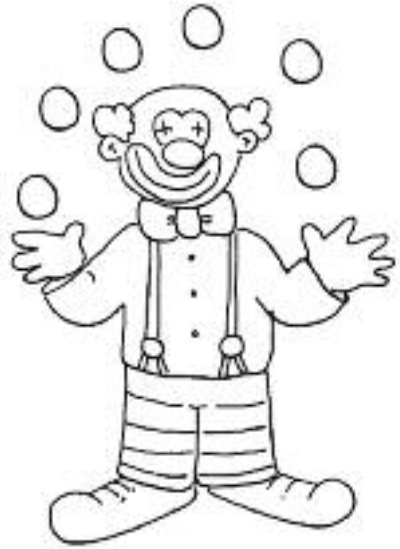

- Escribir el número de pelotas que tiene cada payaso.
- Colorear el payaso que no tiene ninguna pelota.

www.yoquieroaprobar.es

Material fotocopiable. Ediciones SM

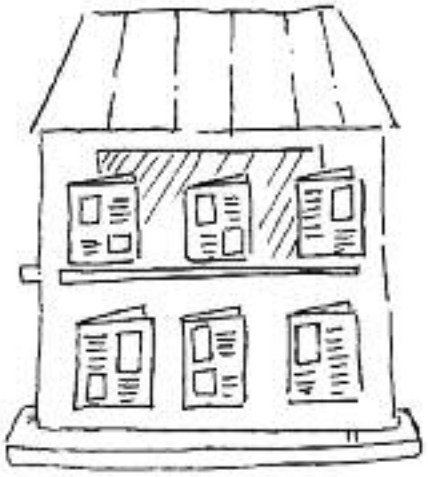

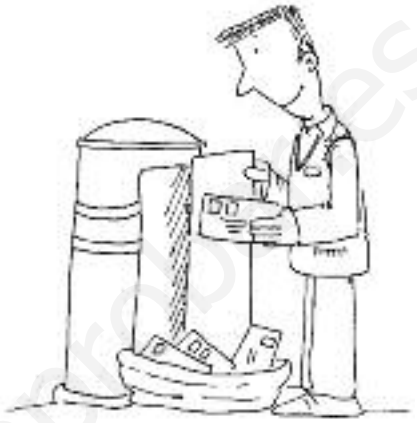

3
+
3
___

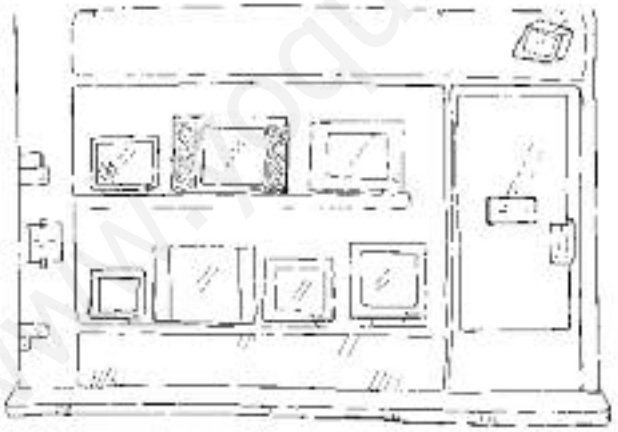

1
+
3
___

3
+
4
___

www.yoquieroaprobar.es

Material fotocopiable. Ediciones SM

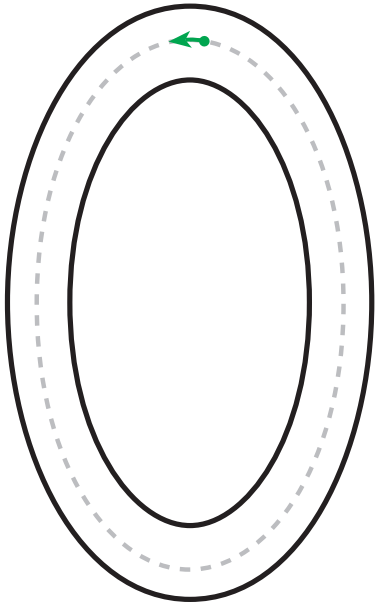

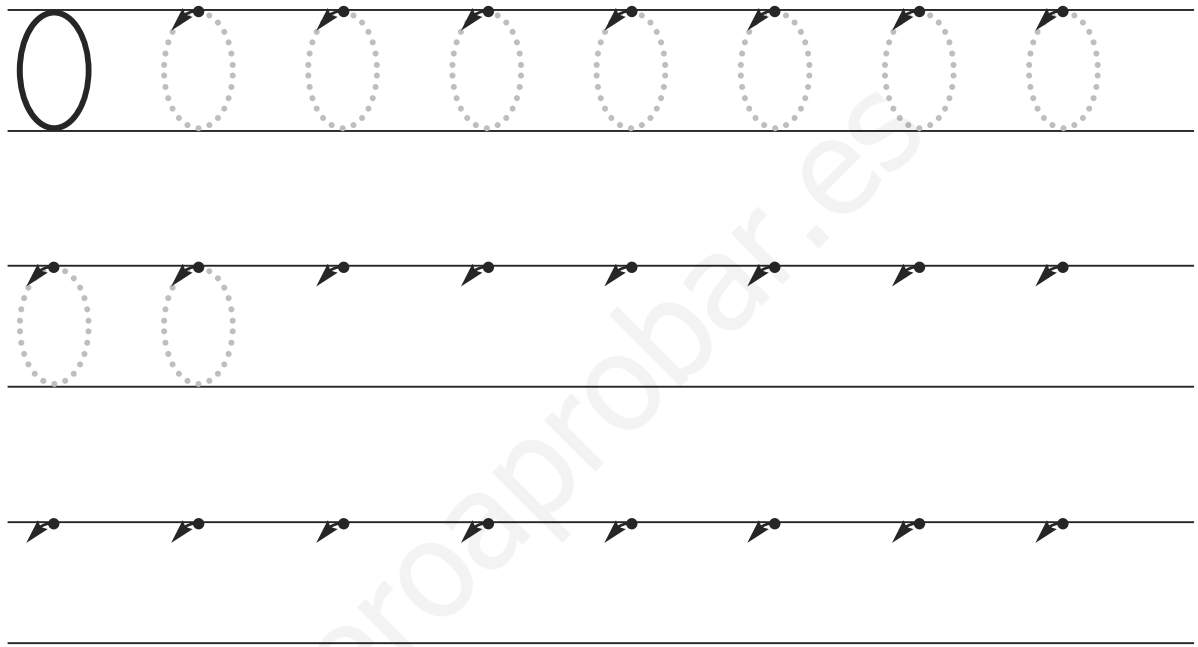

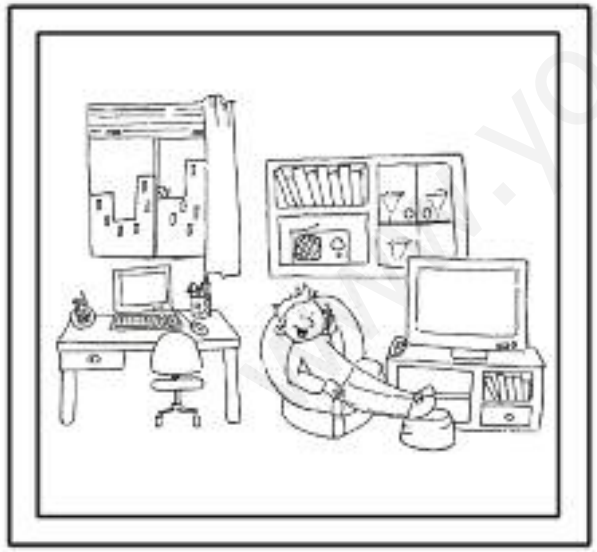

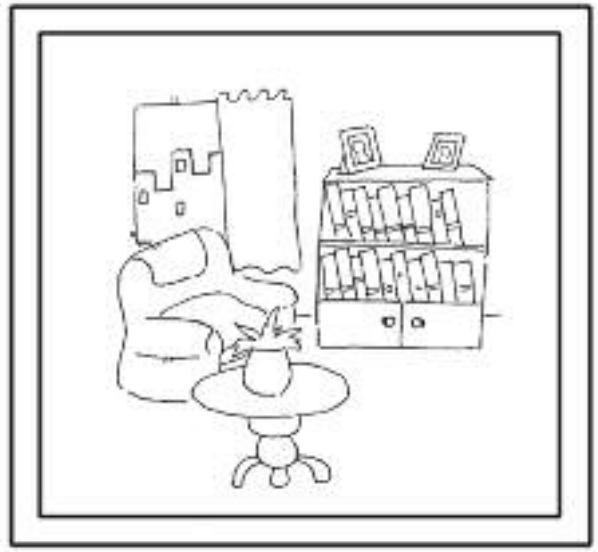

- Observar las ilustraciones y resolver las sumas.

- Repasar y completar las grafías del O.
- Colorear el marco de la escena en la que hay cero medios de comunicación.

www.yoquieroaprobar.es

Material fotocopiable. Ediciones SM

UNIDAD 8

- Tachar los elementos indicados y resolver las restas.

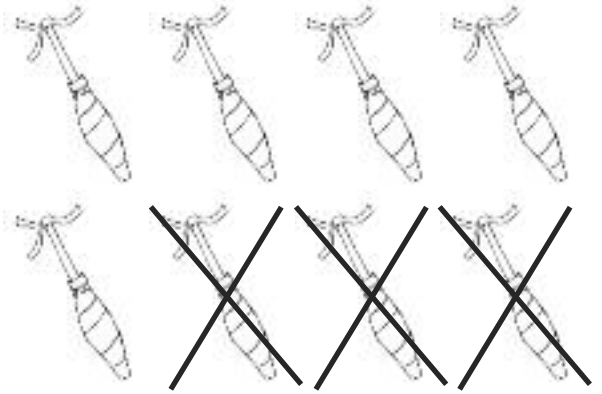

8 − 3 = ____

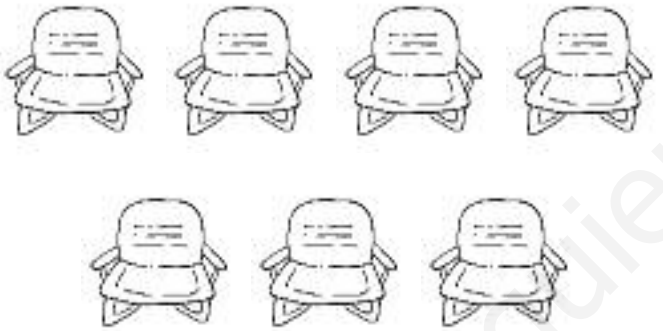

7 − 4 = ____

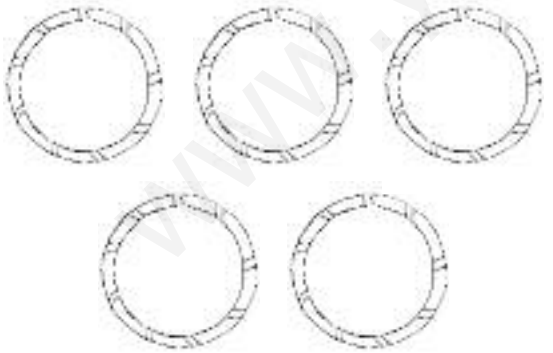

5 − 2 = ____

www.yoquieroaprobar.es

Material fotocopiable. Ediciones SM

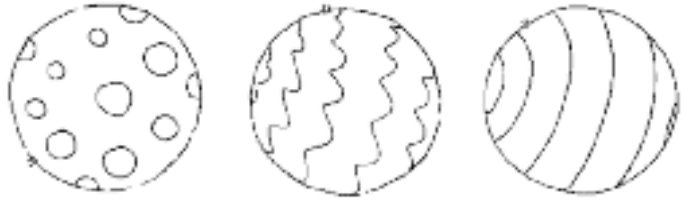

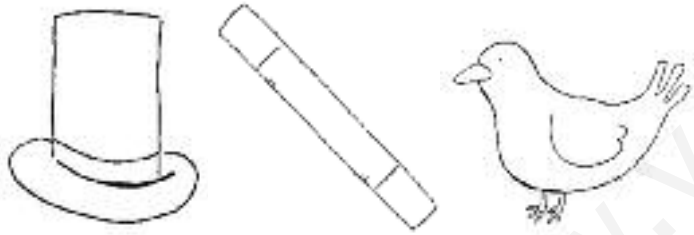

- Completar las series.

www.yoquieroaprobar.es

Material fotocopiable. Ediciones SM

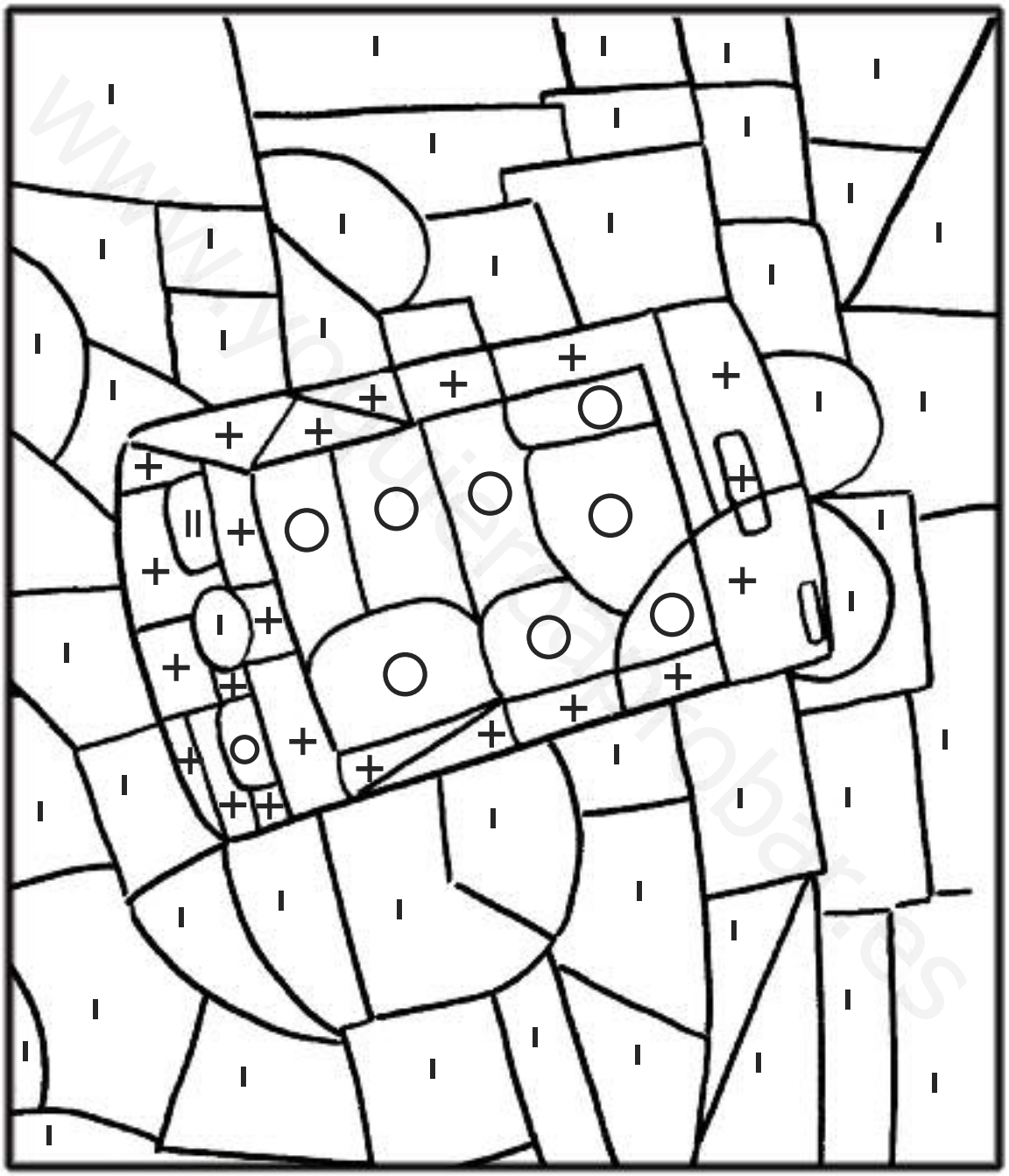

- Colorear según el código para descubrir el dibujo escondido: + morado; – verde, = rojo, O azul.

www.yoquieroaprobar.es

Material fotocopiable. Ediciones SM

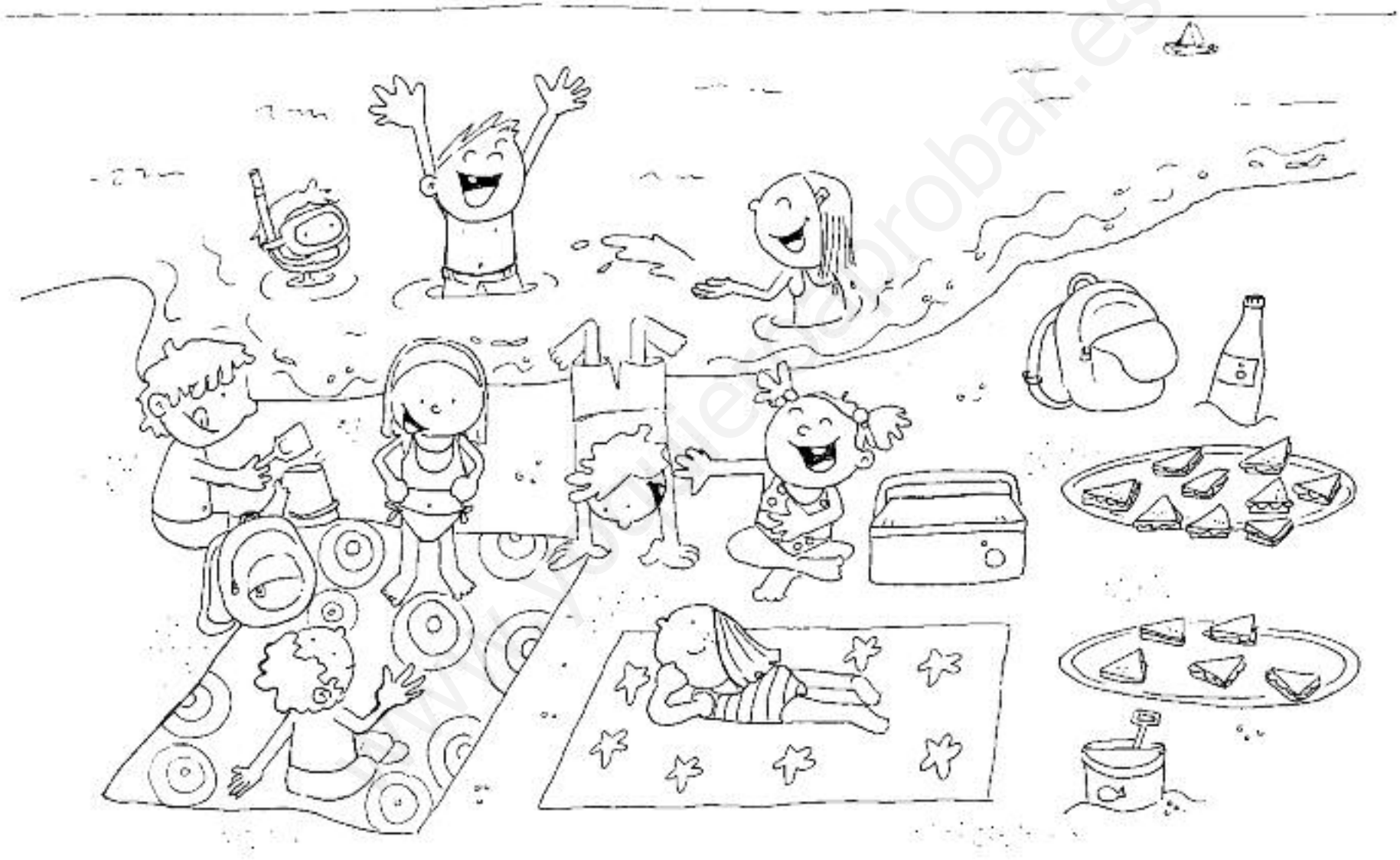

- Rodear la bandeja en la que hay bocadillos suficientes para todos los niños.

www.yoquieroaprobar.es

Material fotocopiable. Ediciones SM

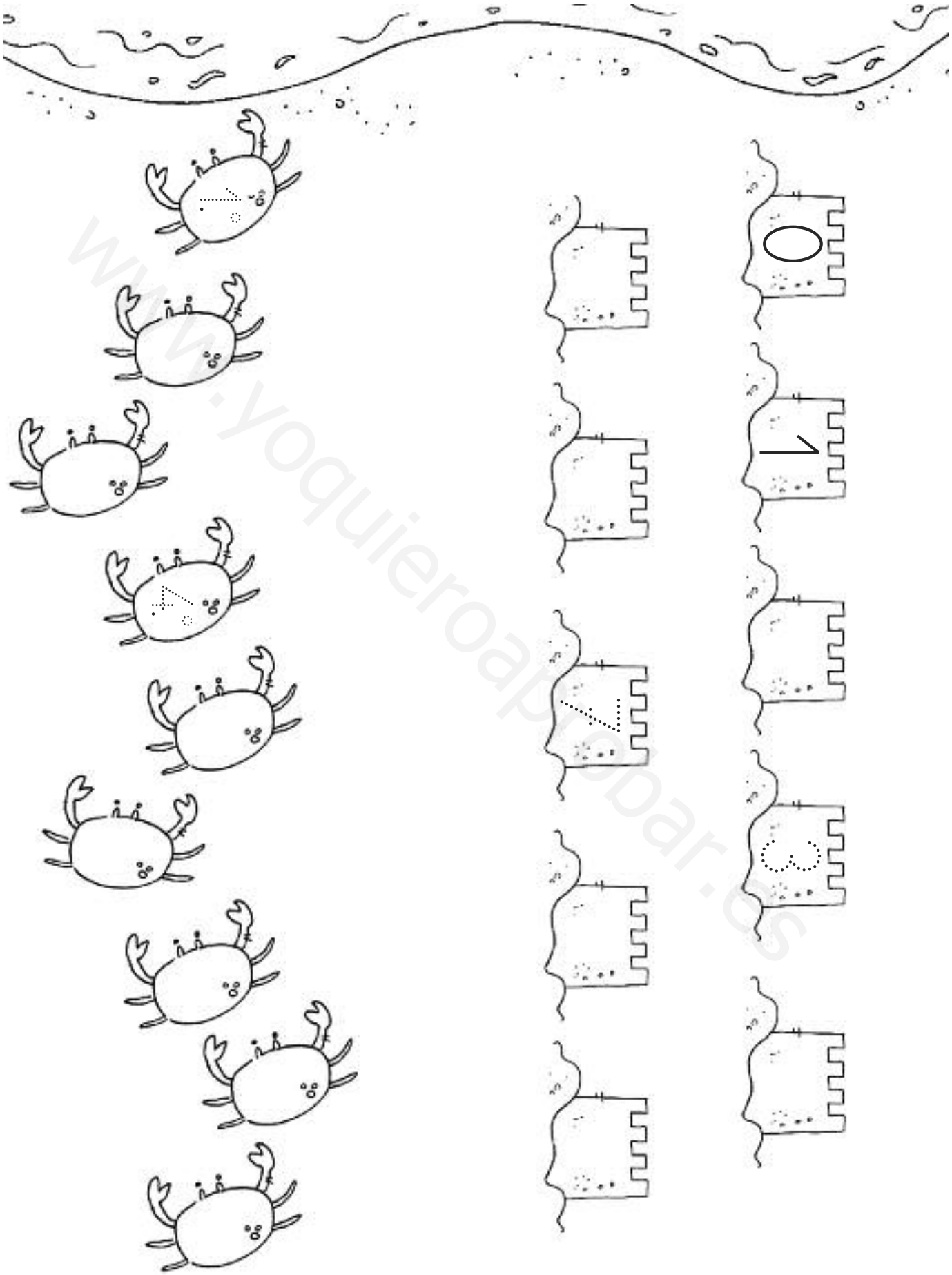

- Continuar la serie numérica de los castillos de arena.
- Completar la serie de ordinales según la posición que ocupa cada cangrejo.

www.yoquieroaprobar.es

Material fotocopiable. Ediciones SM

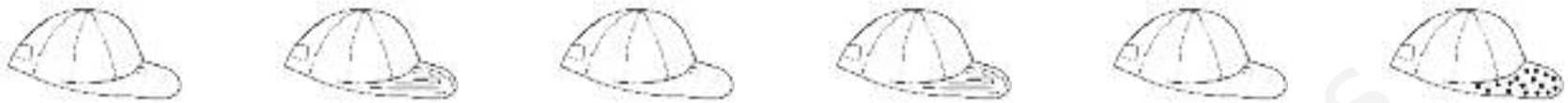

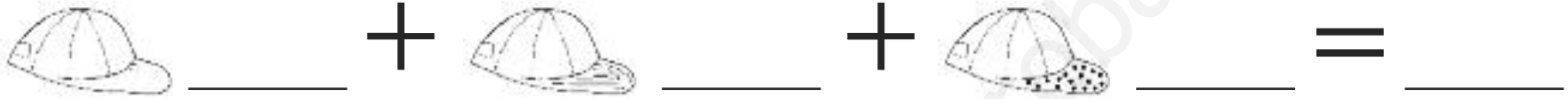

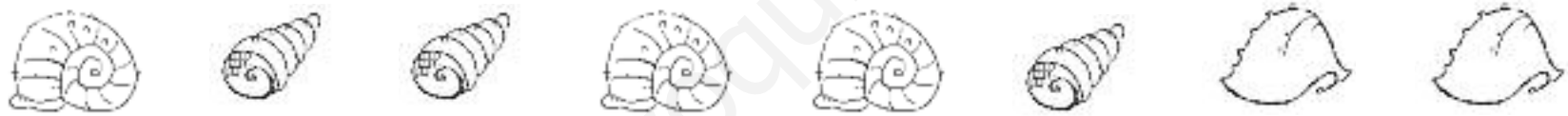

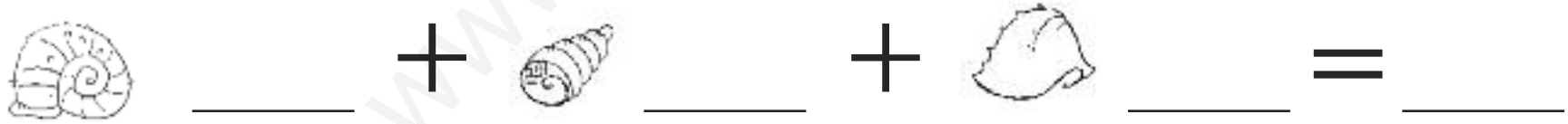

- Completar y resolver las sumas.

www.yoquieroaprobar.es

Material fotocopiable. Ediciones SM

- Tachar los niños que no están protegidos del sol y resolver las restas.

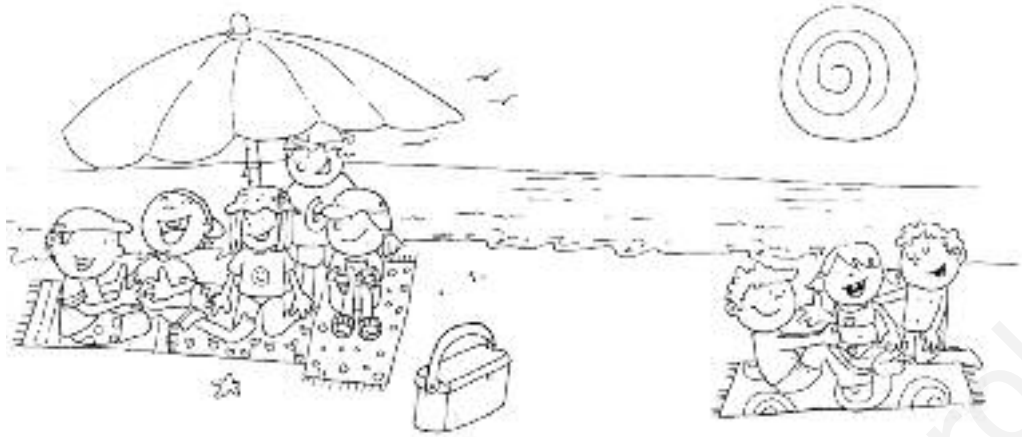

8 − 3 = ___

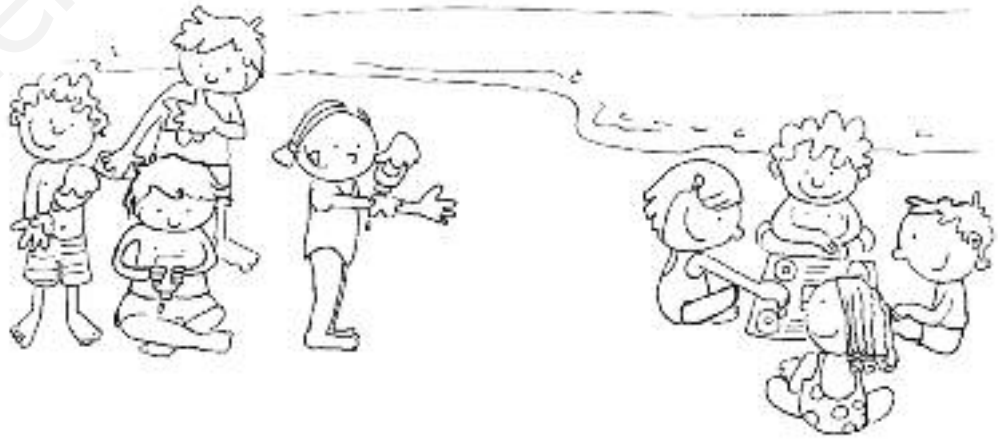

8 − 4 = ___

www.yoquieroaprobar.es

Material fotocopiable. Ediciones SM

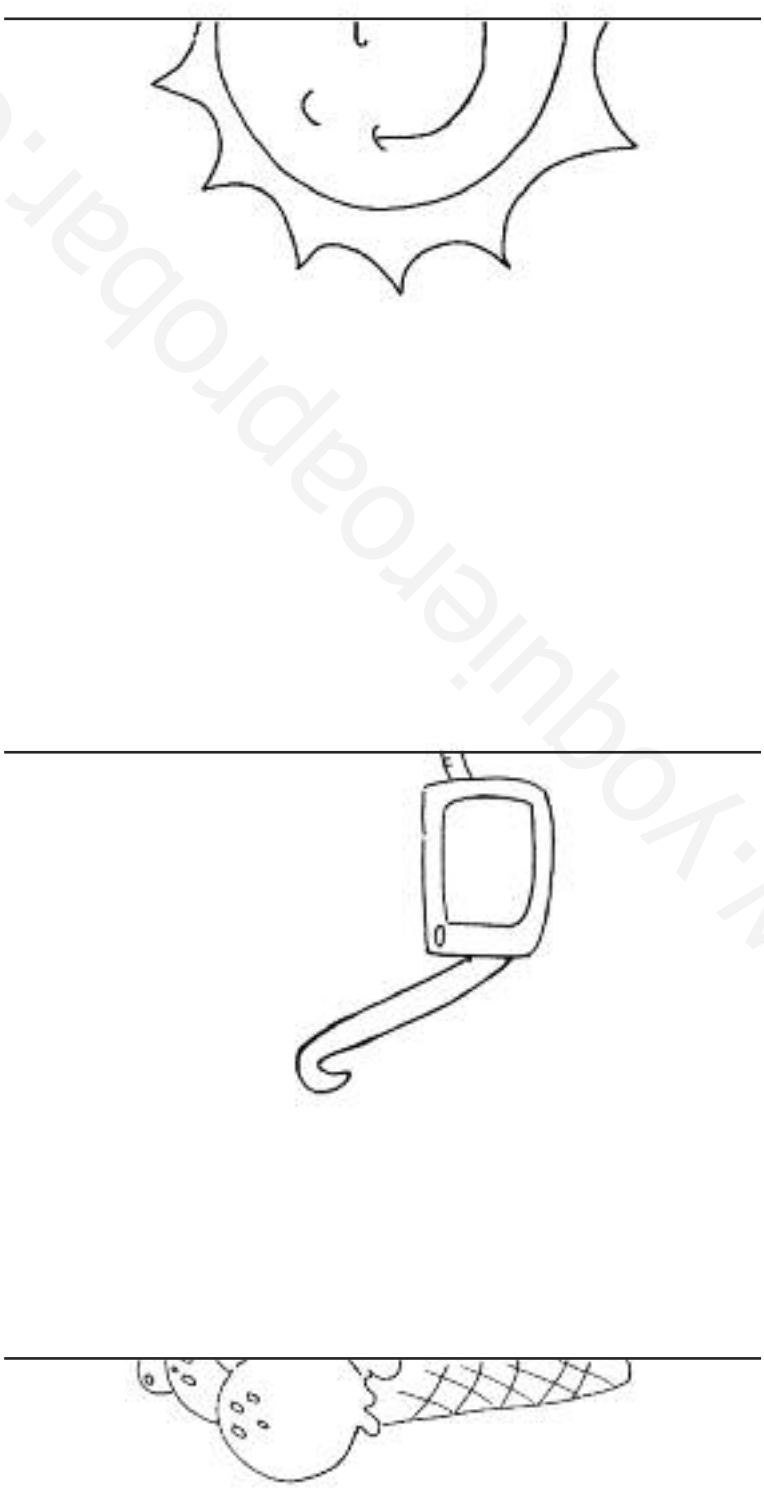

- Copiar las figuras para que sean simétricas. Colorearlas.

www.yoquieroaprobar.es

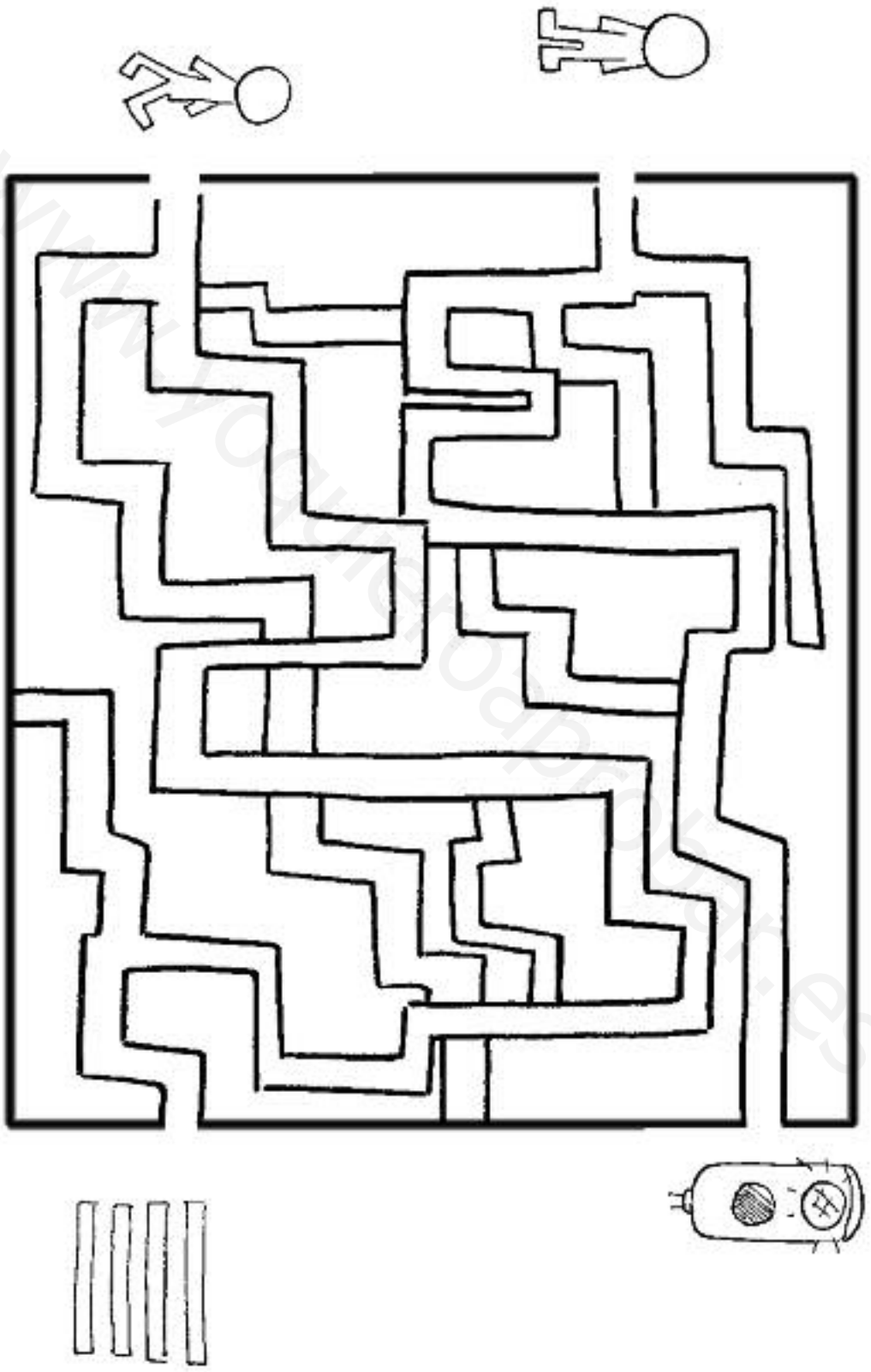

- Unir los peatones con la señal de tráfico que corresponde a la acción de cada uno.

www.yoquieroaprobar.es

Material fotocopiable. Ediciones SM

- Tachar los elementos que corresponden y resolver las restas.

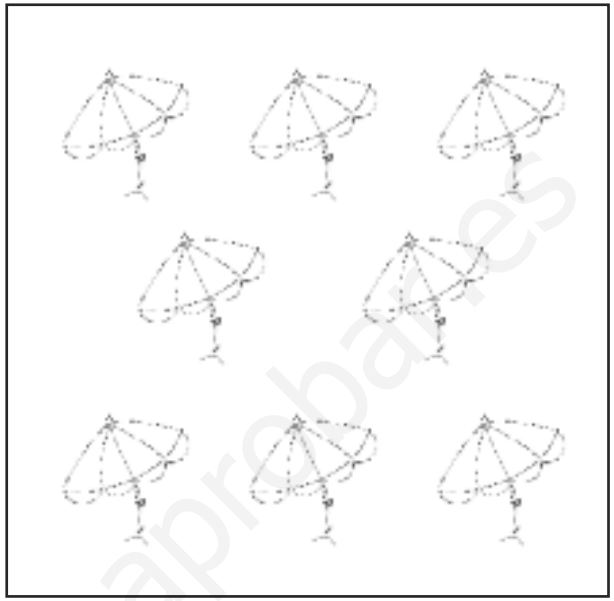

8
−
4
_____

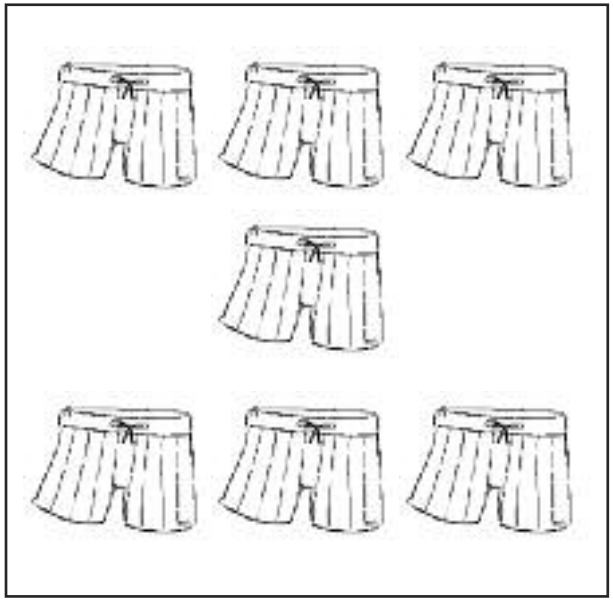

7
−
5
_____

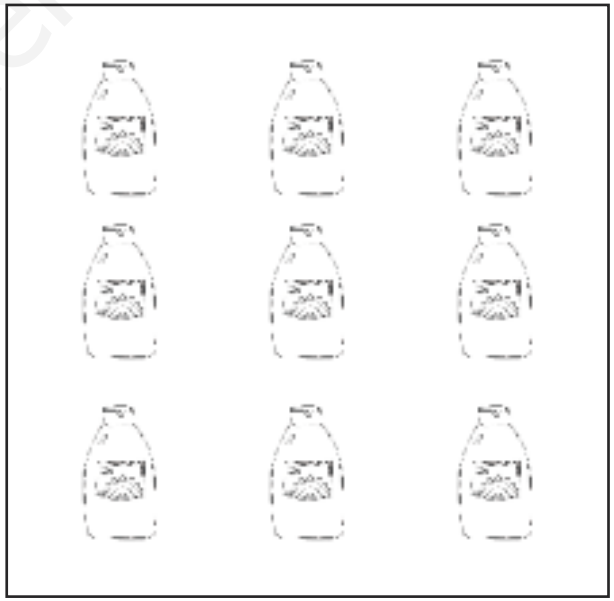

9
−
3
_____

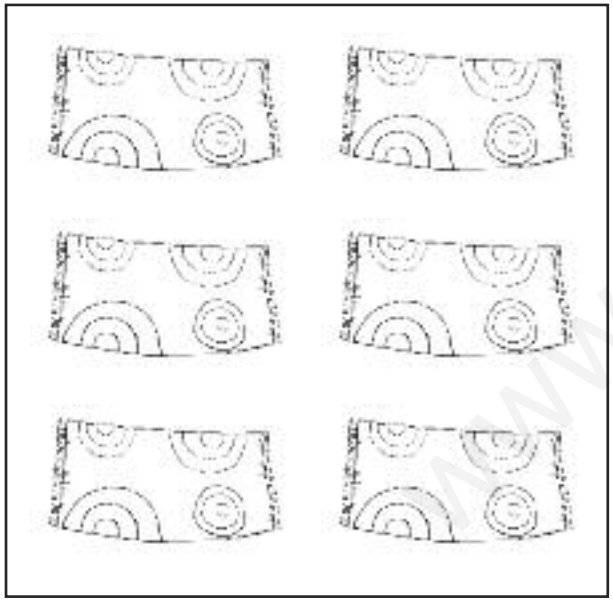

6
−
2
_____

www.yoquieroaprobar.es

Material fotocopiable. Ediciones SM

UNIDAD 9

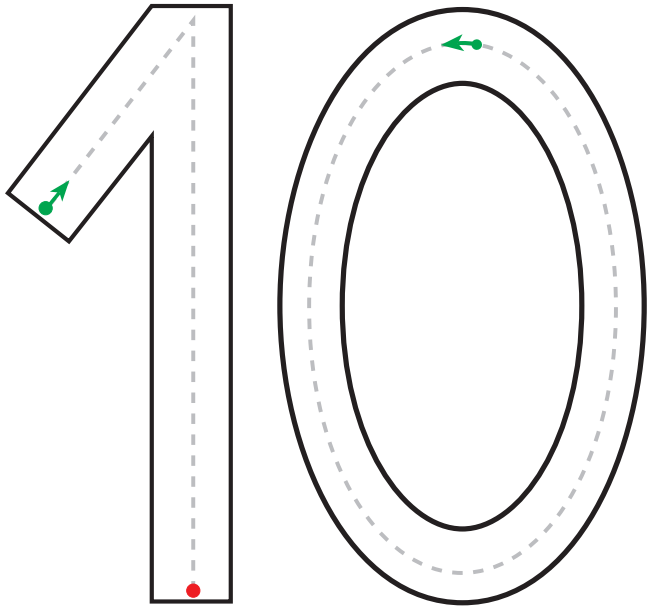

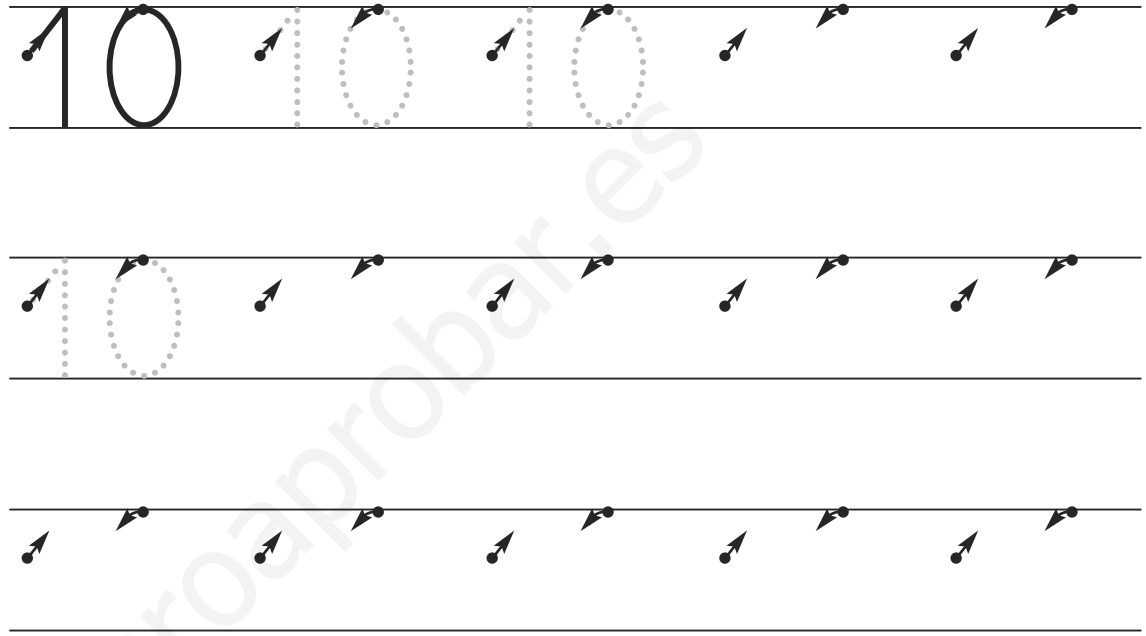

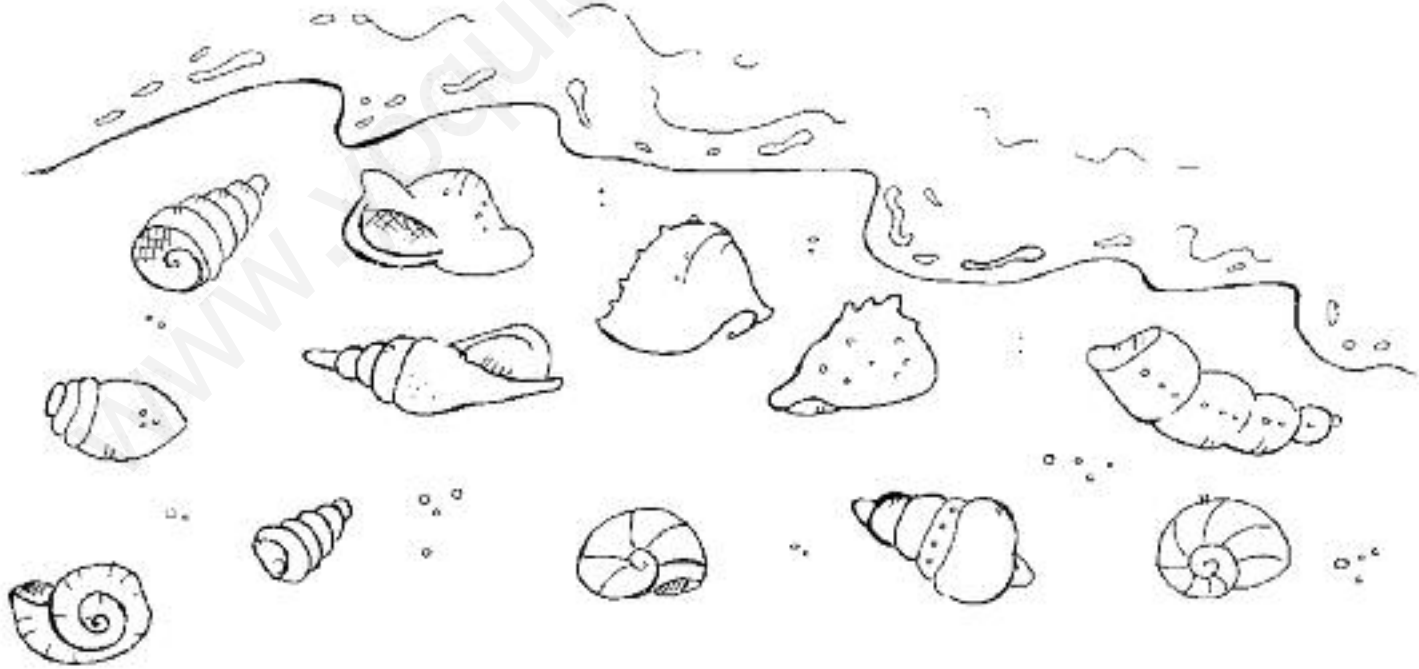

- Repasar y completar las grafías del 10.
- Colorear diez caracolas.

www.yoquieroaprobar.es

Material fotocopiable. Ediciones SM